LAS MÁQUINAS

1. Elige la opción correcta en cada caso, indicando si se trata de una máquina simple o una compuesta:

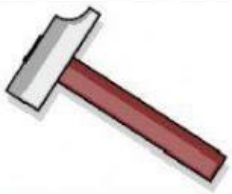	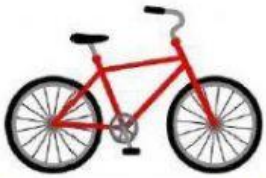	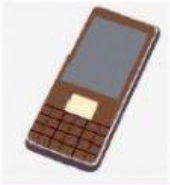
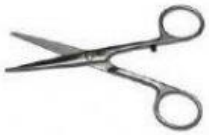	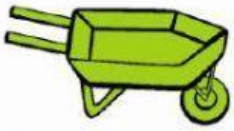	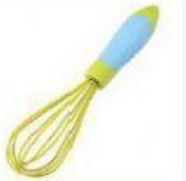
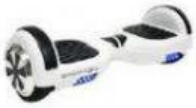	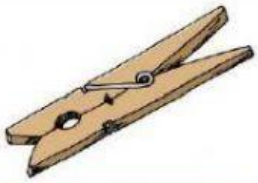	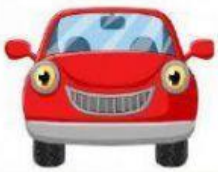

2.

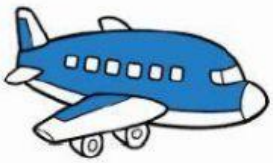

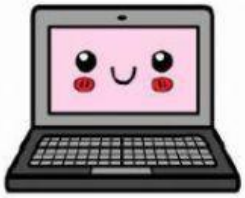

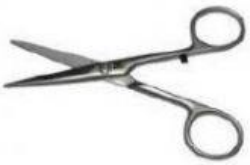

Une las siguientes máquinas con el tipo de energía que necesitan para que funcione:

ELÉCTRICA	MANUAL	TÉRMICA

LIVEWORKSHEETS