PRISMAS

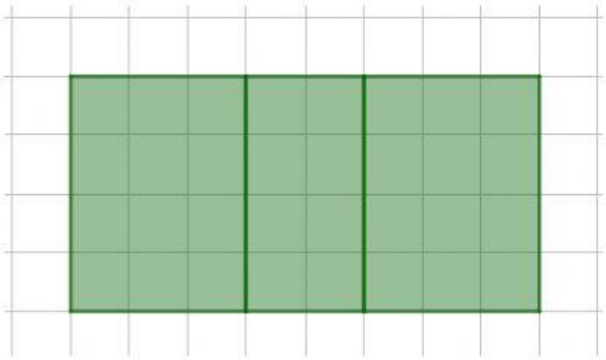

Este es el desarrollo de las caras laterales de un prisma.

¿Cuál de las siguientes figuras podría ser su base?

A) B) C) D)

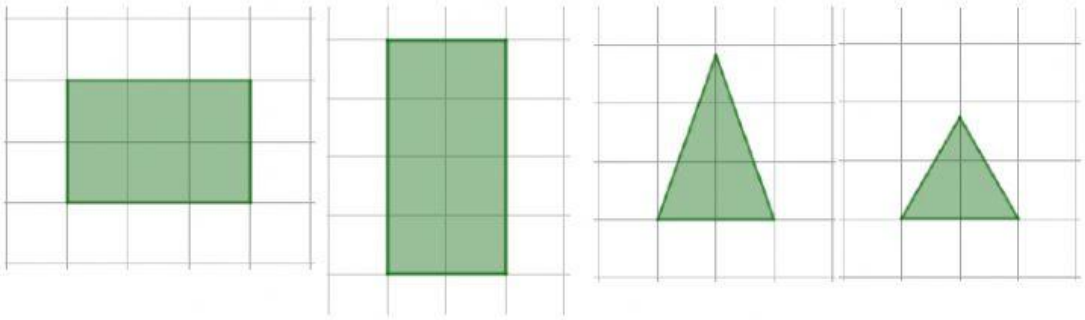

A)
B)
C)
D)

LIVEWORKSHEETS