Puntos Cardinales

1.

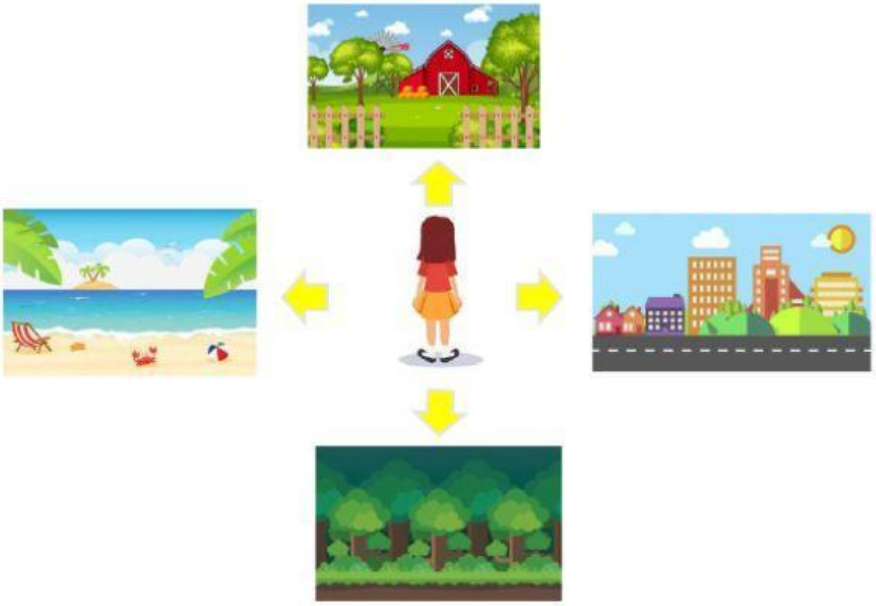

Escribe los puntos cardinales en el orden correspondiente.

2. Completa la información:

*** La playa esta al** _____

*** El bosque se encuentra en el** _____

*** Si quiero ir a la granja debo ir por el** _____

*** Para ir a la ciudad debo ir al** _____

LIVEWORKSHEETS

3. Coloca los objetos en el punto cardinal que te indica en el cuadro amarillo.

a. El 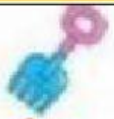 al sur

b. El 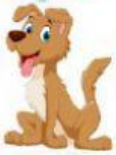 al oeste

c. La 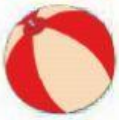 al norte

d. Las 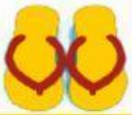 al este

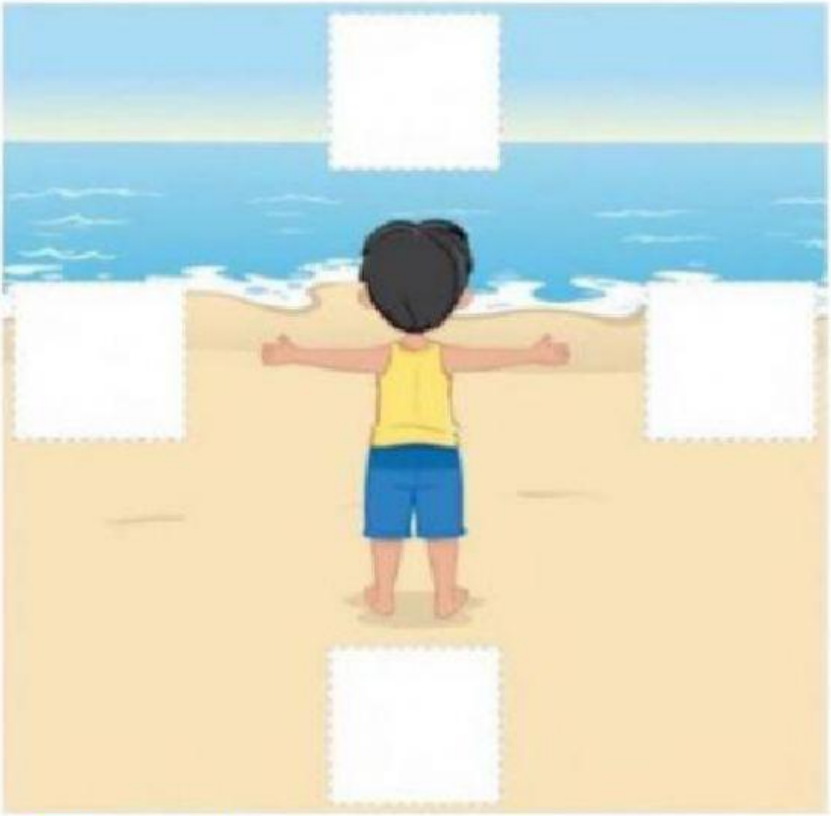

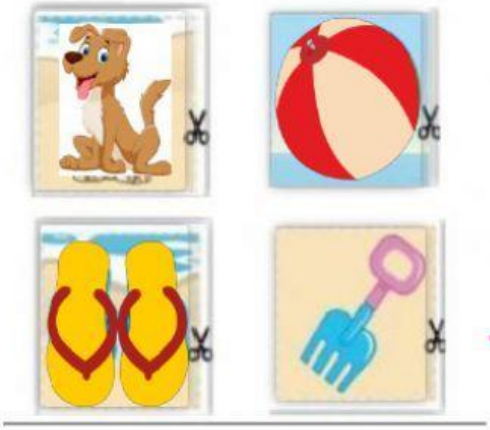

LIVEWORKSHEETS

4.

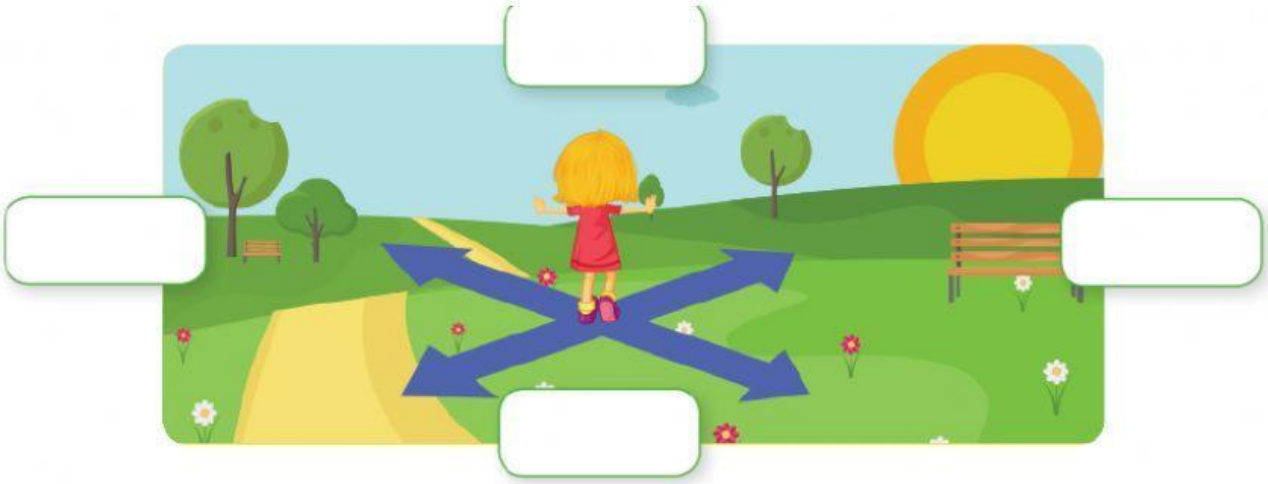

Ubique cada punto cardinal de acuerdo con el lugar por donde sale el sol.

LIVEWORKSHEETS