


**EXÁMEN DE PRE-
MATEMÁTICAS.**

**ESPERO QUE
TENGAS
MUCHA SUERTE**



Docente: Karen Rivas Chico

EXÁMEN DE PRE-MATEMÁTICAS

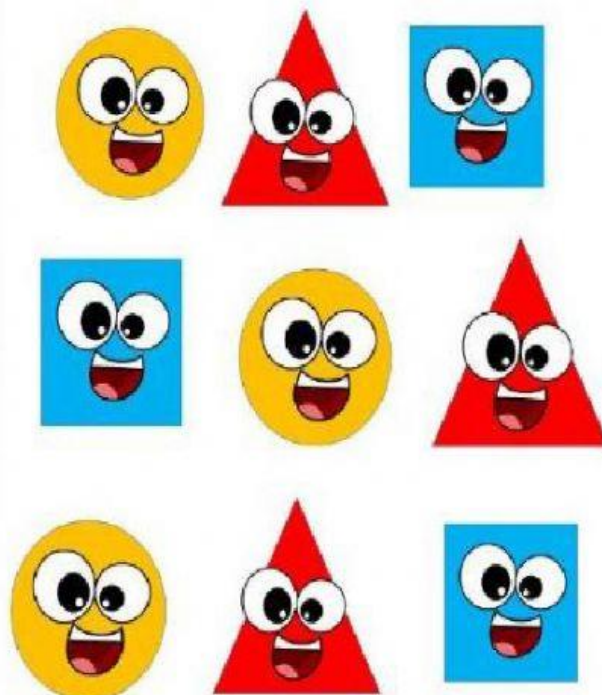
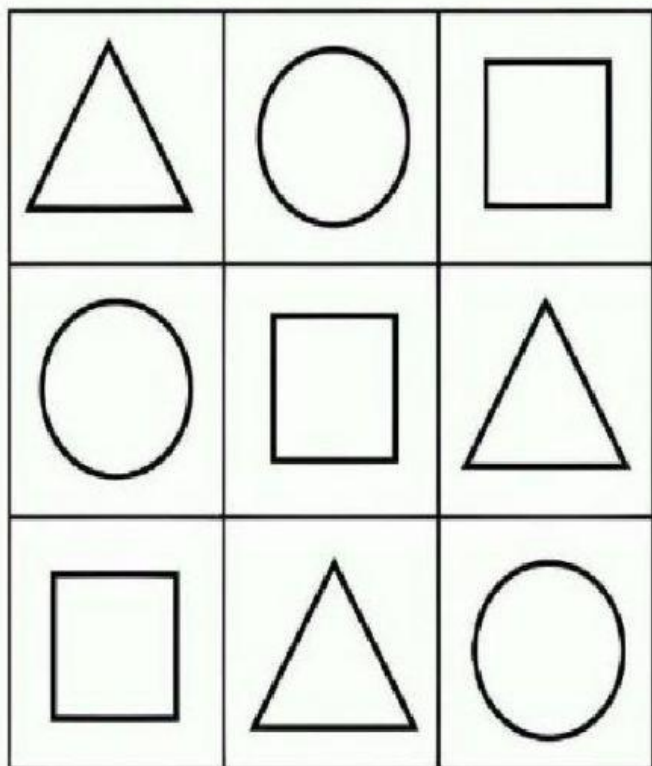
1. Marca el número con la respuesta correcta.



2. Cuenta y une cada número con la cantidad que correspondan.



3. Coloca la figura geométrica donde corresponde.



4. Identifica coloca una **X** sobre la casa mediana



5. Identifica y selecciona el niño que se encuentra debajo de la mesa

