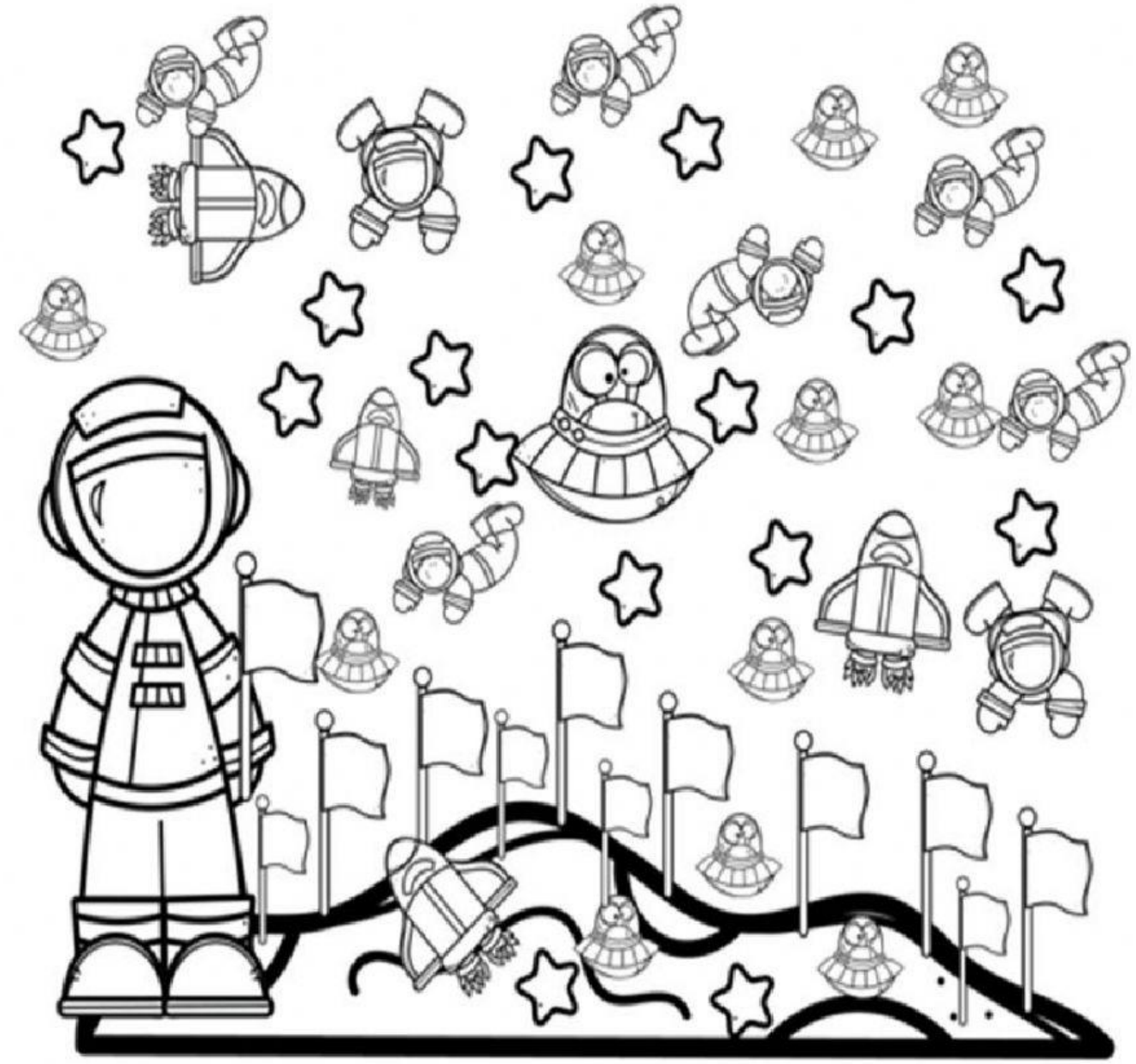

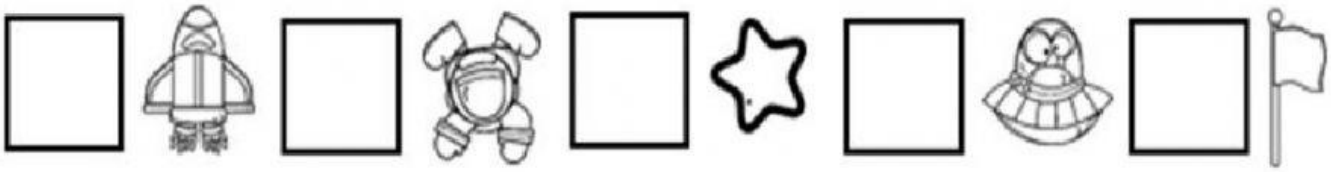

Cuenta la cantidad de objetos, y escribe el numero correspondiente.

LIVEWORKSHEETS