ESCUELA ISLA DE PASCUA
PENCO

Simetría y Reflexión.

Instrucciones: Observa el dibujo y traza la línea de simetría correctamente; uniendo los puntos.

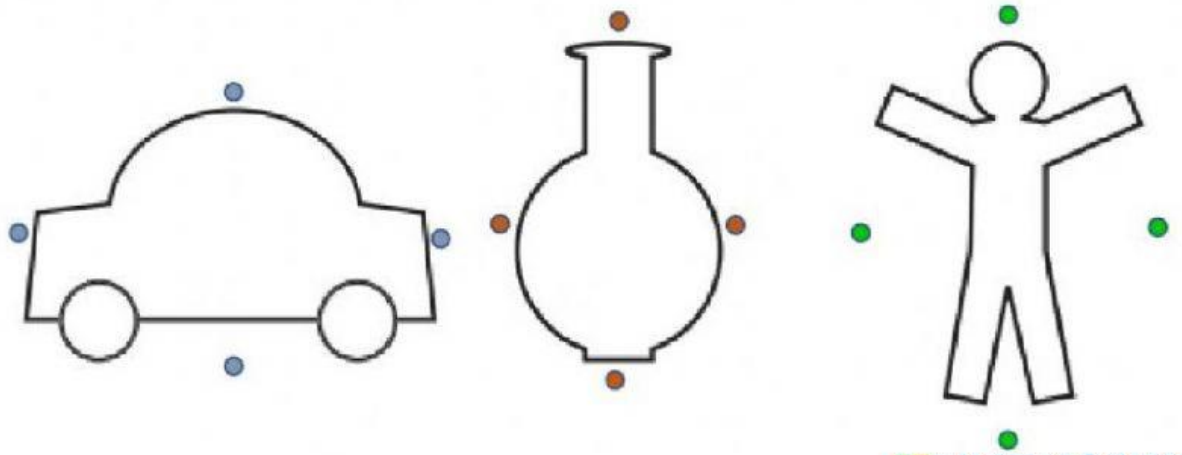

LIVEWORKSHEETS

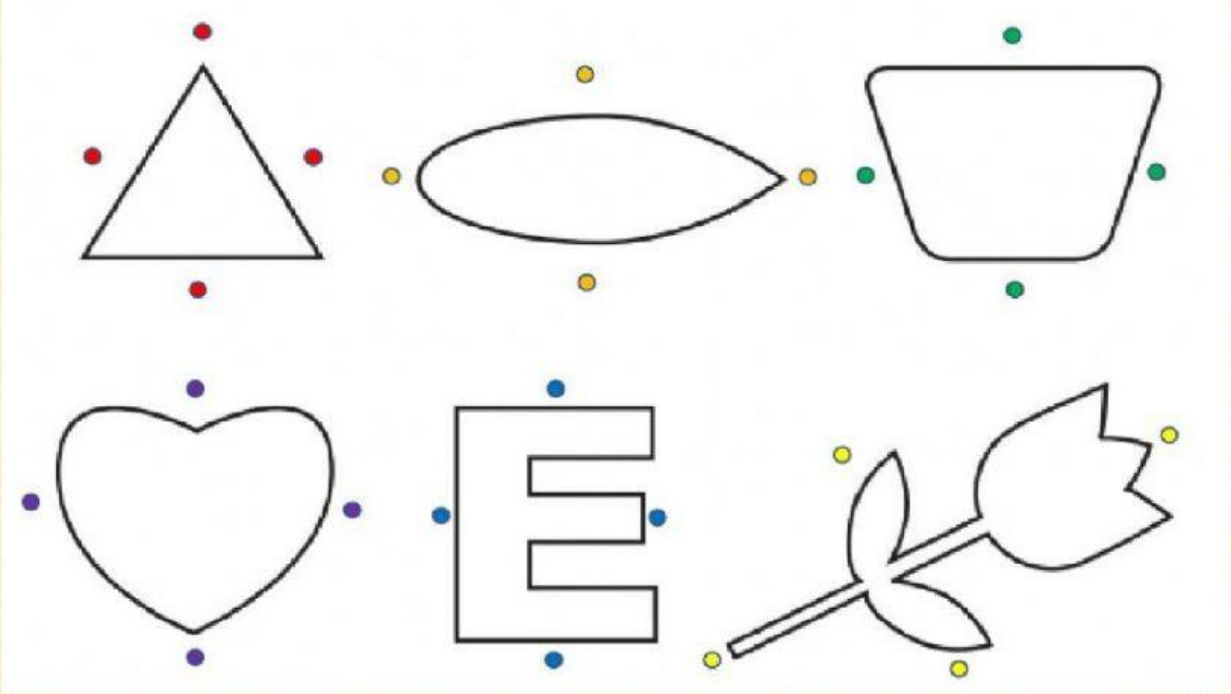

LIVEWORKSHEETS

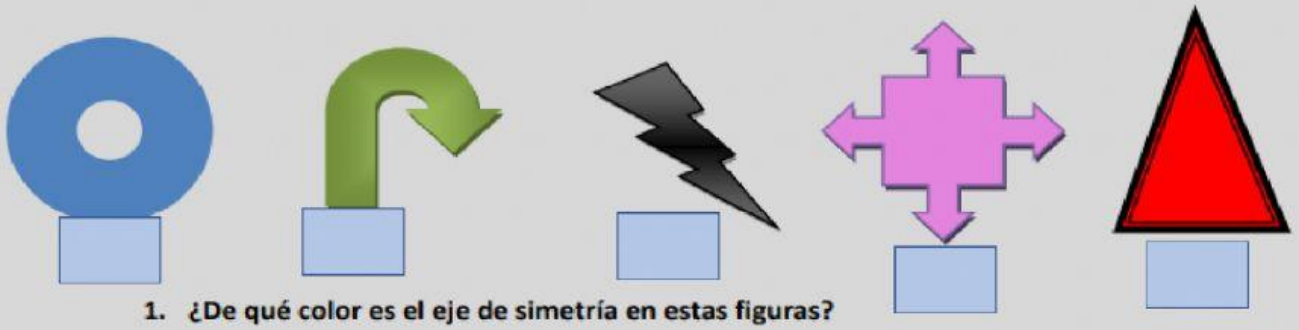

Observa las figuras. ¿Cuáles de ellas cumplen alguna simetría? Señálalas.

1.

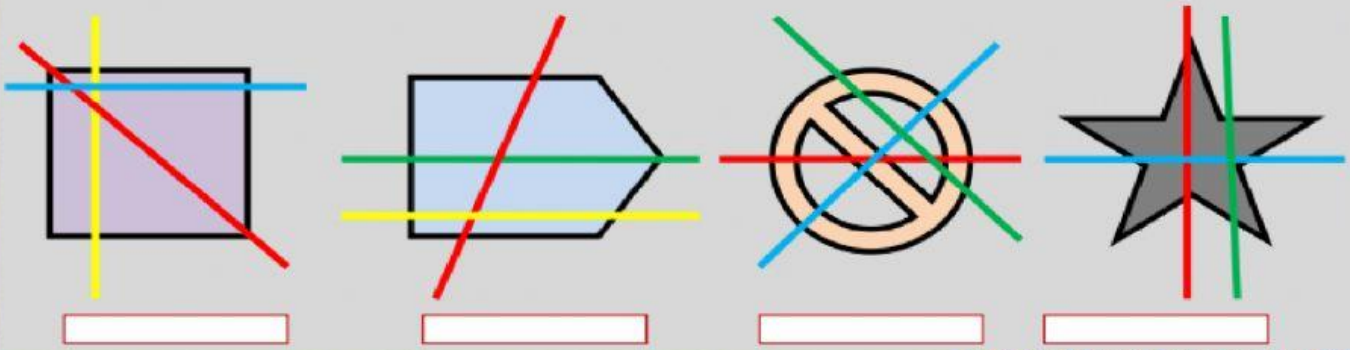

¿De qué color es el eje de simetría en estas figuras?

LIVEWORKSHEETS