NOMBRE: FECHA: HOY HACE:

1.

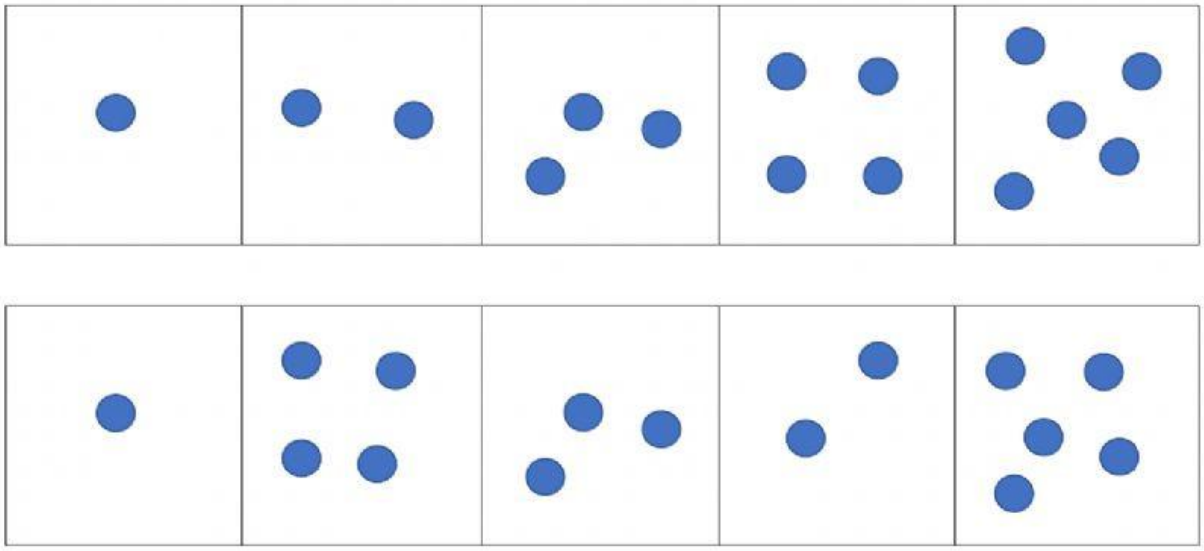

UNE CON FLECHAS LOS CUADRADOS QUE TIENEN EL MISMO NÚMERO DE PUNTOS.

LIVEWORKSHEETS

2.

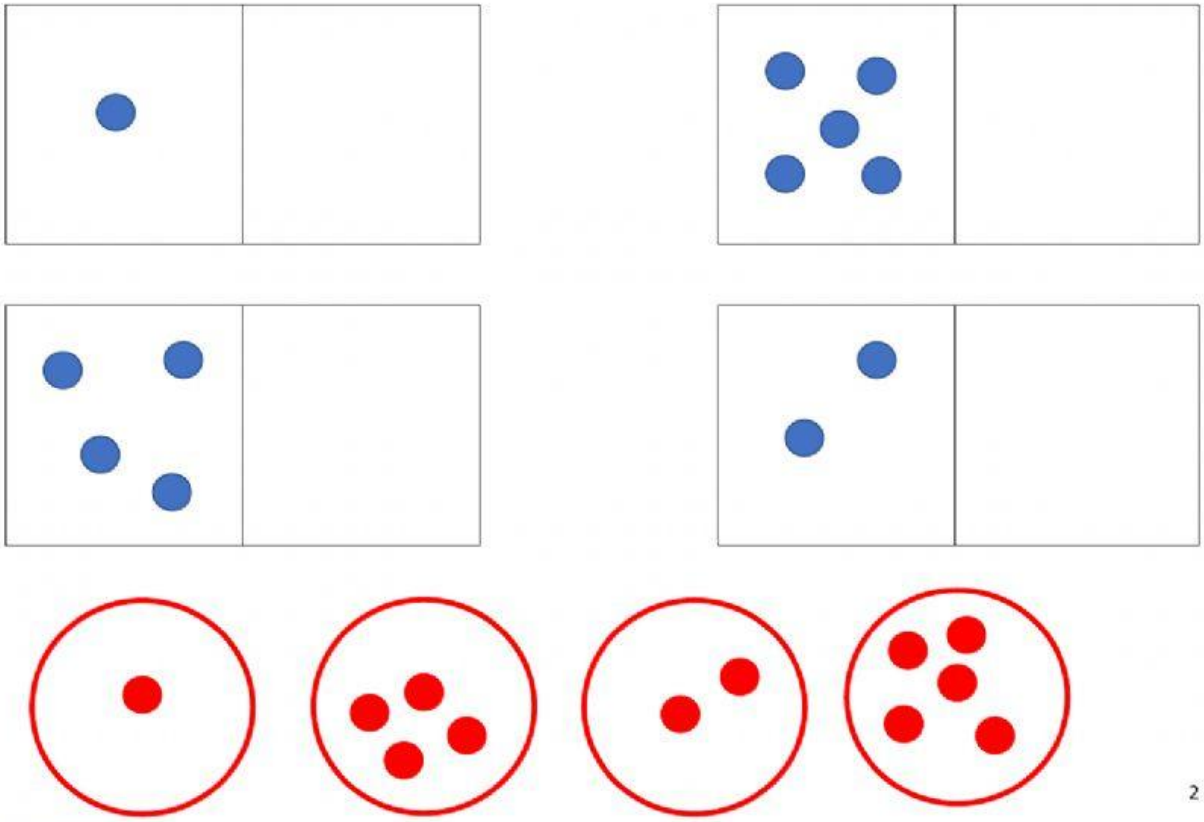

ARRASTRA ALOS CUADROS EN BLANCO LOS QUE TENGAN EL MISMO NÚMERO DE PUNTOS.

LIVEWORKSHEETS

3.

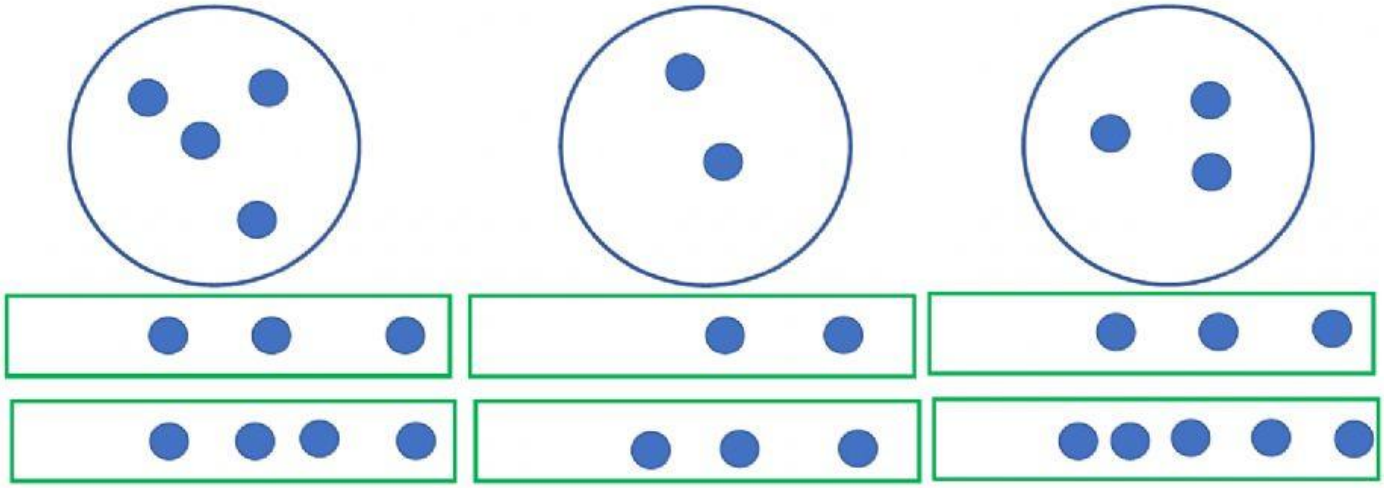

FÍJATE EN LOS CÍRCULOS ¿CUÁNTOS PUNTOS TIENE CADA UNO? SELECCIONA EL RECTÁNGULO QUE TENGA IGUAL ELEMENTOS.

LIVEWORKSHEETS