# SITUACIONES DE ADICIÓN Y SUSTRACCIÓN

1.

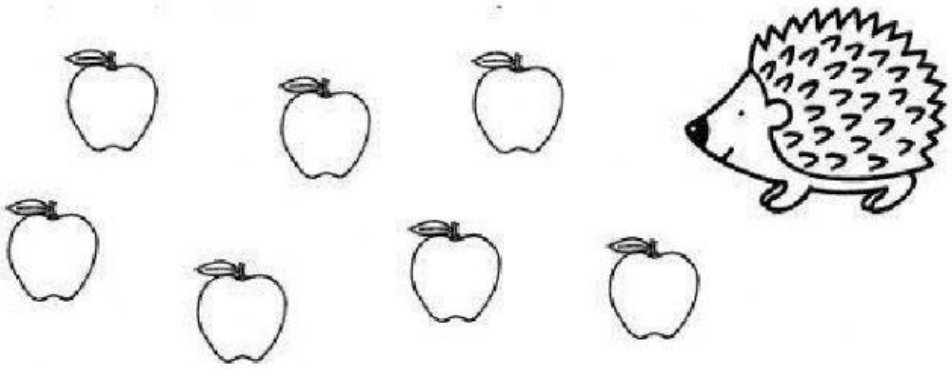

☐ – ☐ = ☐

2.

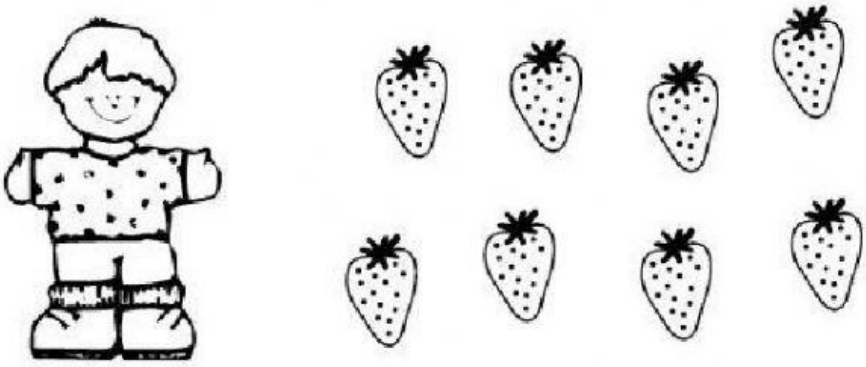

☐ – ☐ = ☐

LIVEWORKSHEETS

3.

El oso goloso se comió
5 galletas en la mañana

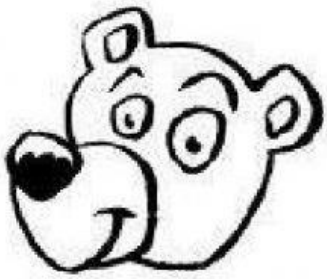

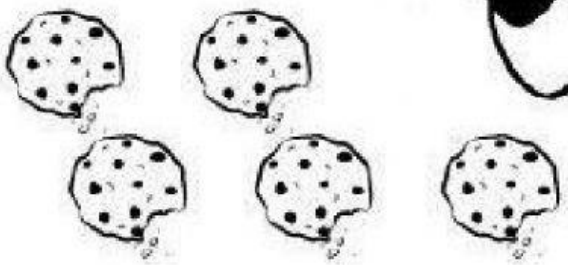

Por la tarde

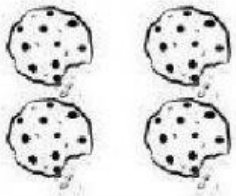

¿Cuántas galletas se comió en total?

☐ + ☐ = ☐

4.

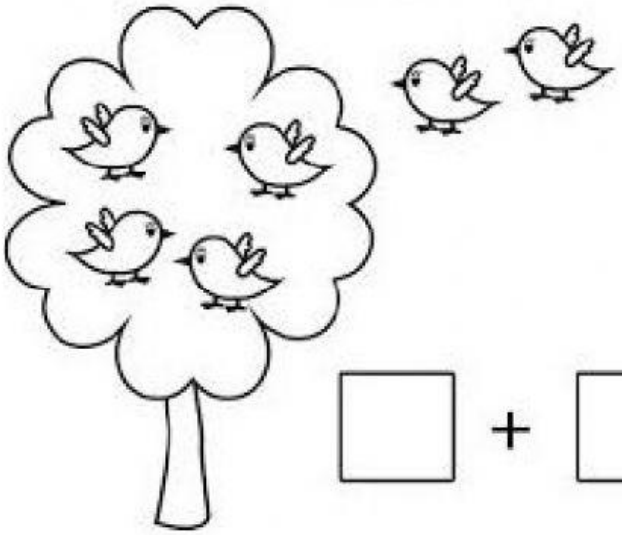

☐ + ☐ = ☐

LIVEWORKSHEETS