Colegio Amancay La Florida
Prof. Carol Angulo Briones
Primero Básico 2021

GUÍA NÚMERO 6

EDUCACIÓN MATEMÁTICAS

Primero Básico

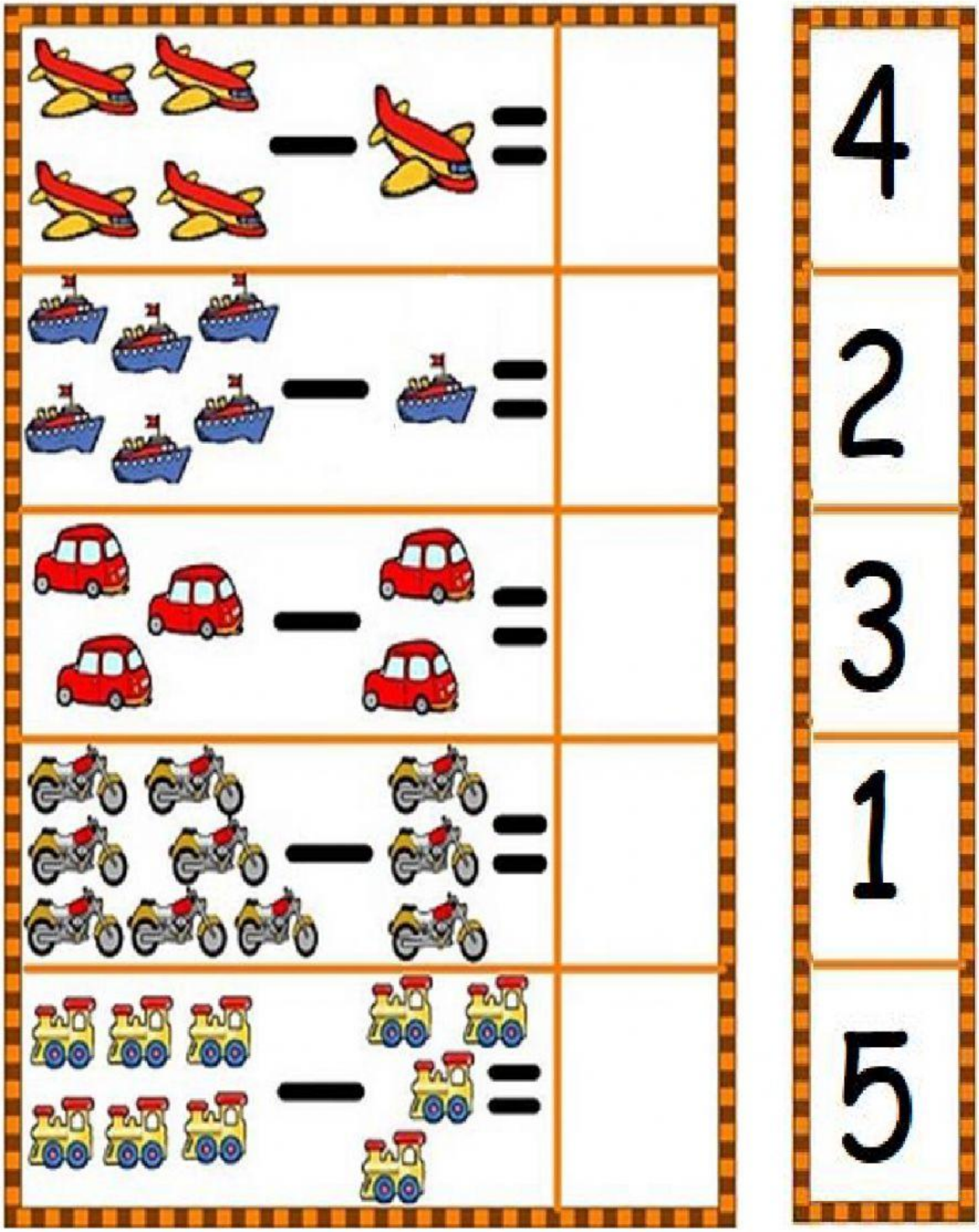

Resuelve las restas y busca el resultado. Arrástralo al lugar correcto.

LIVEWORKSHEETS