Cuerpos geométricos y volumen

1.

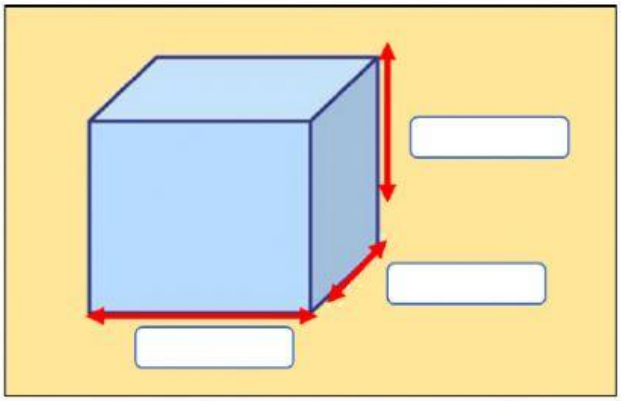

Completa la siguiente imagen

2. **Responde la siguiente pregunta**

_____: Cuerpo geométrico formado por caras planas.

_____: Cuerpo geométrico formado por al menos una cara curva y redonda.

3.

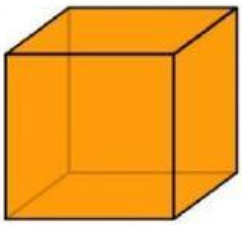

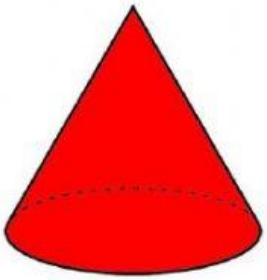

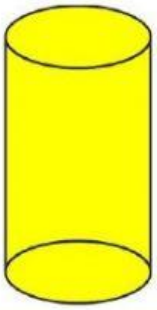

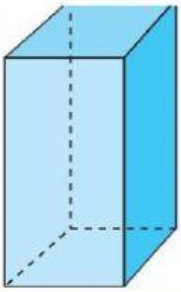

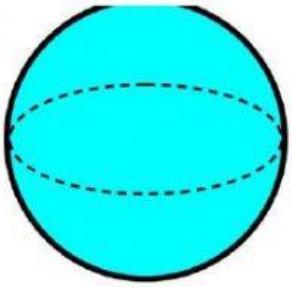

Escribe el nombre de los siguientes cuerpos geométricos.

LIVEWORKSHEETS

4.

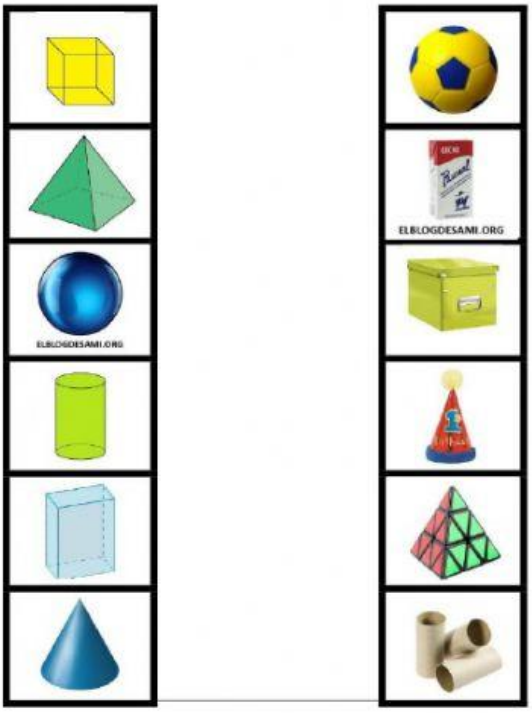

Relaciona cada cuerpo geométrico con el objeto que corresponde.

5.

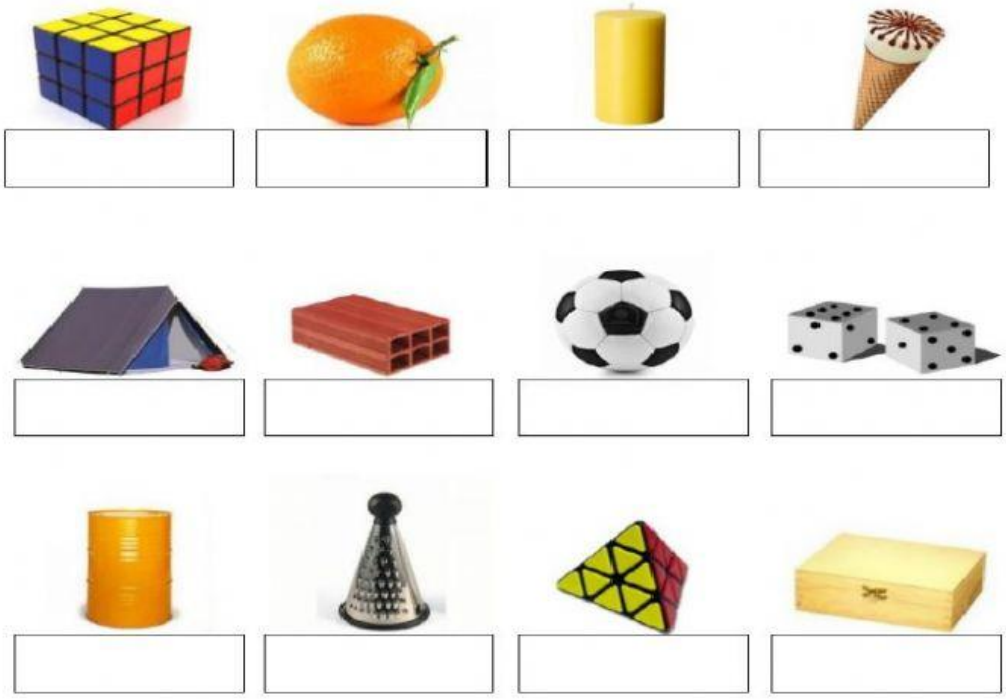

Observa los objetos. Luego escribe si tiene forma de **poliedro** o **cuerpo redondo**.

LIVEWORKSHEETS

6.

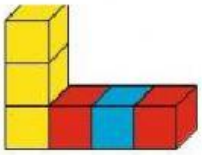

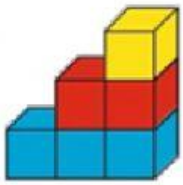

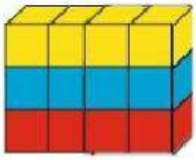

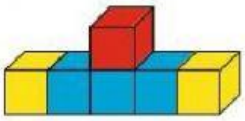

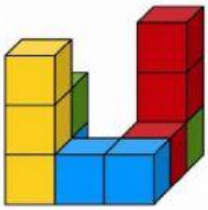

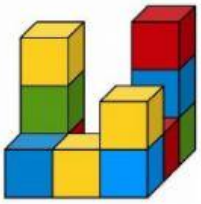

Calcula el volumen de cada cuerpo.

7. Responde.

a)

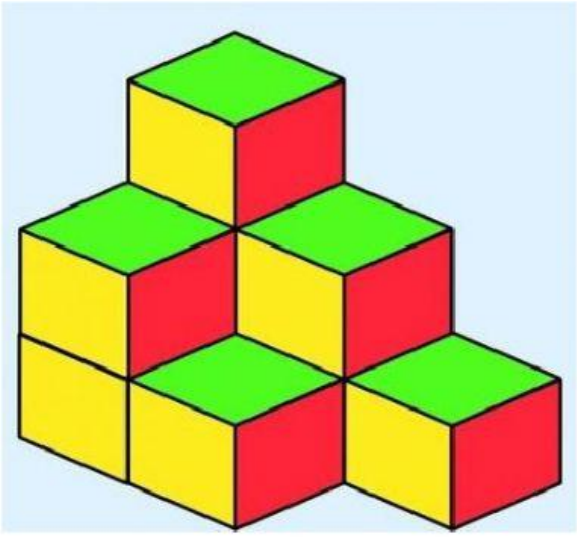

¿Cuántos cubos hacen falta para completar el paralelepípedo?

12

15

18

LIVEWORKSHEETS