ATIVIDADE DE MATEMÁTICA prof. sandra

NOME:

CONTE AS FIGURAS E MARQUE O NÚMERO QUE REPRESENTA A QUANTIDADE DE CORRETA.

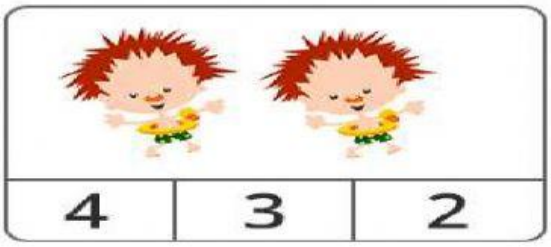

4	3	2

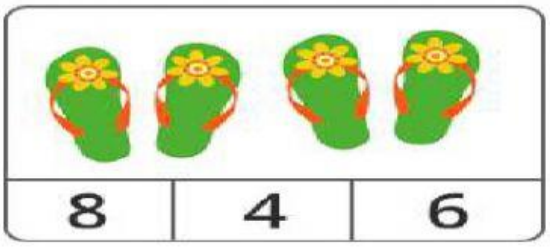

8	4	6

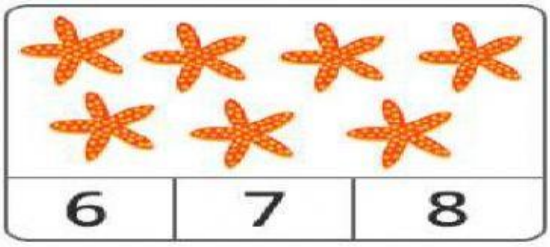

6	7	8

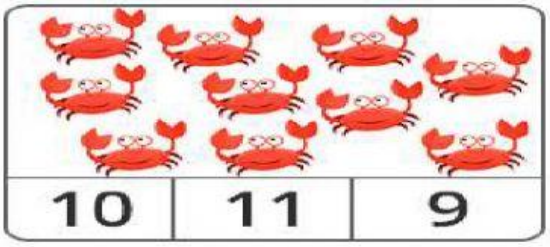

10	11	9

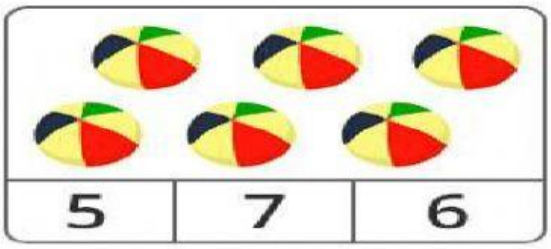

5	7	6

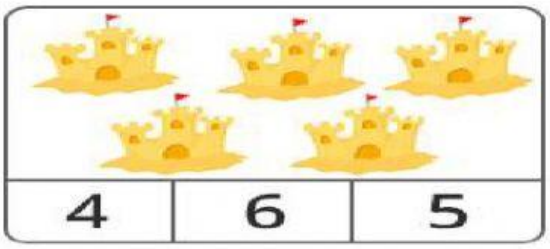

4	6	5

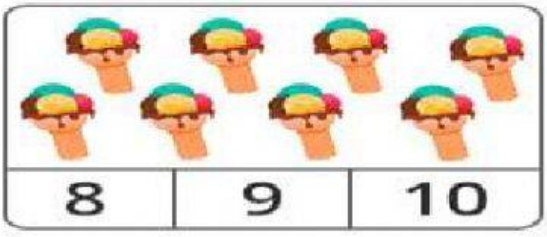

8	9	10

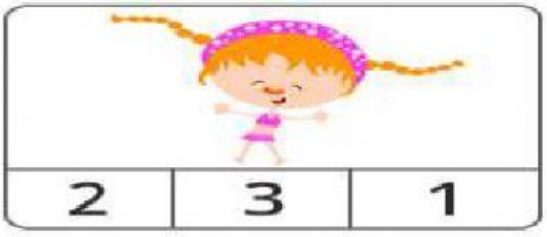

2	3	1

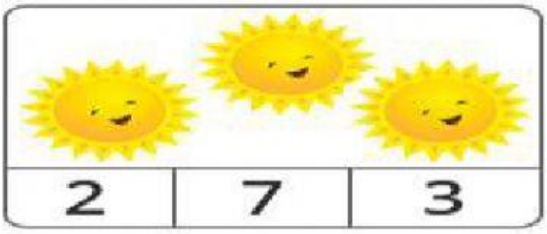

2	7	3

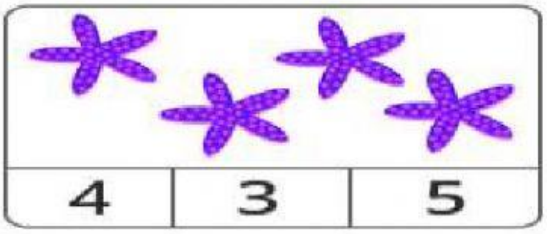

4	3	5

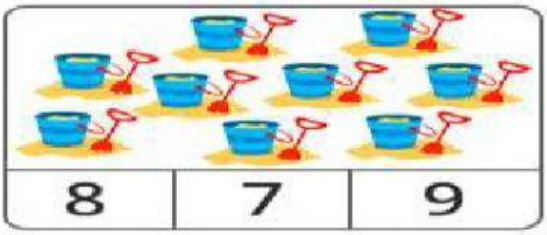

8	7	9

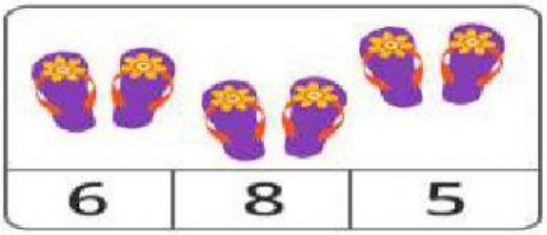

6	8	5

LIVEWORKSHEETS