Área de matemáticas

NIVEL INICIAL

CONTENIDO: *Los números del 1 al 5*

1.

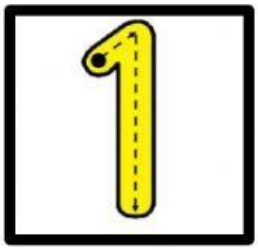

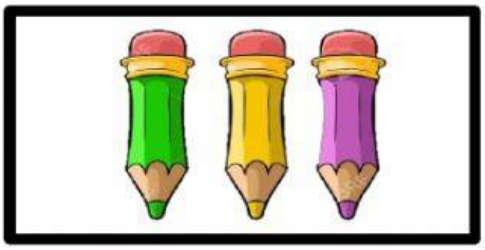

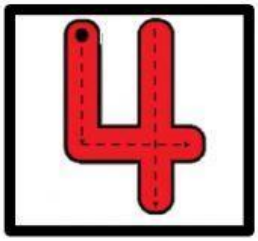

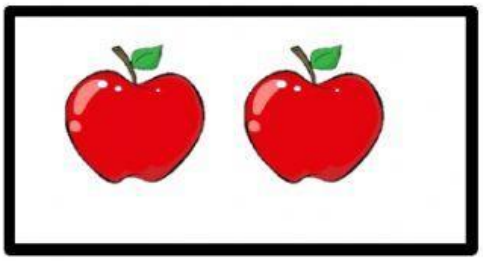

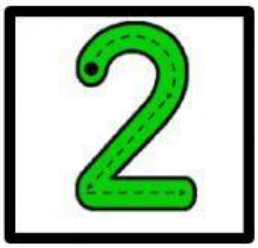

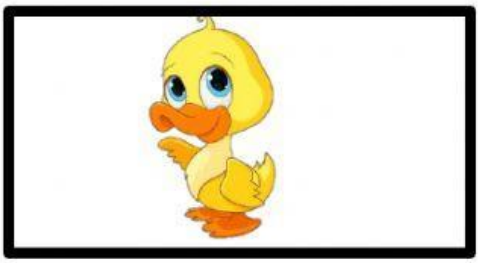

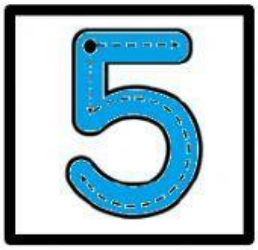

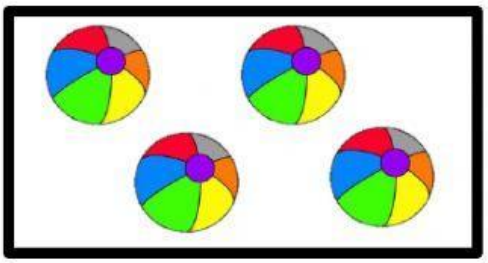

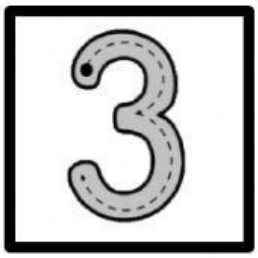

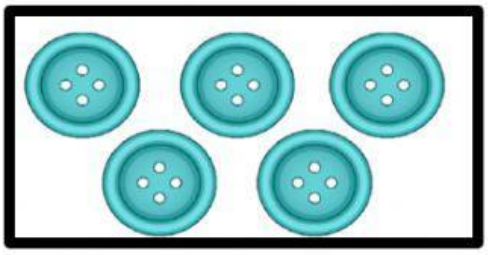

Une con línea el numero con la cantidad de objetos que corresponde

LIVEWORKSHEETS

2.

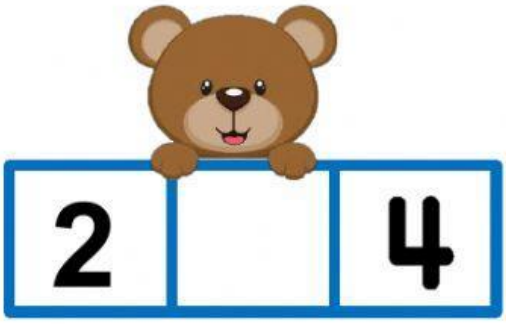

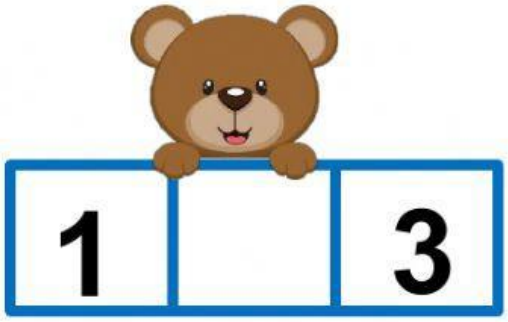

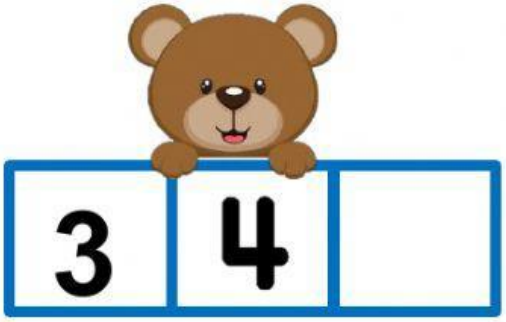

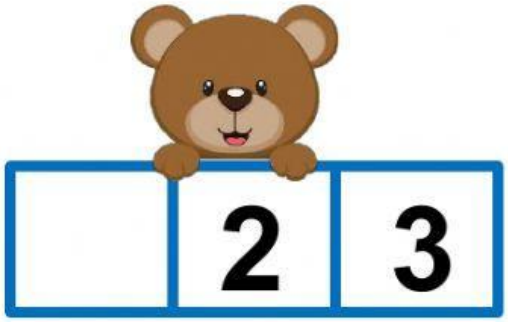

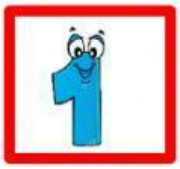

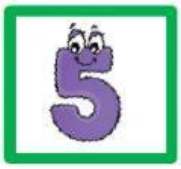

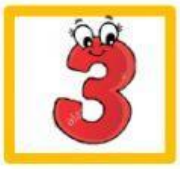

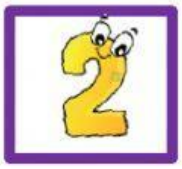

Arrastra el número que falta en cada serie

3.

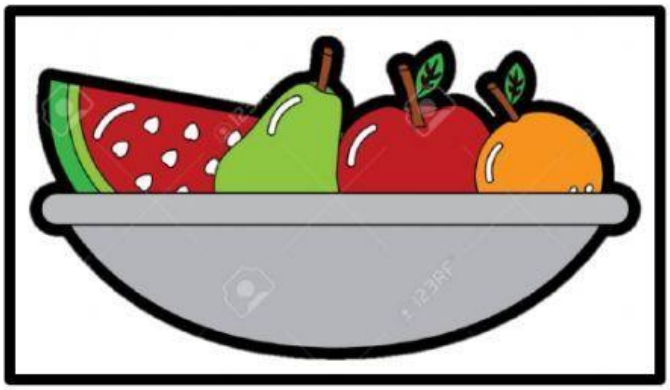

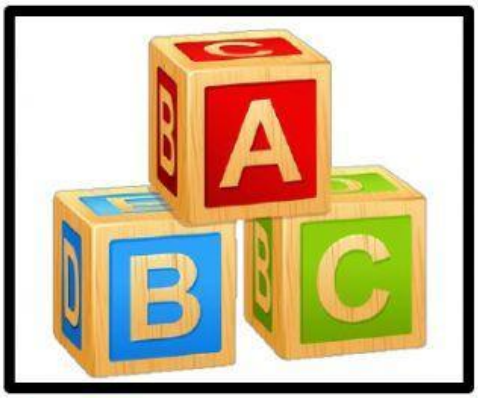

Selecciona la respuesta correcta de las siguientes cantidades

LIVEWORKSHEETS