Evaluación Unidad 0

1° Une el número con su escritura correcta:

18	cincuenta y dos
52	setenta y cinco
28	veintiocho
75	dieciocho

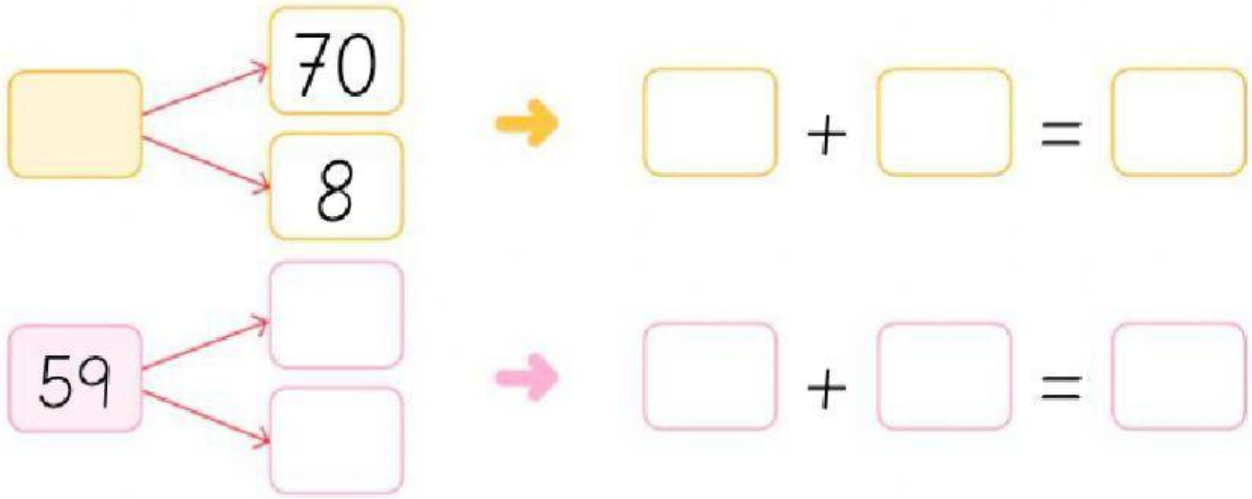

2° Componer y descomponer. Completa según corresponda:

LIVEWORKSHEETS

3° Escribe el número según la representación (4 ptos)

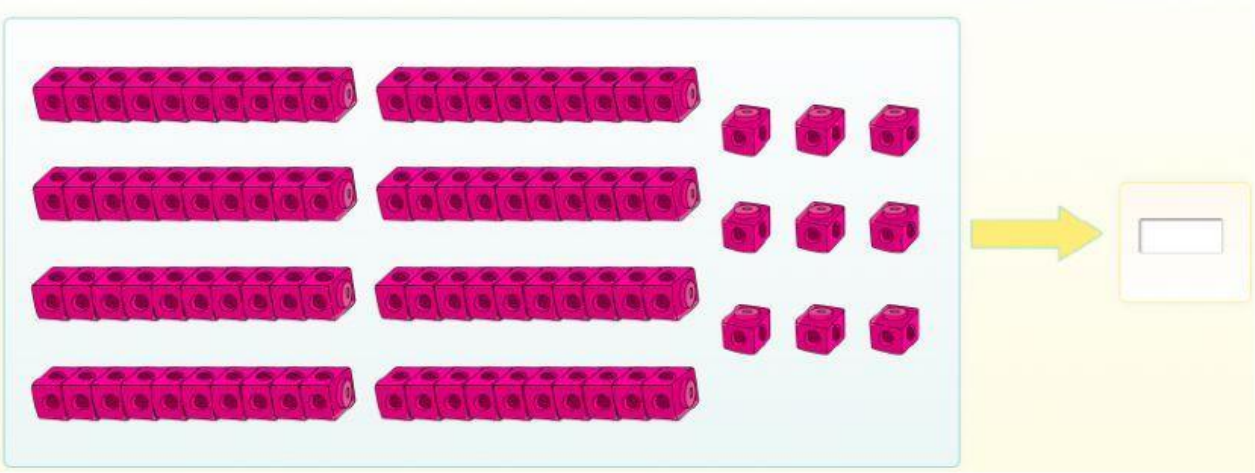

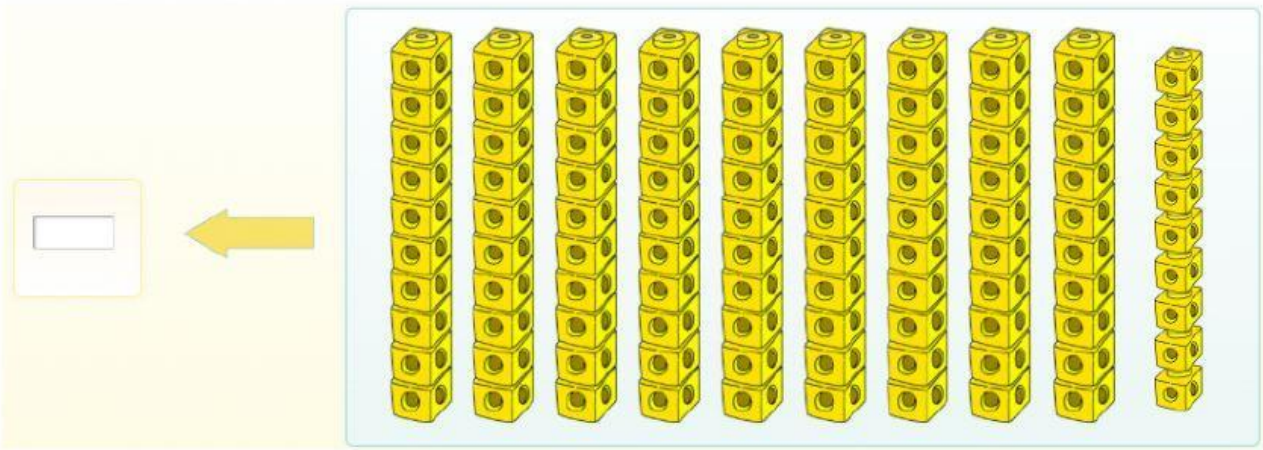

4° Selecciona el modelo de valor posicional que muestra el número **27**

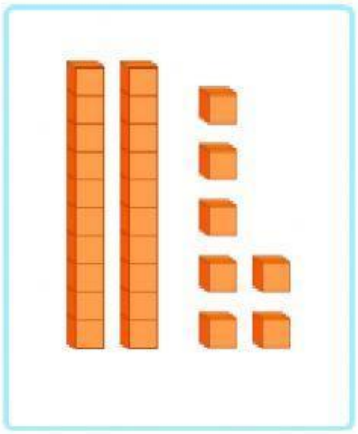

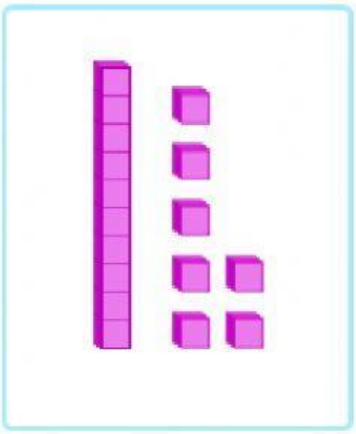

LIVEWORKSHEETS

5° Selecciona el modelo de valor posicional que muestra el número **77**

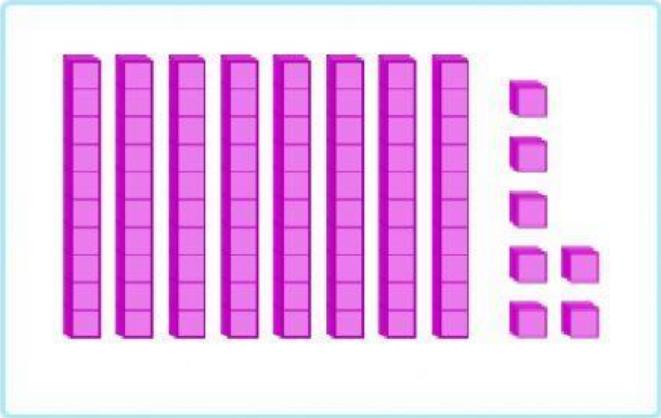

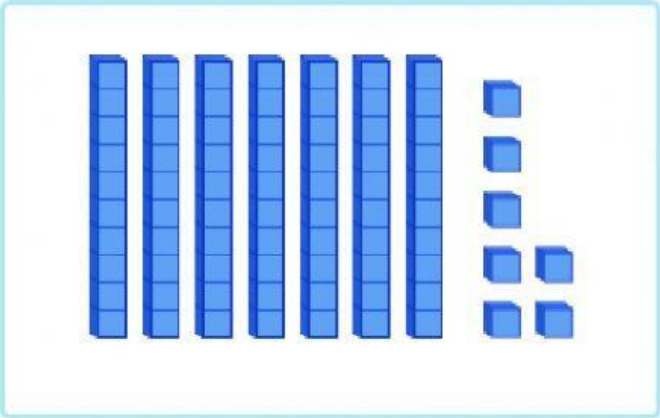

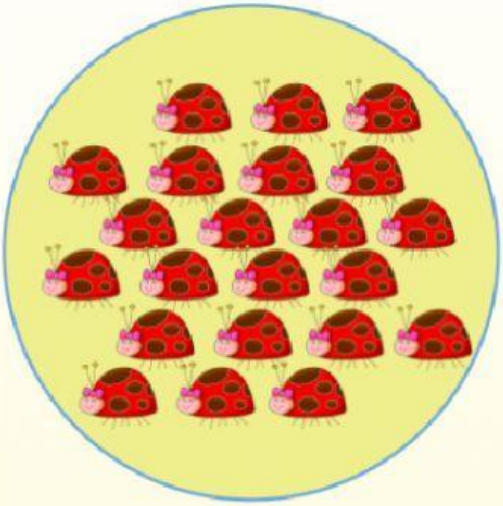

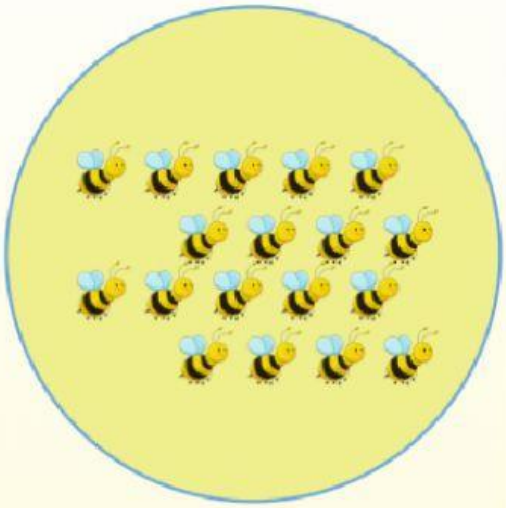

6° ¿En qué cantidad están las chinitas con respecto a las abejas?

Menor

Mayor

LIVEWORKSHEETS

7º Selecciona el número mayor:

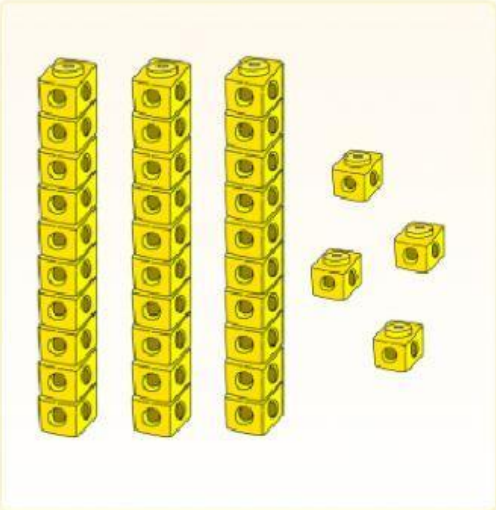

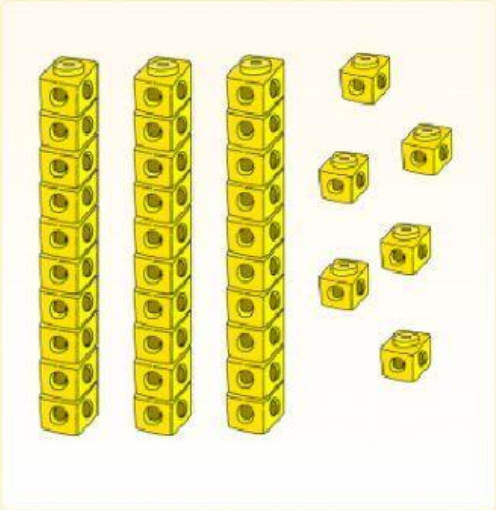

LIVEWORKSHEETS