MATEMÁTICAS GRADO CUARTO

Reparte en partes iguales y completa.

a)

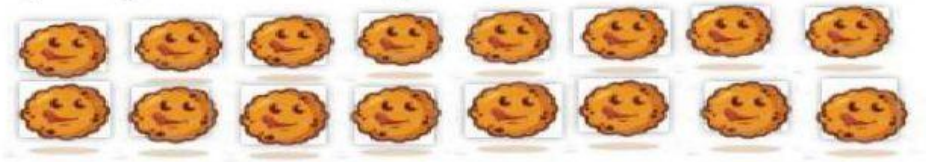

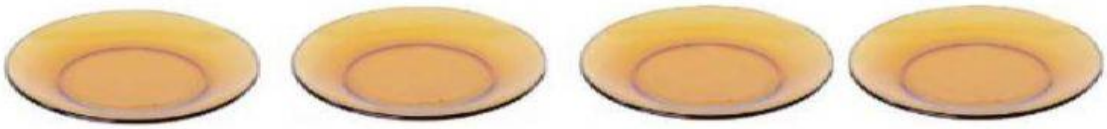

16 galletas en 4 platos

16 ÷ 4= ____

En cada plato hay ____ galletas

b)

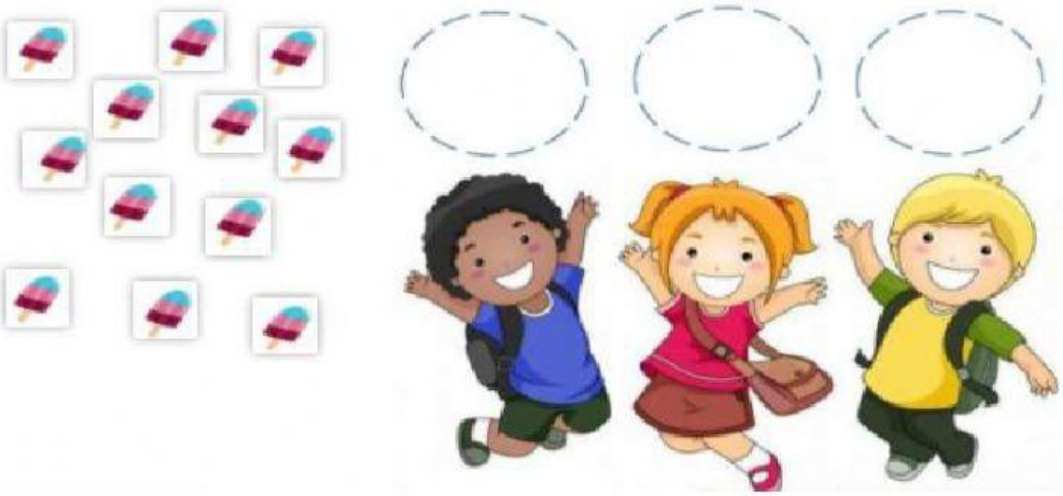

12 paletas para 3 niños

LIVEWORKSHEETS

c)

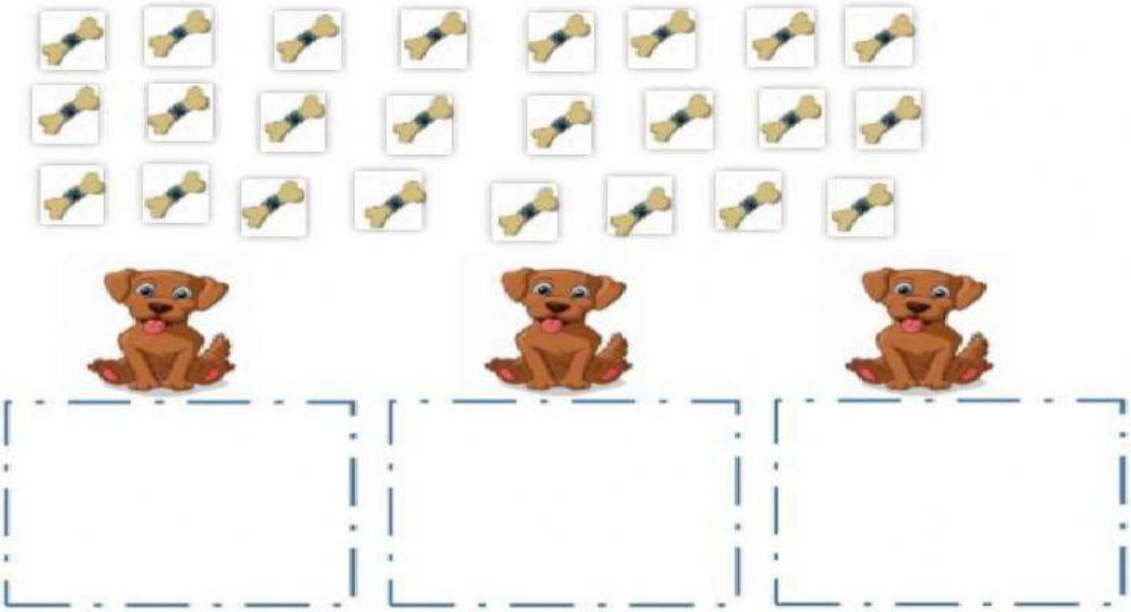

Reparte los 24 huesos para 3 perros

d)

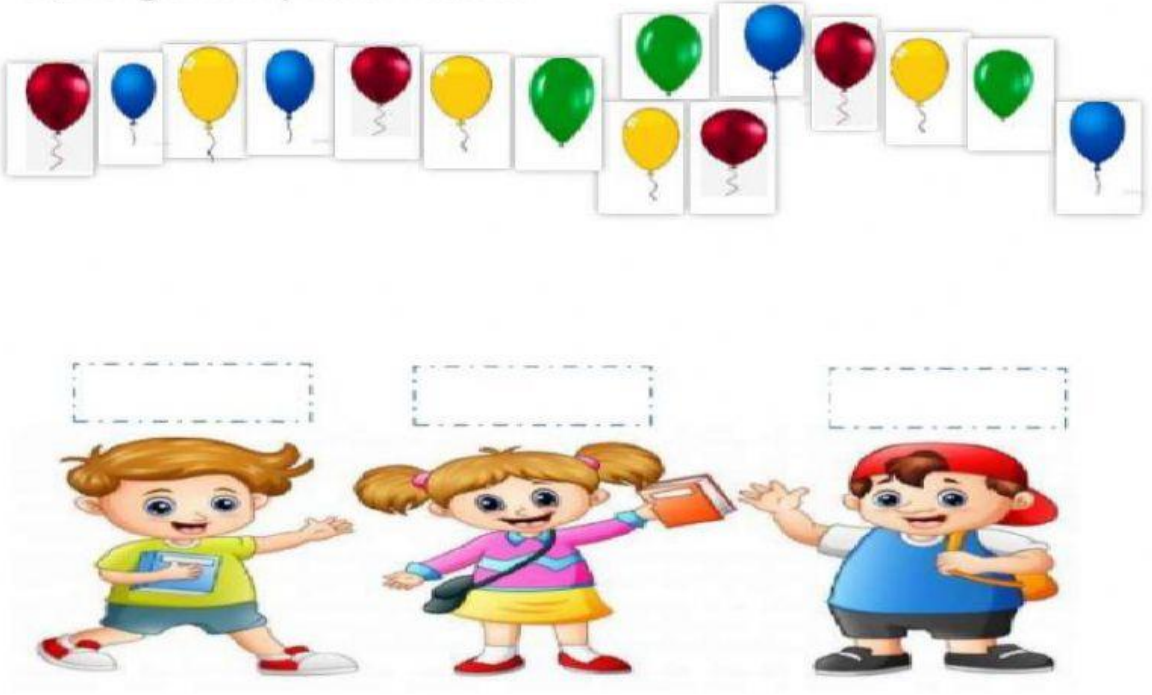

15 globos para 3 niños

LIVEWORKSHEETS