Formas Poligonales

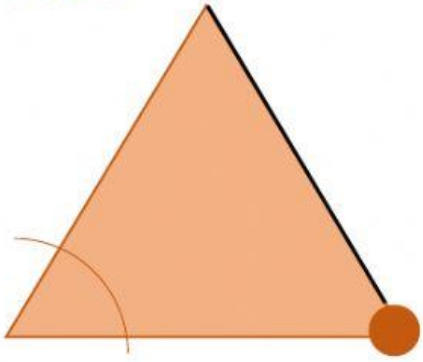

Completa las partes de este polígono. Arrastra los nombres hasta su posición correcta.

Lado

Ángulo

Vértice

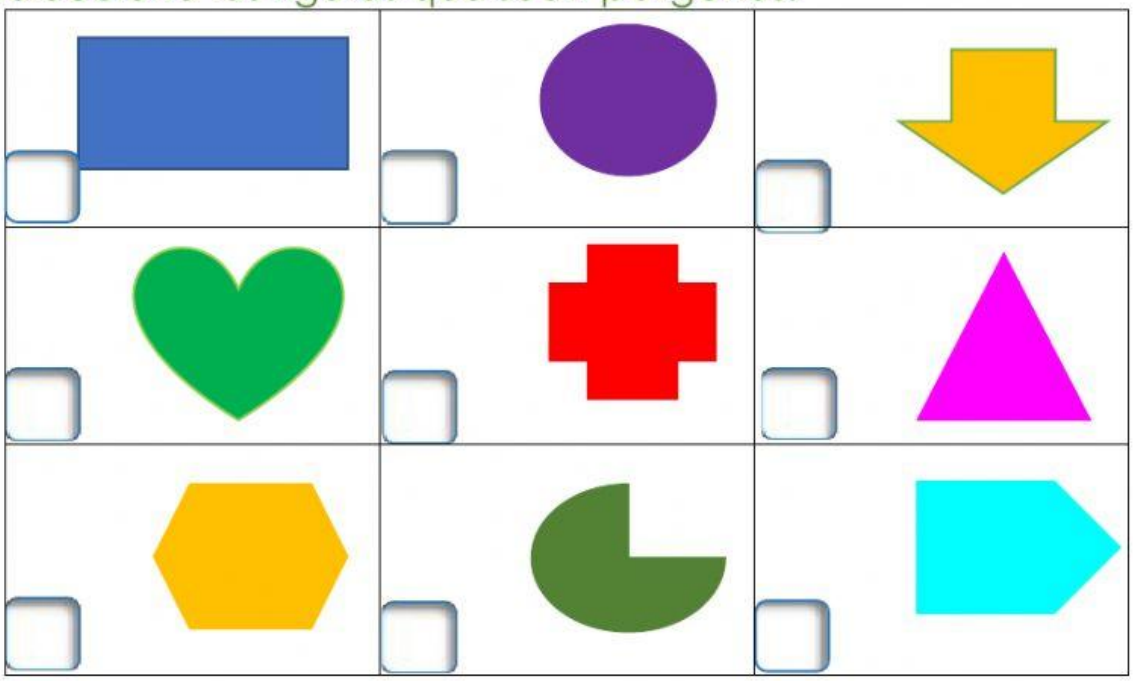

Selecciona las figuras que sean polígonos.

LIVEWORKSHEETS

Completa el siguiente cuadro, toma en cuenta el ejemplo.

	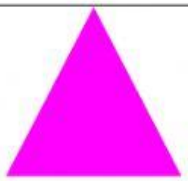	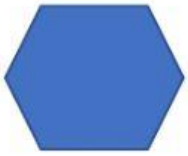	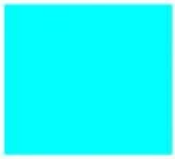	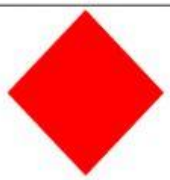
Número de ángulos	3			
Número de vértices	3			
Número de lados	3			

Recuerda que los polígonos están formados por líneas rectas y cerradas.

LIVEWORKSHEETS