Rocío Belén Searle González
Profesora Ed. Diferencial

Guia de razones y porcentajes

1. Las siguientes imágenes son pizzas , tomando en cuenta que ya se han comido algunos trozos calcula el porcentaje de ellas que aún queda y unelos según corresponda.

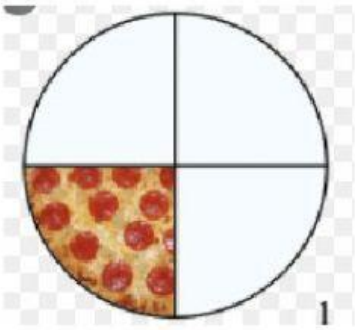

50%

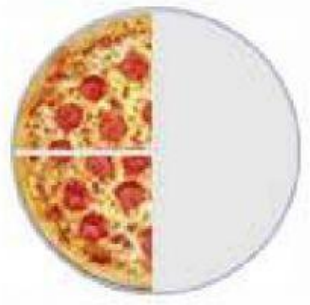

100%

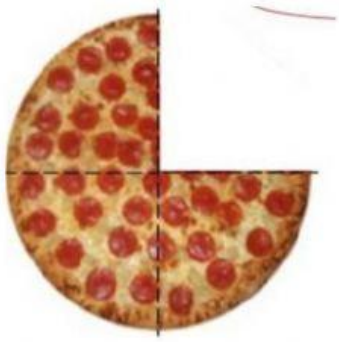

75%

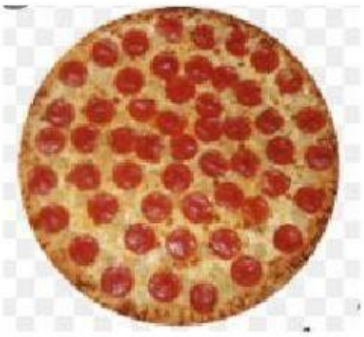

25%

LIVEWORKSHEETS

Rocío Belén Searle González
Profesora Ed. Diferencial

2. Observa los dibujos y escribe la razón que representan y el porcentaje de esta.

DIBUJO	RAZÓN	PORCENTAJE
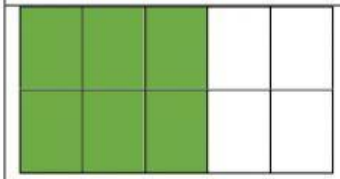	_____	
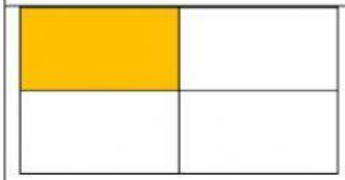	_____	
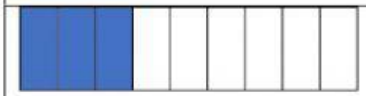	_____	
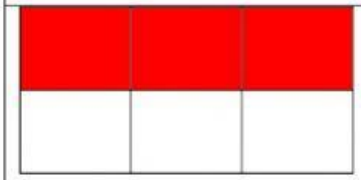	_____	
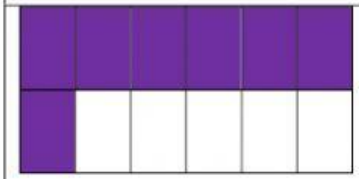	_____	
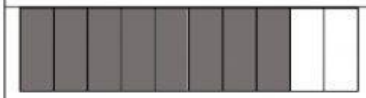	_____	

LIVEWORKSHEETS

LIVEWORKSHEETS