Запиши зображені числа у вигляді неправильного дробу та мішаного числа

1) 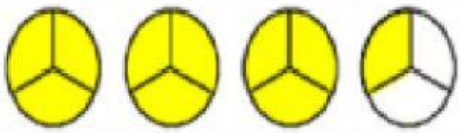	$\frac{10}{3}$	$3\frac{1}{3}$
2) 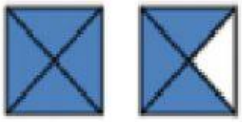	—	—
3) 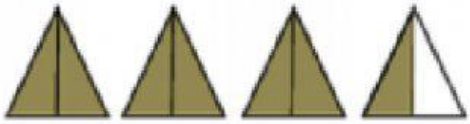	—	—
4) 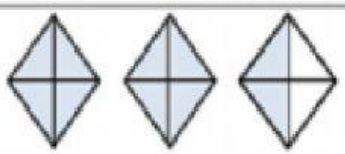	—	—
5) 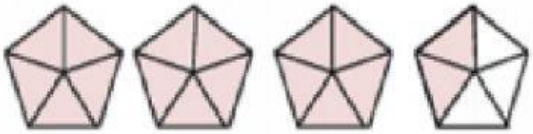	—	—
6) 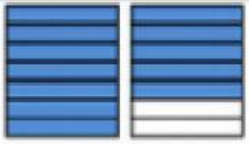	—	—
7) 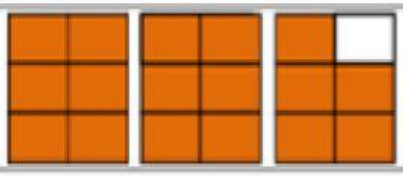	—	—
8) 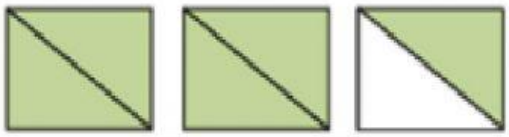	—	—
9) 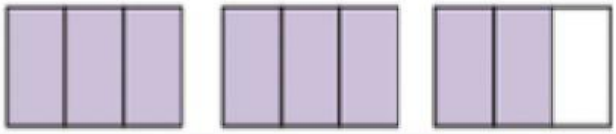	—	—
10) 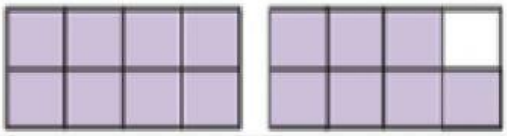	—	—

LIVEWORKSHEETS