Nome: _____ Professor: _____

Série & Turma: _____ Data: _____

# QUAL É O MAIOR?

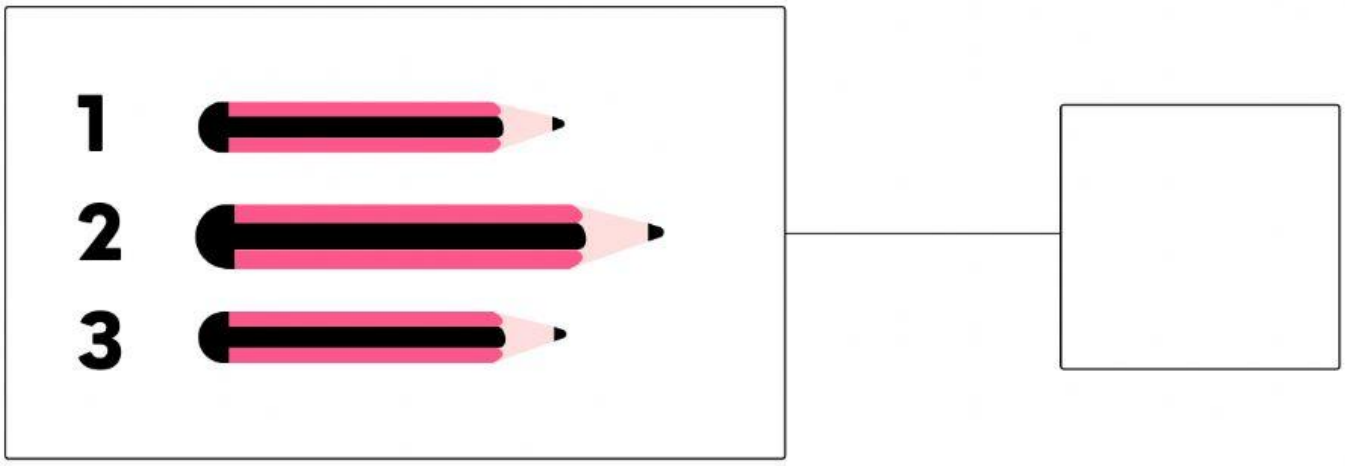

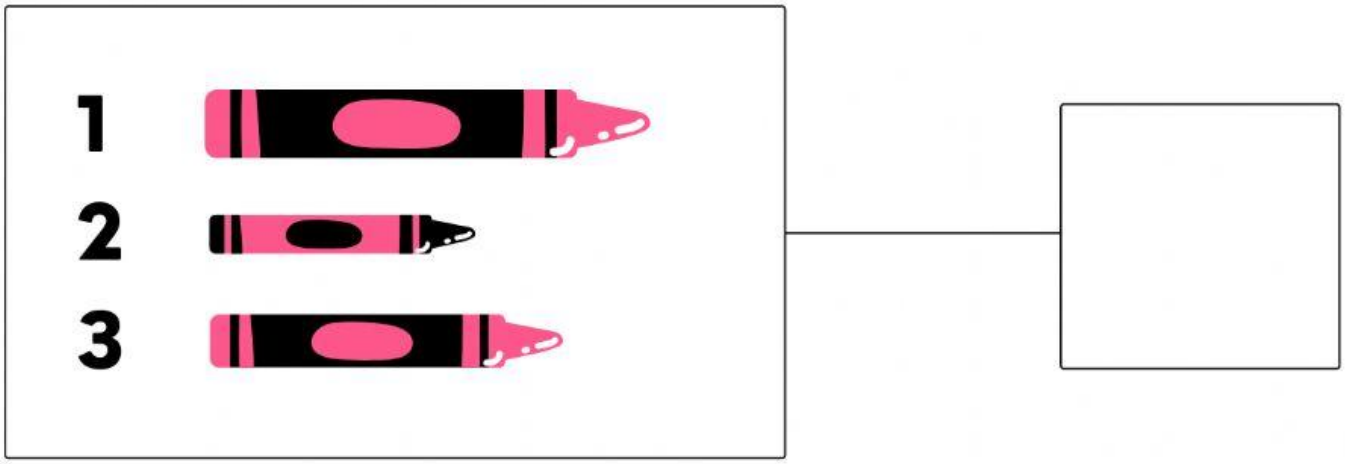

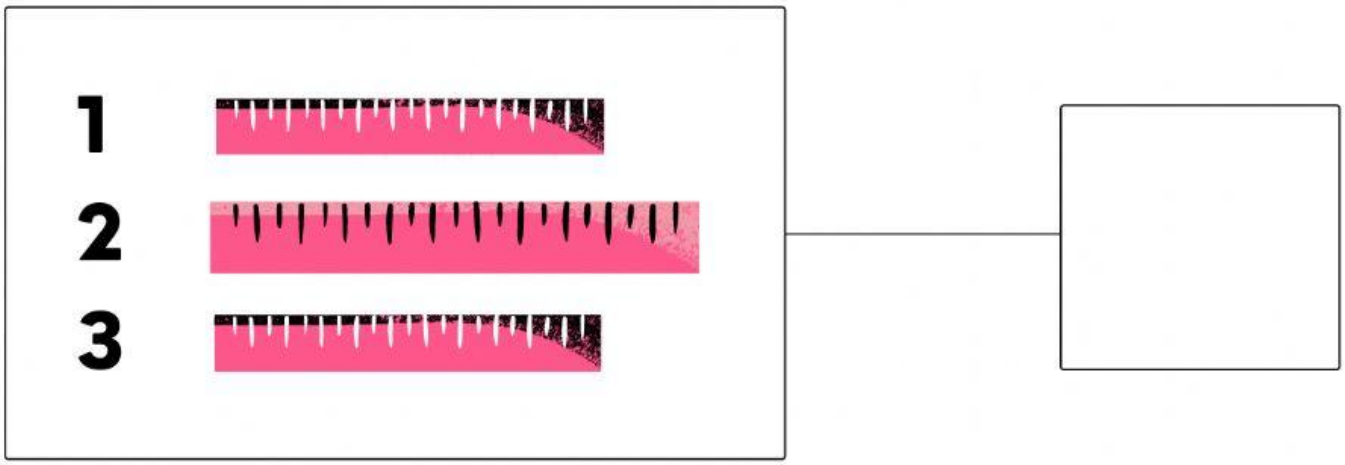

Qual é o maior objeto em cada grupo?
Escreva o número do maior objeto na caixa ao lado.

LIVEWORKSHEETS