Decenas

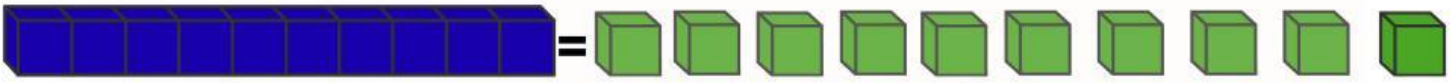

Las **decenas** son formas de organizar los números en grupos de diez. Se representan con los números 10, 20, 30... hasta el 90, y cada decena equivale a un conjunto de diez unidades.

1 decena 10 unidades

Por ejemplo: en el número 40 hay 4 decenas, lo que significa que contiene 40 unidades en total.

Actividad: ¿Cuántas decenas y cuántas unidades hay en cada grupo? Completa la tabla siguiendo el ejemplo.

Ana Lilia

	Decenas	Unidades
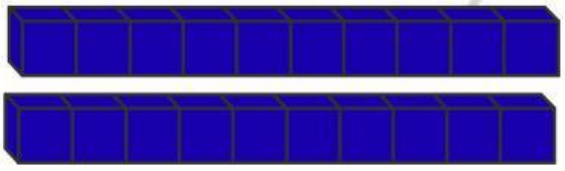	2	20
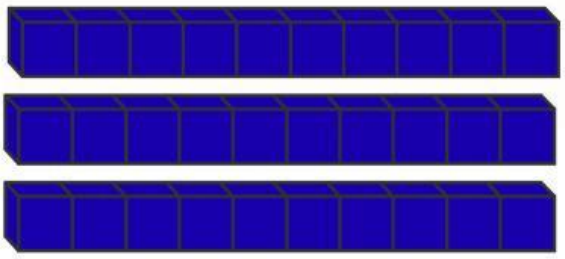		

LIVEWORKSHEETS

	Decenas	Unidades
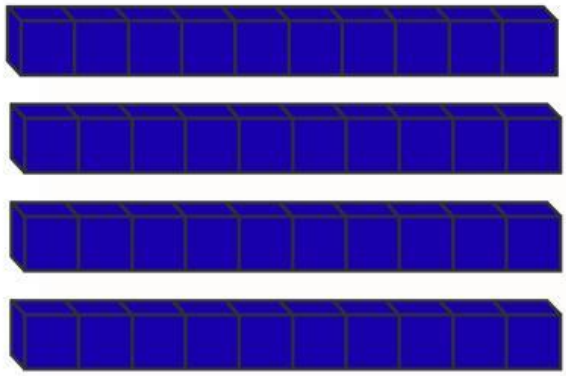		
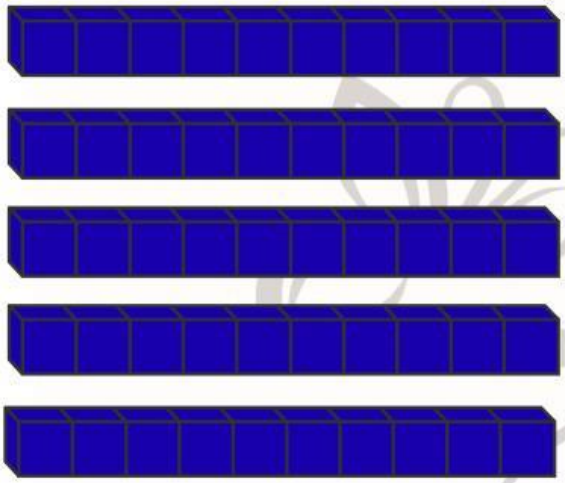		
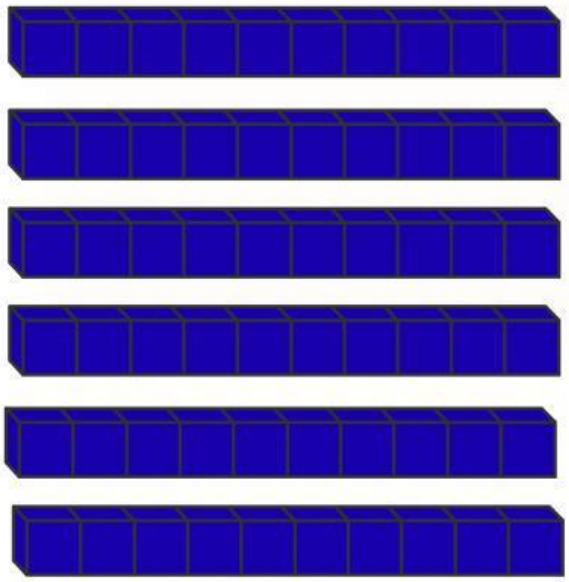		

Ferrusca
na Lilia

LIVEWORKSHEETS

	Decenas	Unidades
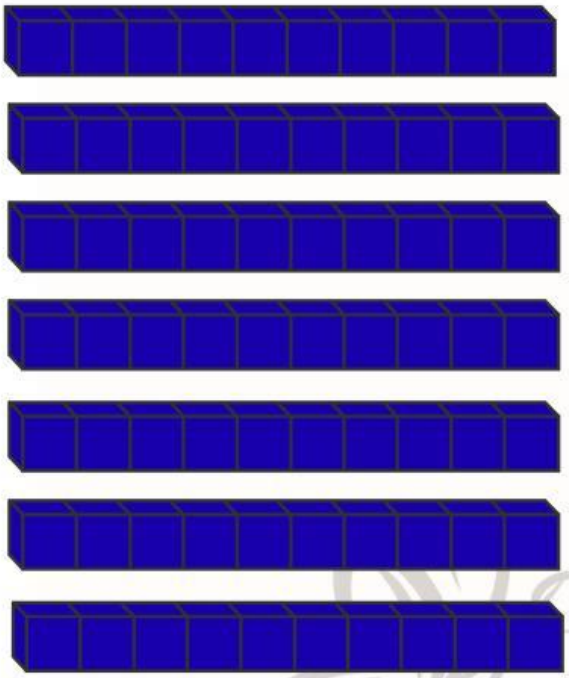		
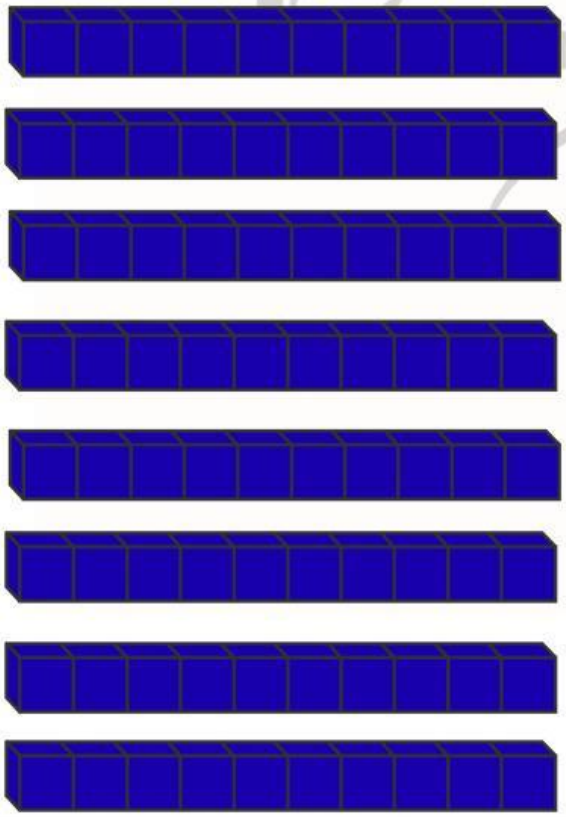		

Ferrusca
na Lilia

LIVEWORKSHEETS

	Decenas	Unidades
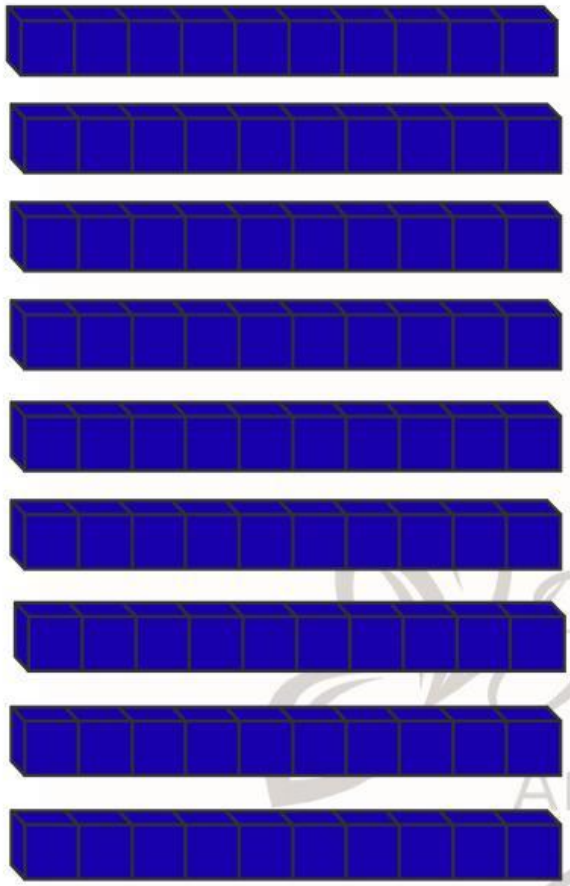		

Ferrusca
Ana Lilia

LIVEWORKSHEETS