LEMBAR KERJA PESERTA DIDIK

LKPD

Mengenal Lingkungan Sekitar

Nama :

Kelas :

LIVEWORKSHEETS

Nama : _____

Kelas : _____

Mengenal Bangun Ruang

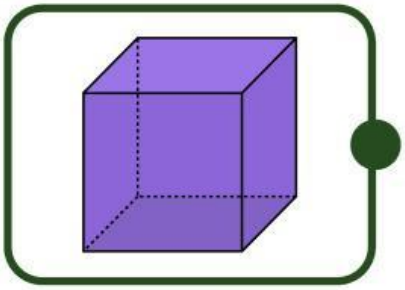

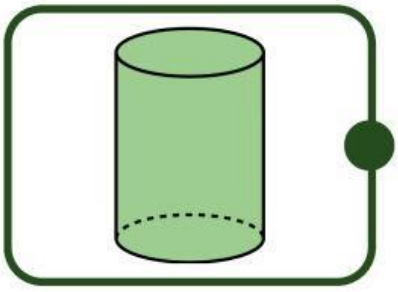

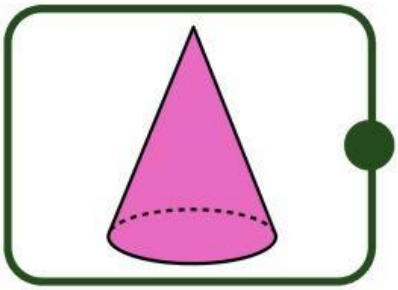

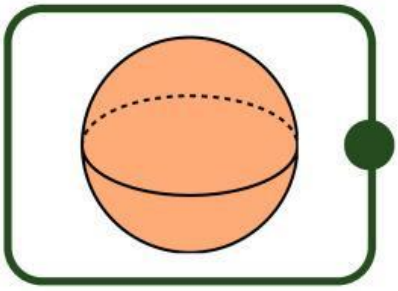

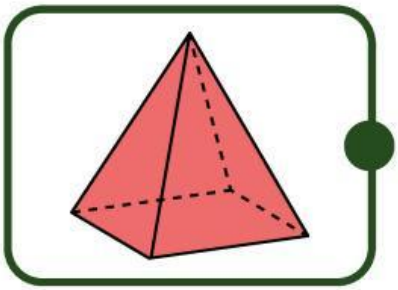

Hubungkan gambar dengan nama yang sesuai!

TABUNG

BOLA

KUBUS

LIMAS

KERUCUT

LIVEWORKSHEETS

Bangun Ruang

Tulislah nama-nama bangun ruang di bawah ini.

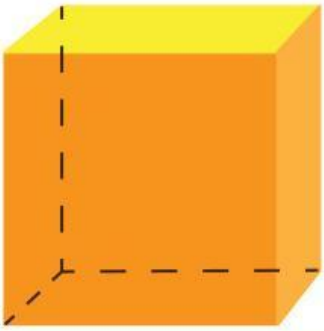

_____

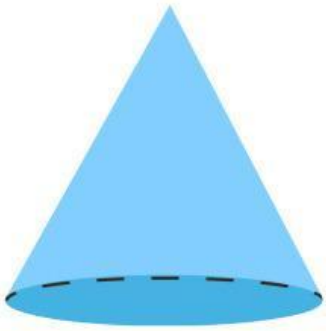

_____

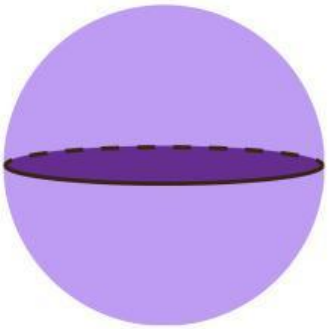

_____

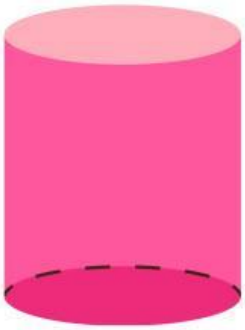

_____

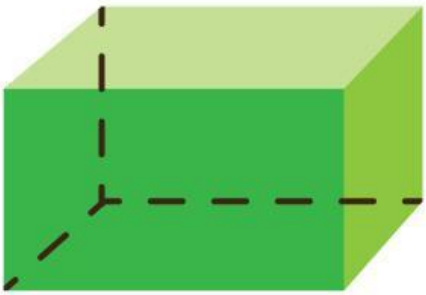

_____

LIVEWORKSHEETS

Bangun Ruang

Hitunglah banyak rusuk, sisi, dan titik sudut bangun ruang berikut!

1.

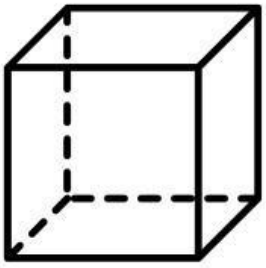

Banyak Sisi : .....

Banyak Rusuk : .....

Banyak Titik Sudut : .....

2.

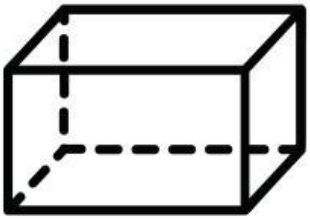

Banyak Sisi : .....

Banyak Rusuk : .....

Banyak Titik Sudut : .....

3.

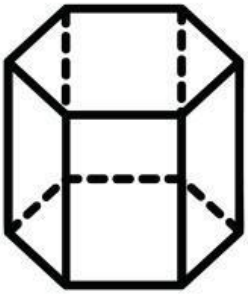

Banyak Sisi : .....

Banyak Rusuk : .....

Banyak Titik Sudut : .....

4.

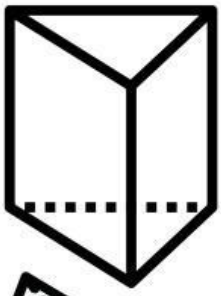

Banyak Sisi : .....

Banyak Rusuk : .....

Banyak Titik Sudut : .....

5.

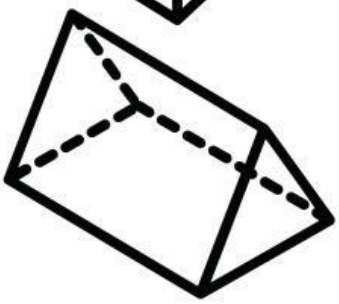

Banyak Sisi : .....

Banyak Rusuk : .....

Banyak Titik Sudut : .....

LIVEWORKSHEETS

Pasangkan Sesuai Dengan Bentuk!

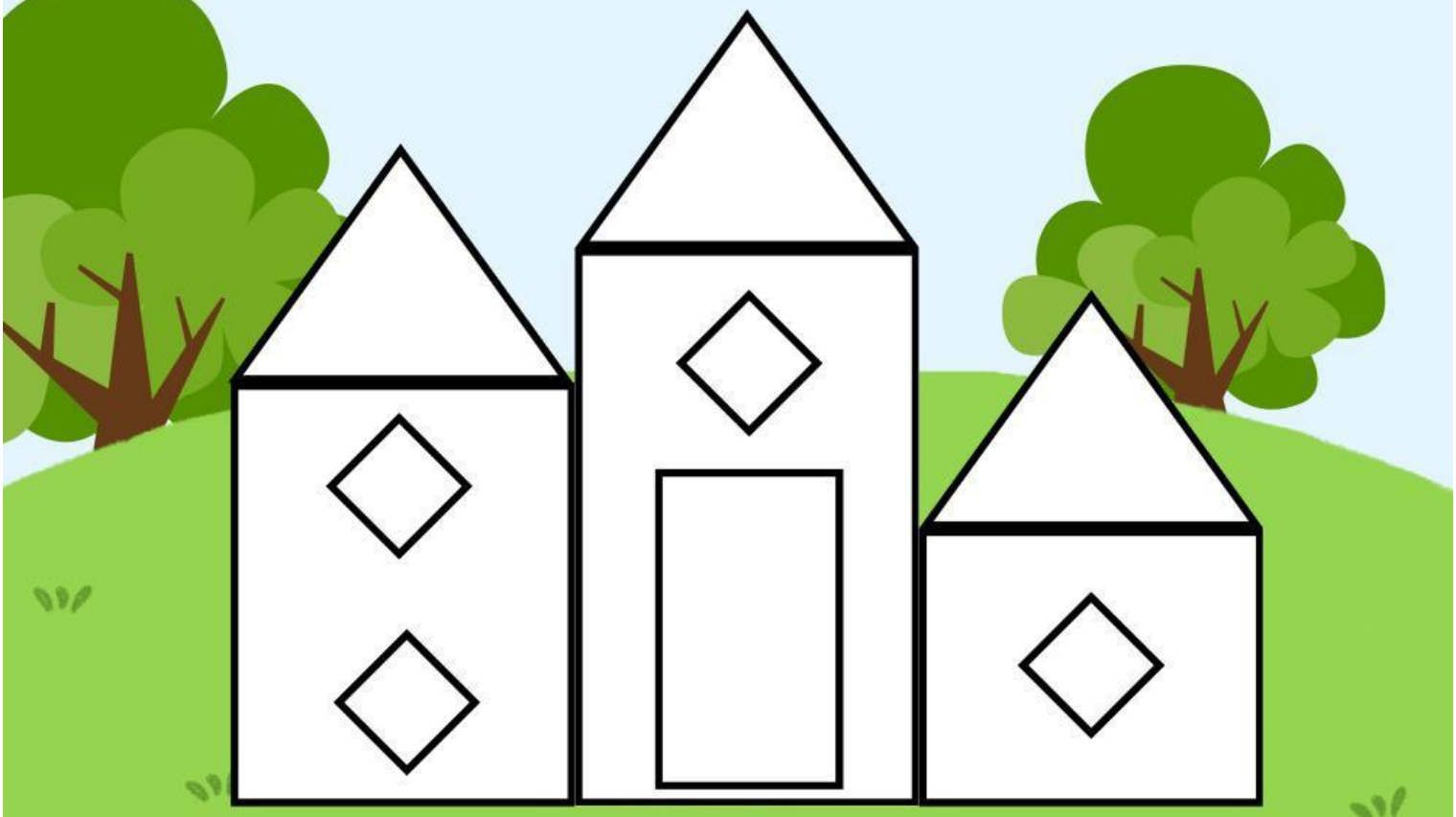

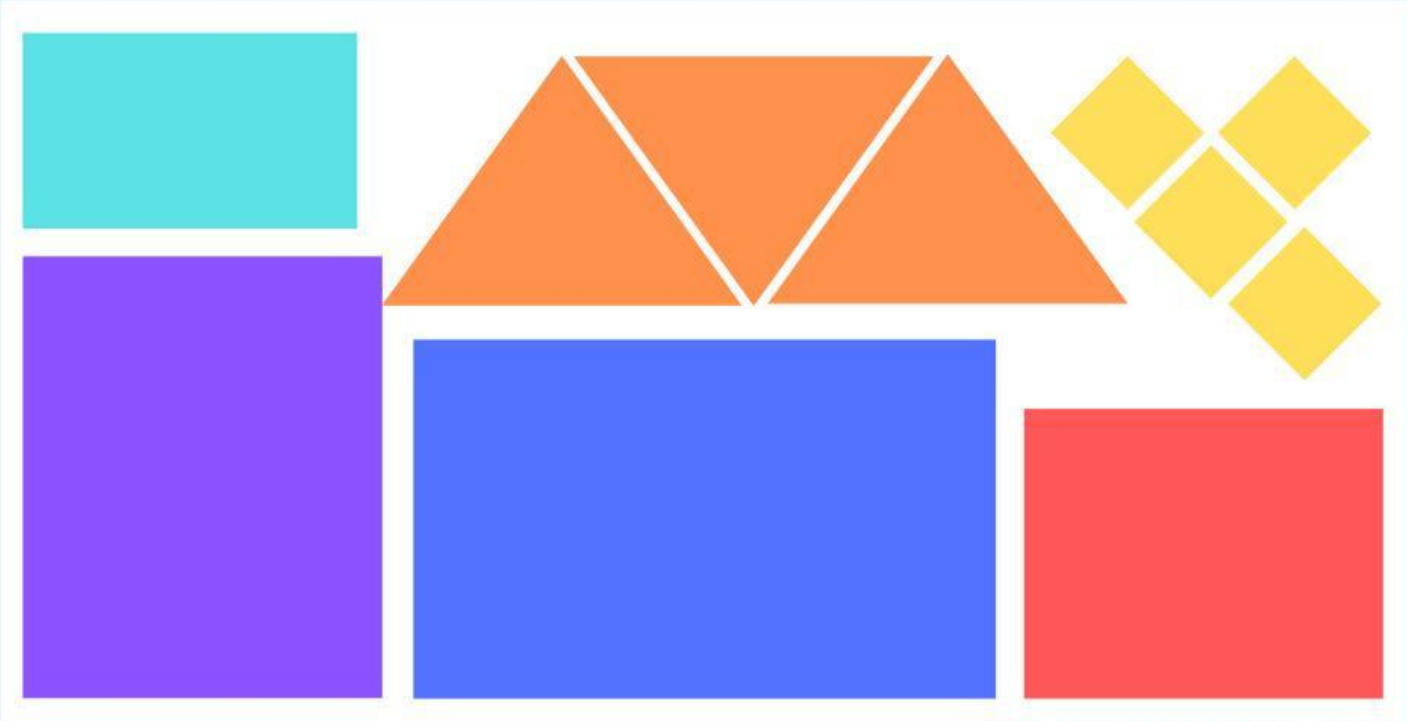

LIVEWORKSHEETS

:

Menghubungkan Bentuk

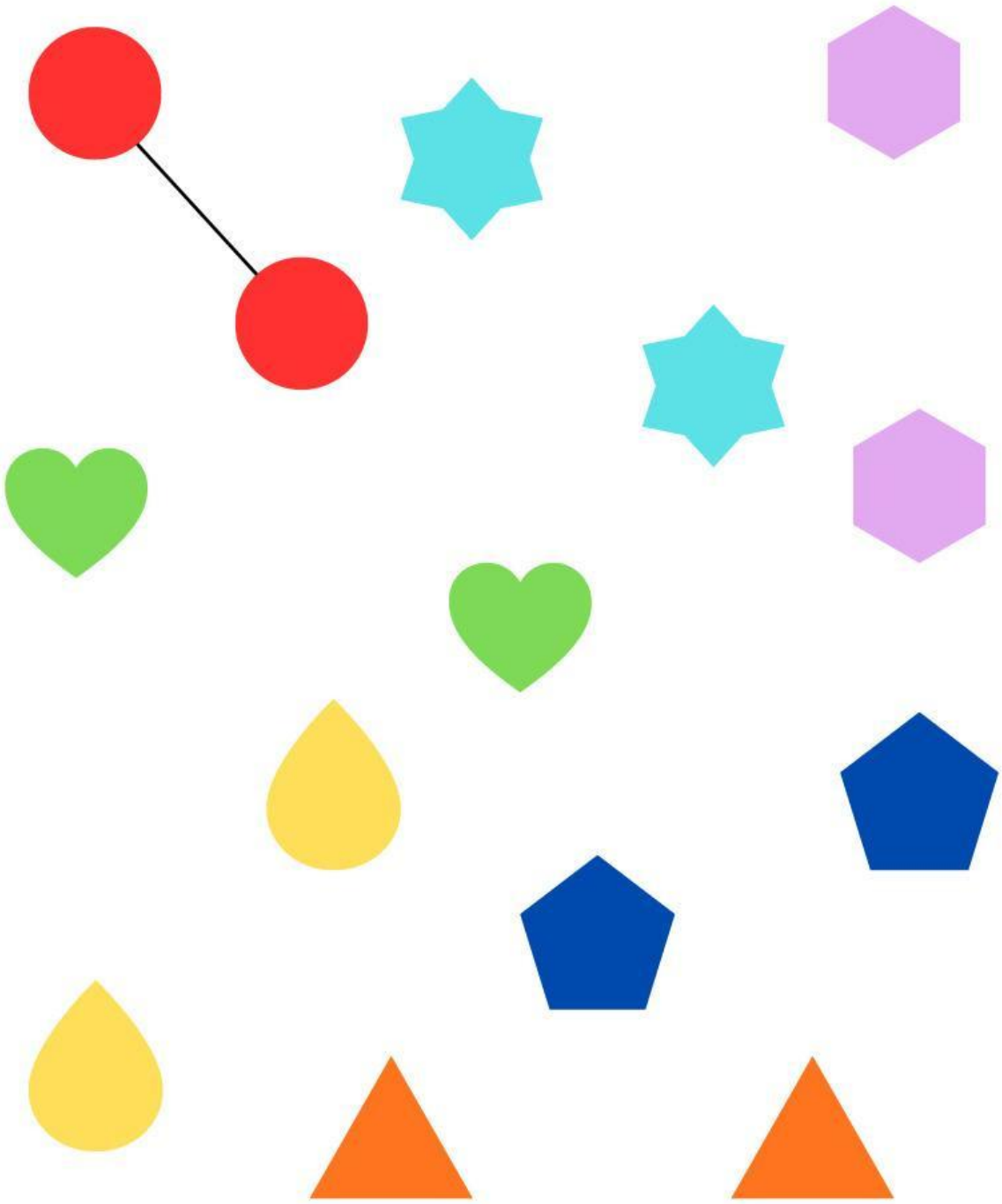

Gambarlah garis untuk menghubungkan dua bentuk yang sama

LIVEWORKSHEETS