Evaluación figuras planas y cuerpos geométricos

1.

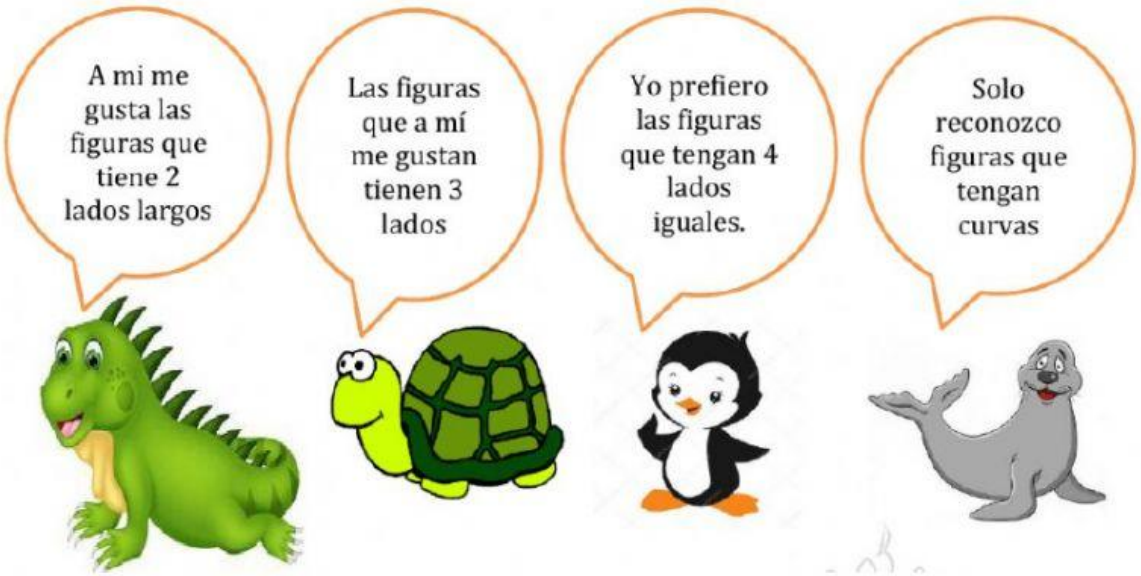

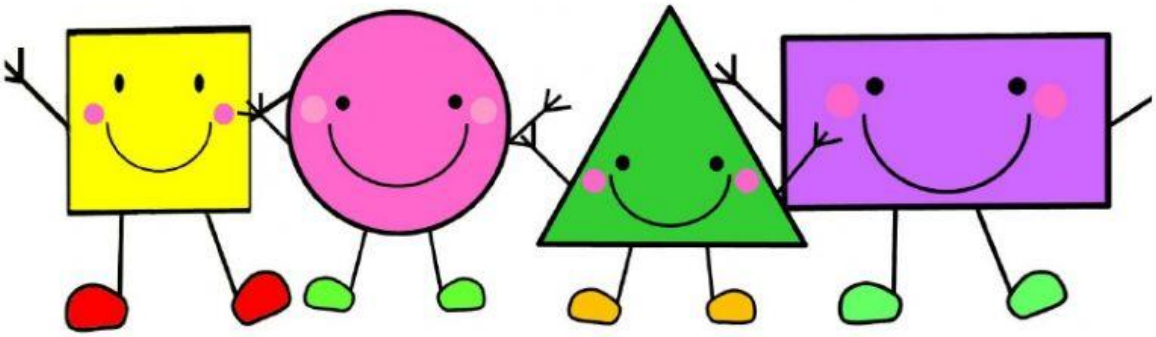

Relaciona cada animal con la figura plana que corresponda.

LIVEWORKSHEETS

2.

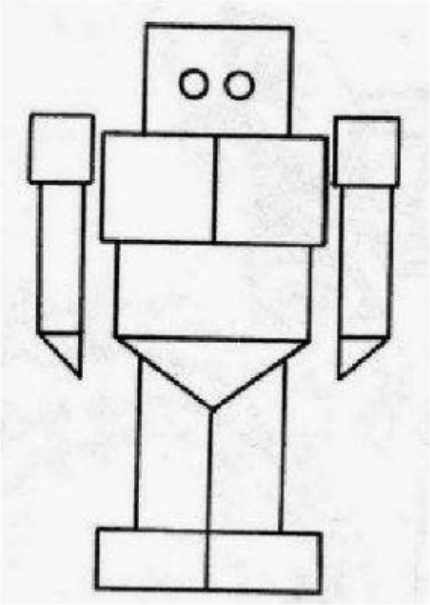

Observa la imagen y escribe la cantidad de figuras planas.

cuadrados	
rectángulos	
círculos	
triángulos	

3.

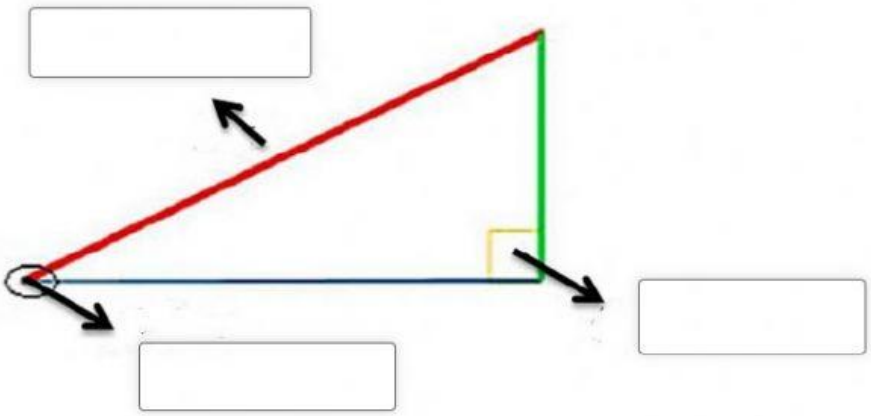

Selecciona la opción correcta..

LIVEWORKSHEETS

4.

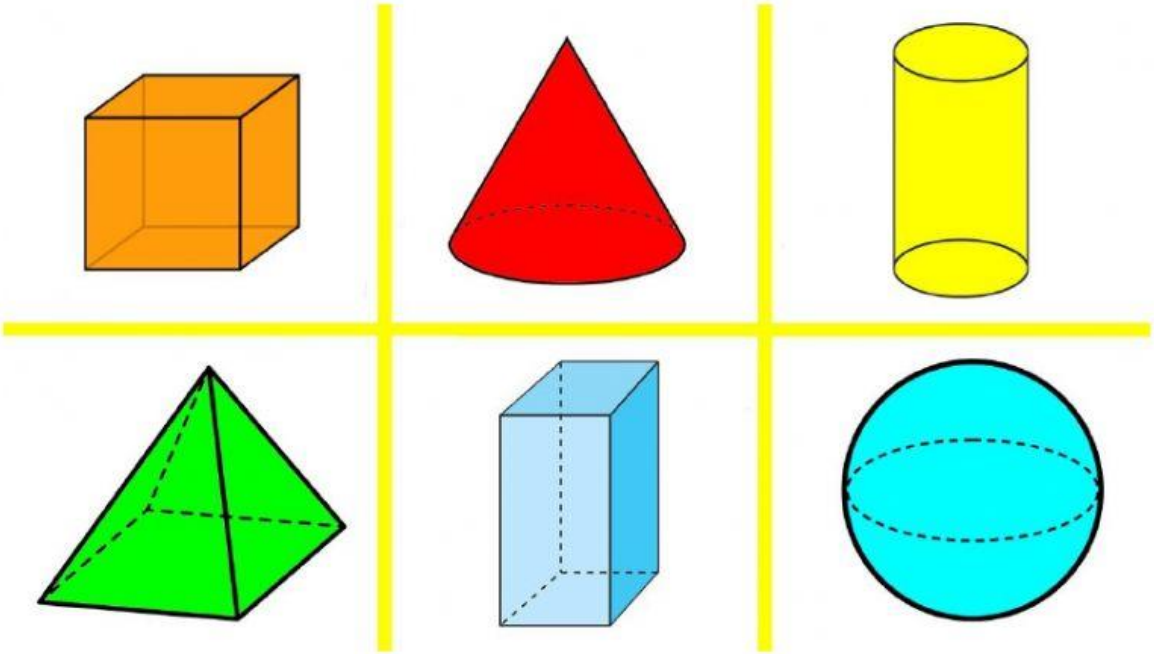

Señala los cuerpos redondos (tienen una o más caras curvas).

5.

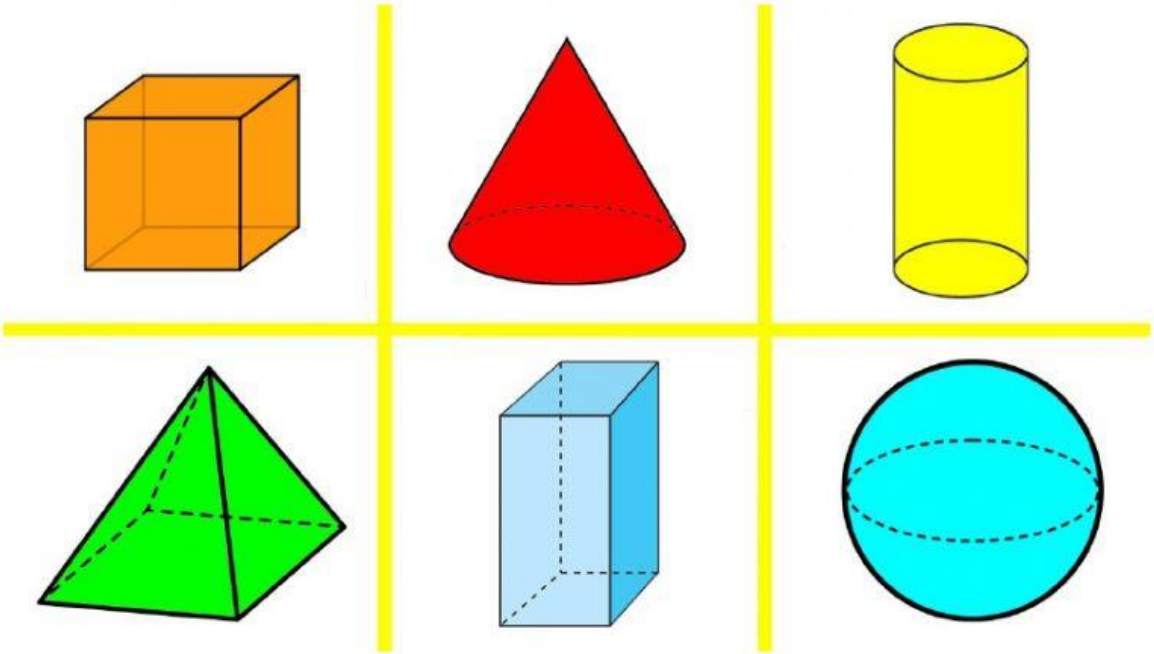

Señala los poliedros (todas sus caras son planas).

LIVEWORKSHEETS