Заняття № 31 «Число і цифра 0. Розв’язання задач»

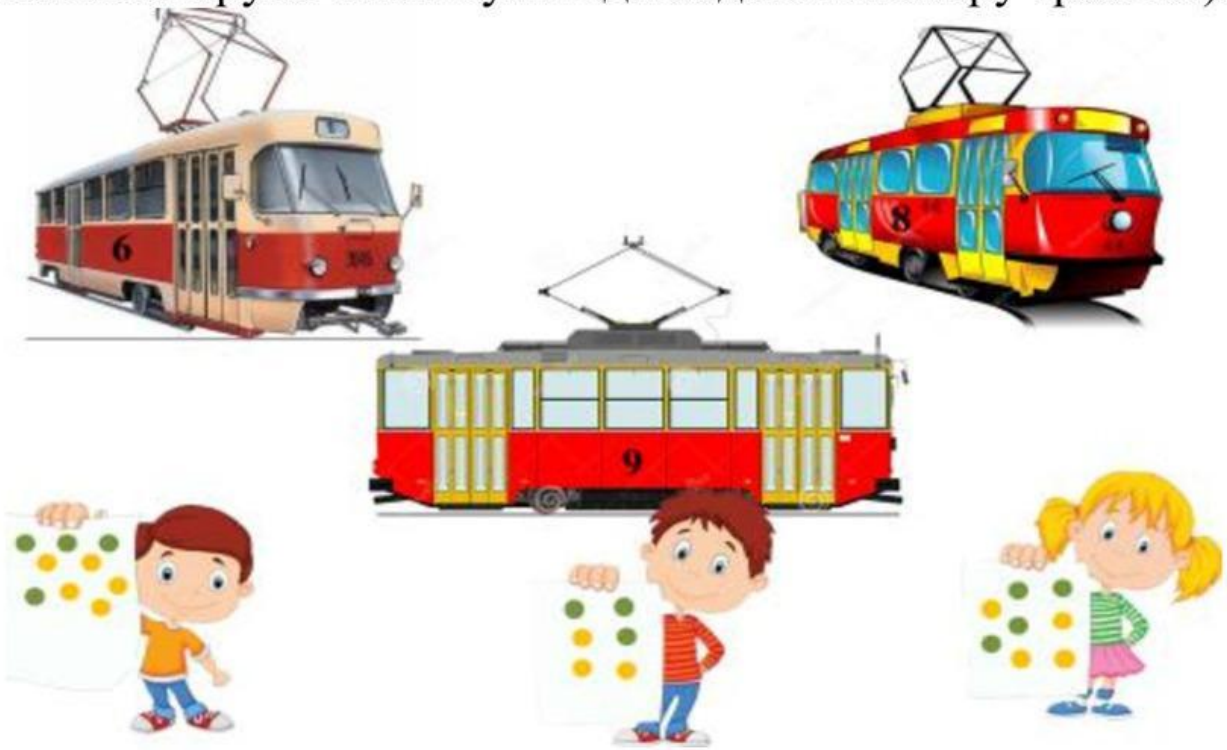

Вправа "Трамвайчик". Допоможи діткам з квитками, визначити, на трамваї з яким номером вони поїдуть (кількість кружечків в сумі відповідають номеру трамвая).

Першу цифру зафарбуй кольоровими олівцями

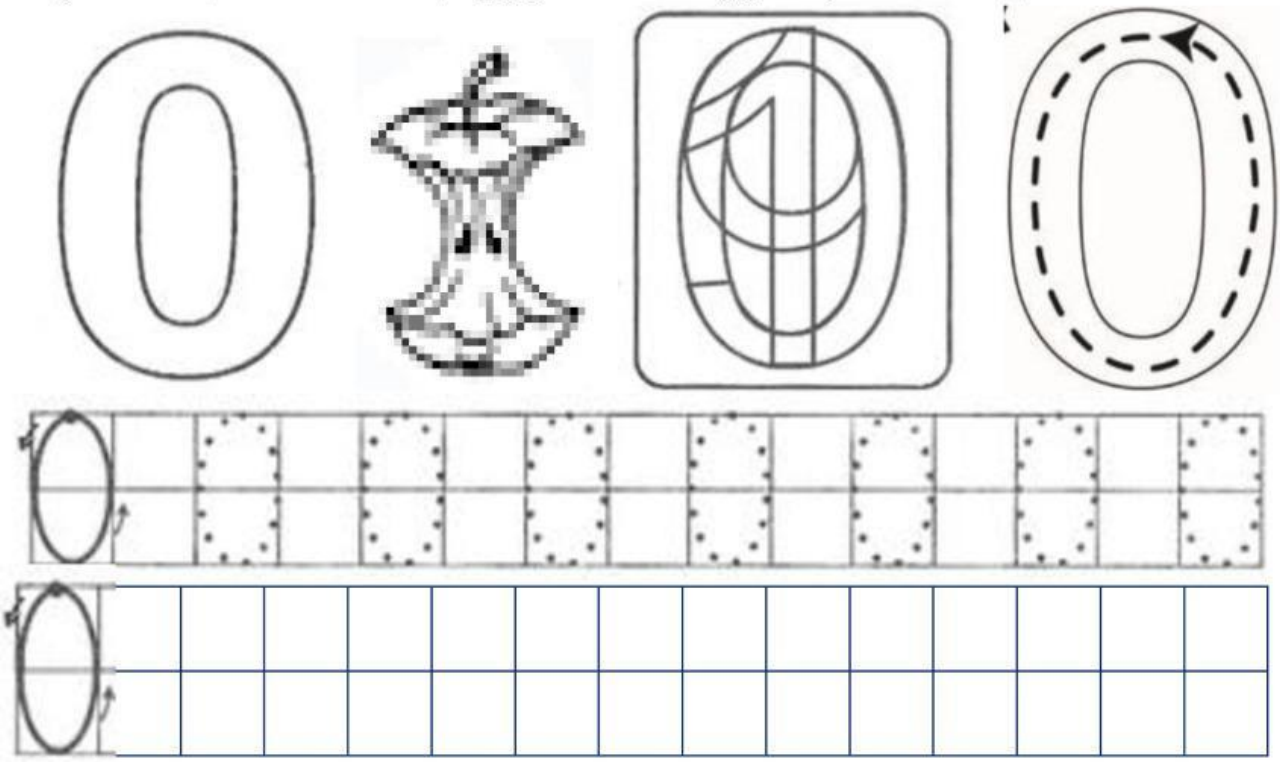

В рамочці впізнай цифру за контуром, та наведи її

LIVEWORKSHEETS

Намалюй на гілочках стільки листочків, скільки показує цифра. Чи на всіх гілочках ти намалював листочки? Чому?

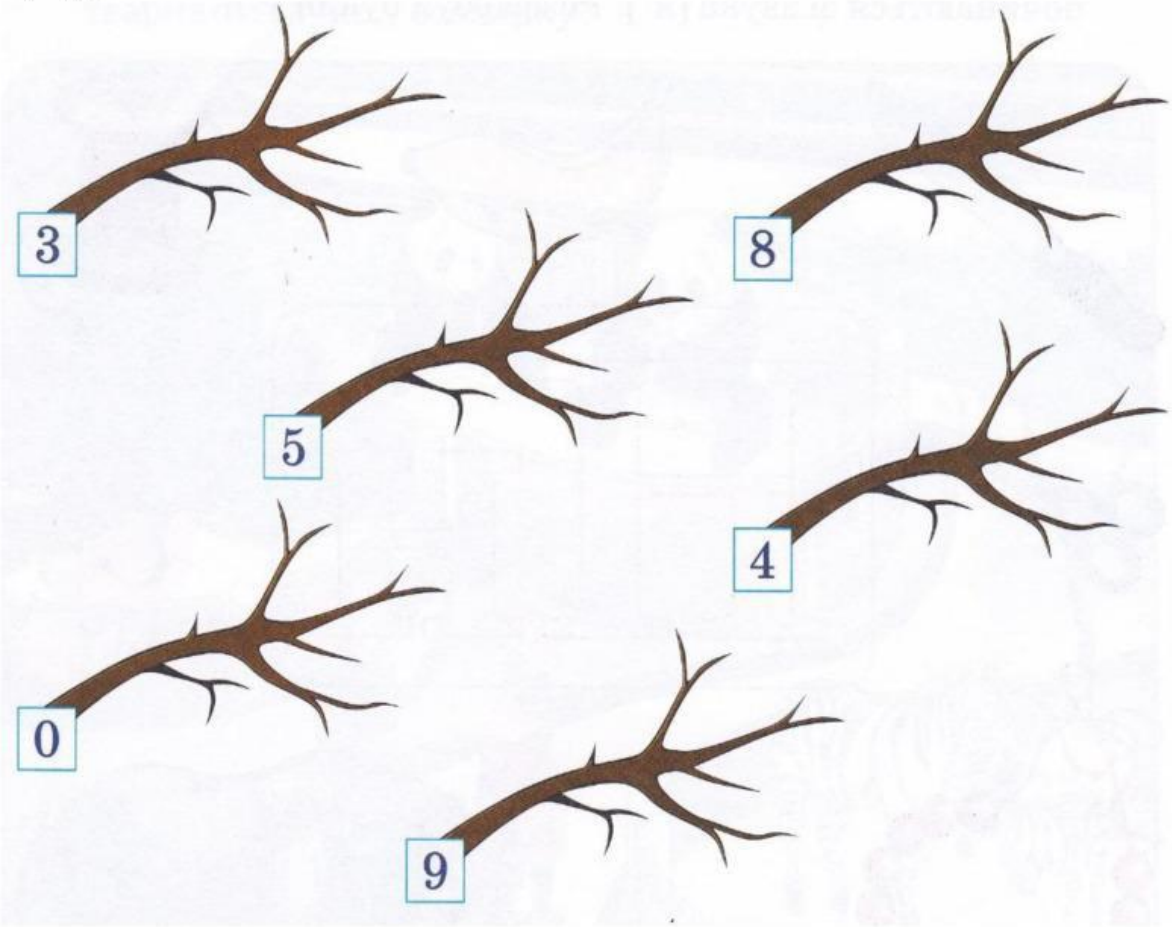

Склади задачу за малюнками та запиши в клітинки її розв'язання.

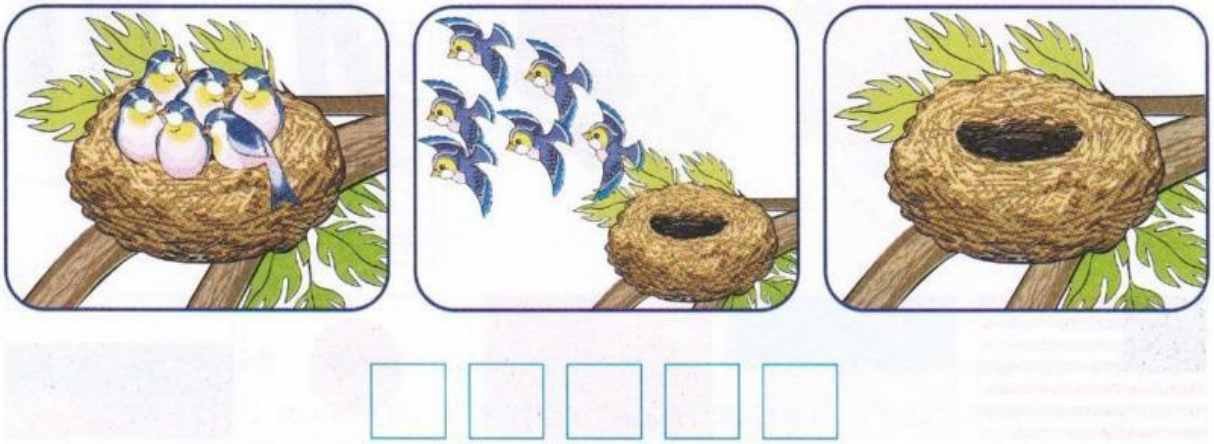

Визначи місце числа 0 у числовому ряду та запиши всі цифри

LIVEWORKSHEETS