REPASO PROBLEMAS CAMBIO 1-2

1-

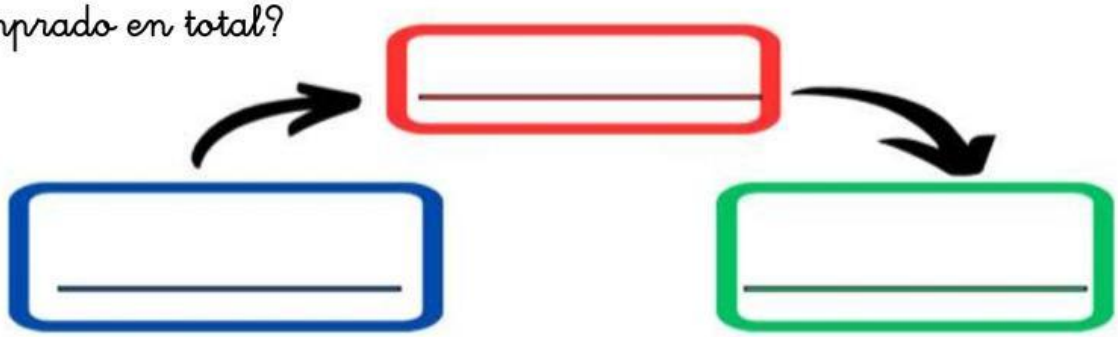

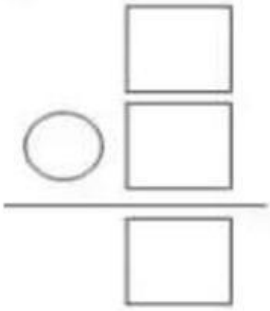

Luisa ha hecho la lista de la compra. Va a comprar 25 kilos de manzanas y 72 kilos de naranjas ¿Cuántos kilos de fruta ha comprado en total?

SOLUCIÓN: .....

2-

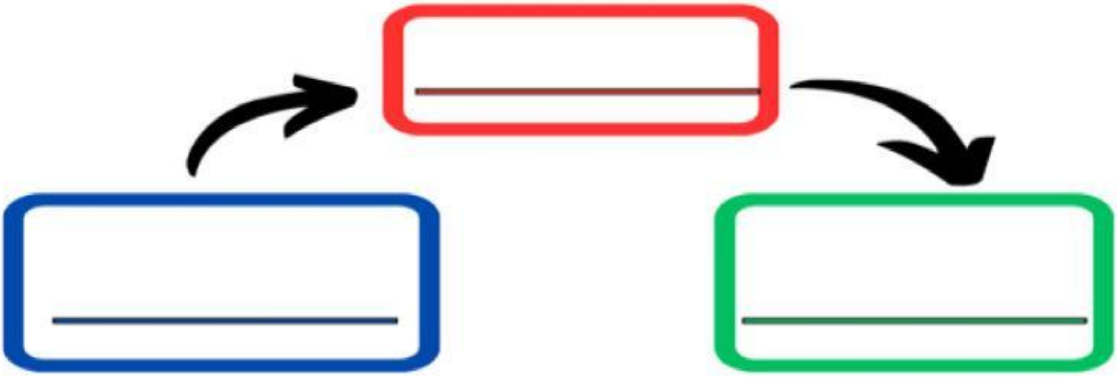

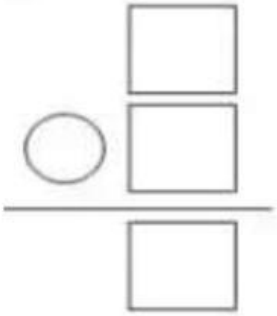

La compra de Luisa ha costado 20 euros. Si paga con un billete de 50 euros, ¿cuánto dinero le sobra?

SOLUCIÓN: .....

LIVEWORKSHEETS