ACTIVIDAD DE INICIO

Indicación: identifique si las representaciones gráficas corresponden a una función o simplemente a una relación, escriba en el espacio su respuesta.

Observación: una función exige que cada elemento del dominio tenga una **única imagen** asignada. Una relación permite que un elemento del dominio tenga **múltiples imágenes o ninguna**. En otras palabras, la función es el caso especial donde no hay elementos del primer conjunto con salidas múltiples ni vacías.

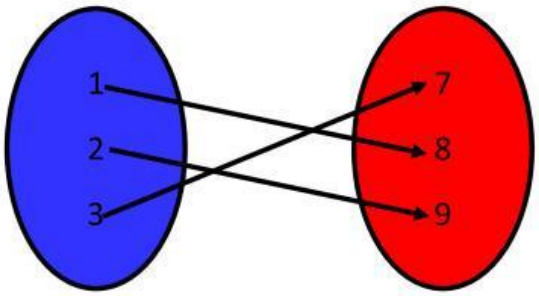

_____

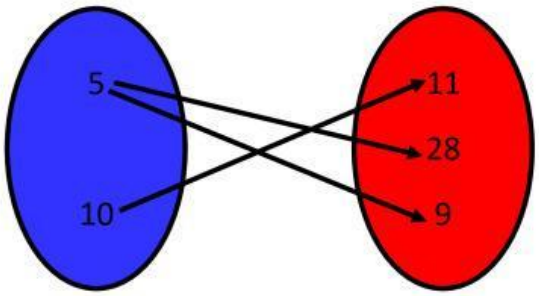

_____

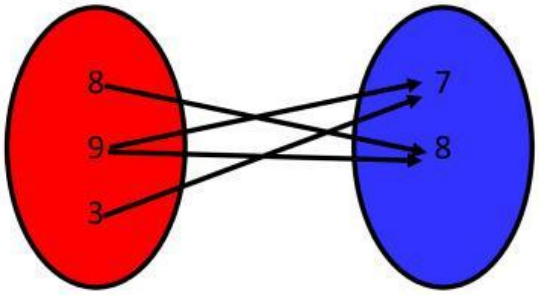

_____

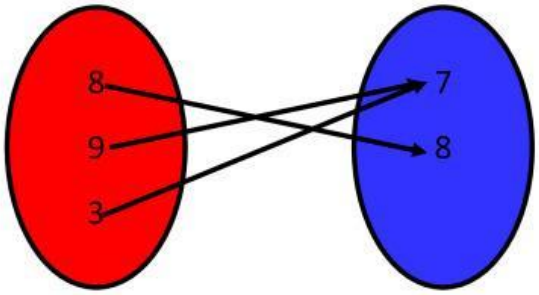

_____

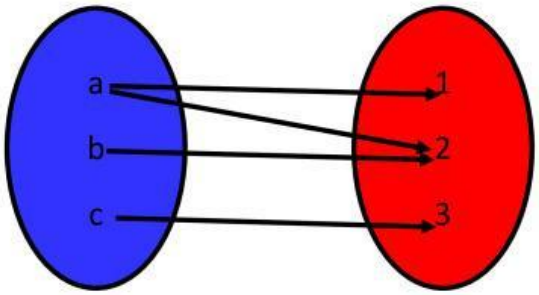

_____

LIVEWORKSHEETS