Lembar Kerja Peserta Didik

LKPD Matematika

Sistem Koordinat Kartesius

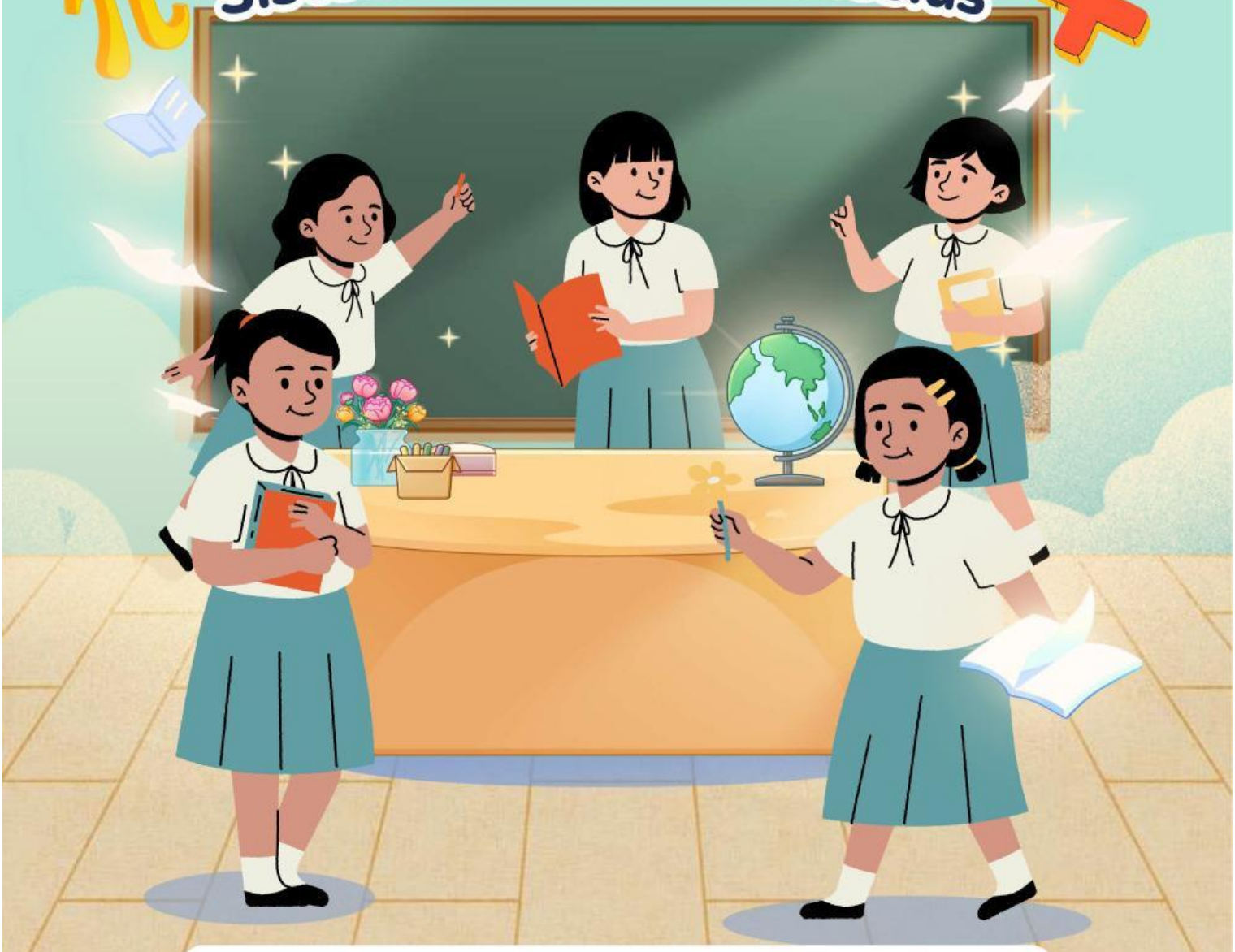

Nama : _____

Kelas : _____

LIVEWORKSHEETS

KOORDINAT KARTESIUS

YouTube

Perhatikan Video Berikut ini

LIVEWORKSHEETS

TEKSFIELD

TITIK KOORDINAT

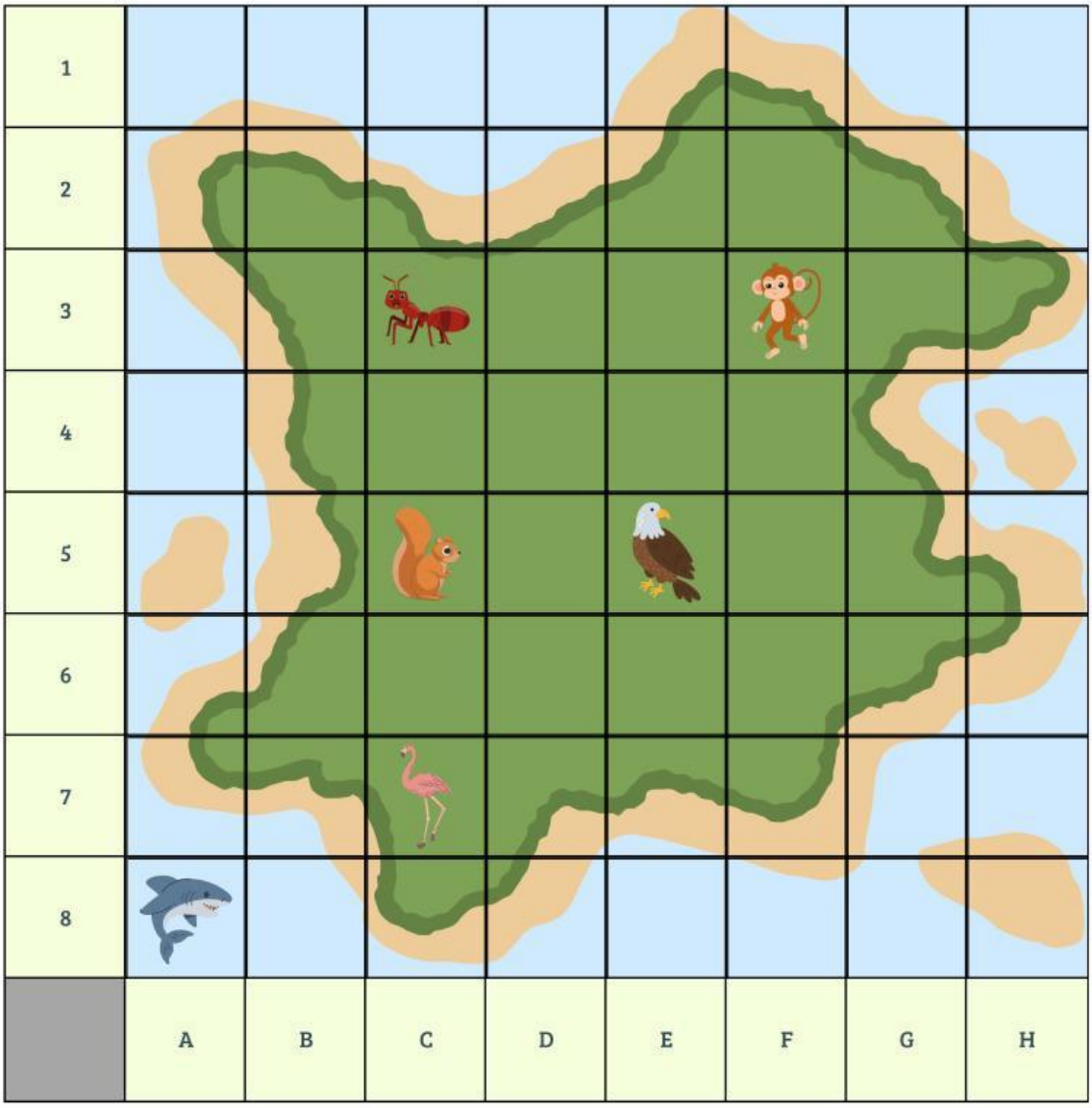

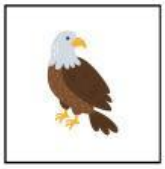

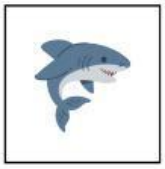

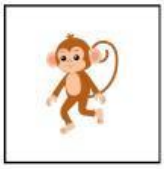

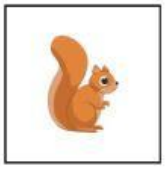

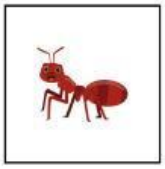

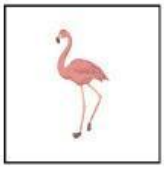

Perhatikan posisi hewan-hewan berikut ini kemudian tentukan letak titik koordinat dari masing-masing hewan dengan tepat!

LIVEWORKSHEETS

CHECKBOXES

BIDANG KARTESIUS

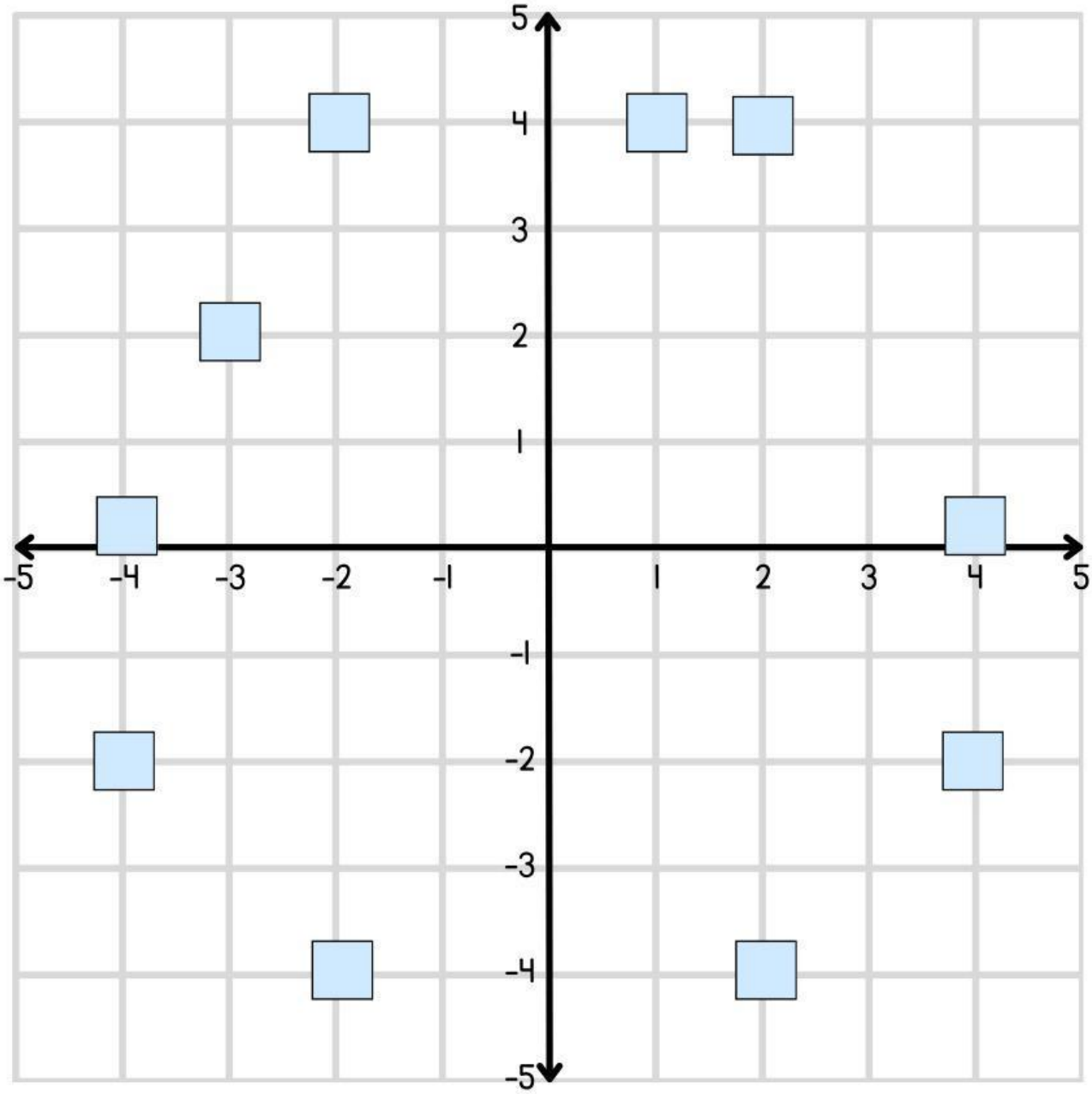

Yang merupakan bagian dari A-F pada koordinat titik kartesius diatas adalah

A (-2, 4)	B (2, 4)	C (4, 0)
D (2, -4)	E (-2, -4)	F (-4, 0)

LIVEWORKSHEETS

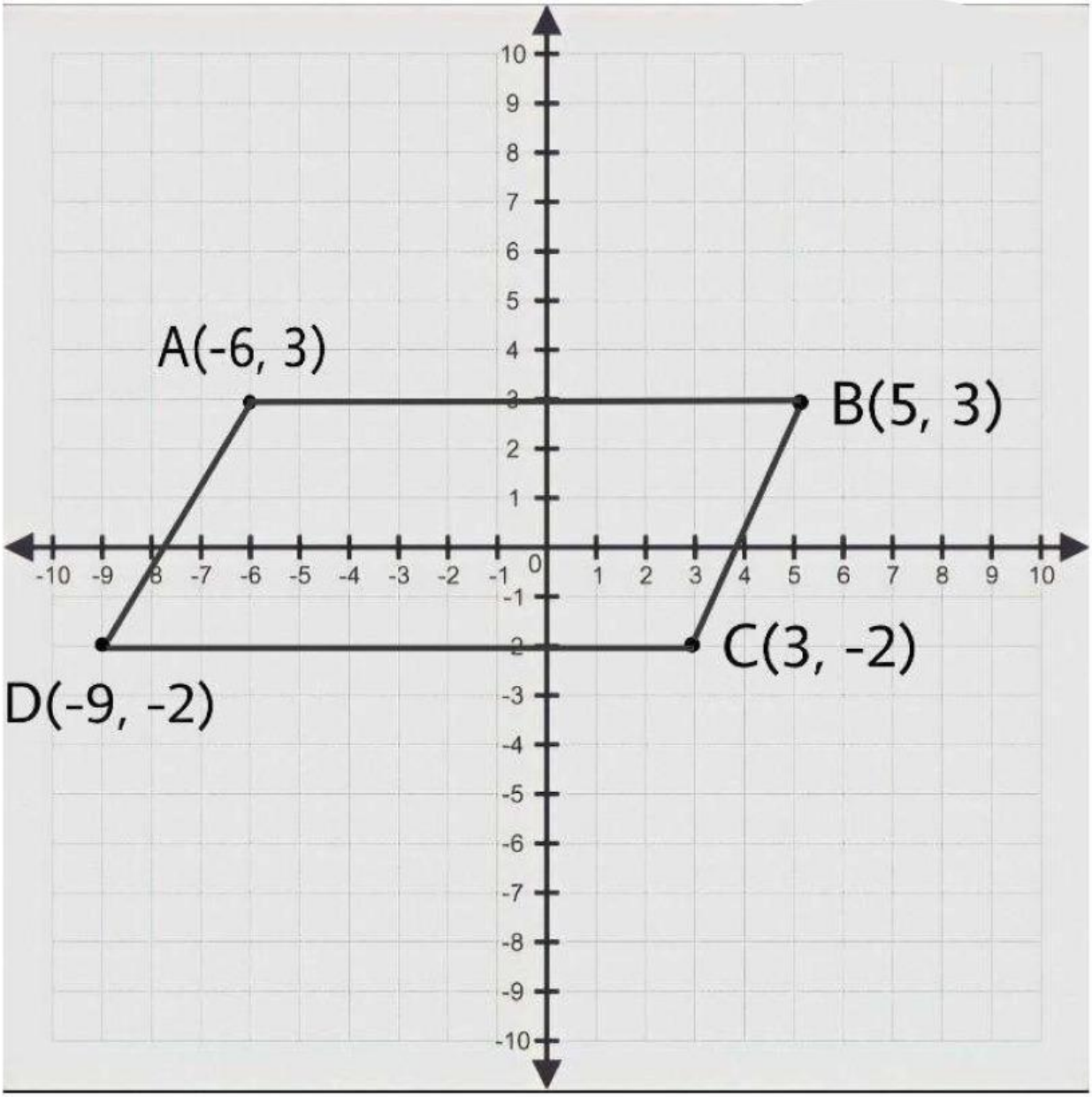

SPEAK

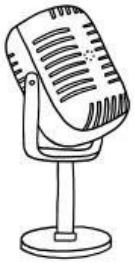

Sebutkan nama Bangun Datar diatas ini dengan tepat

LIVEWORKSHEETS

DRAG AND DROP

KODING POSISI BENDA (TITIK KOORDINAT)

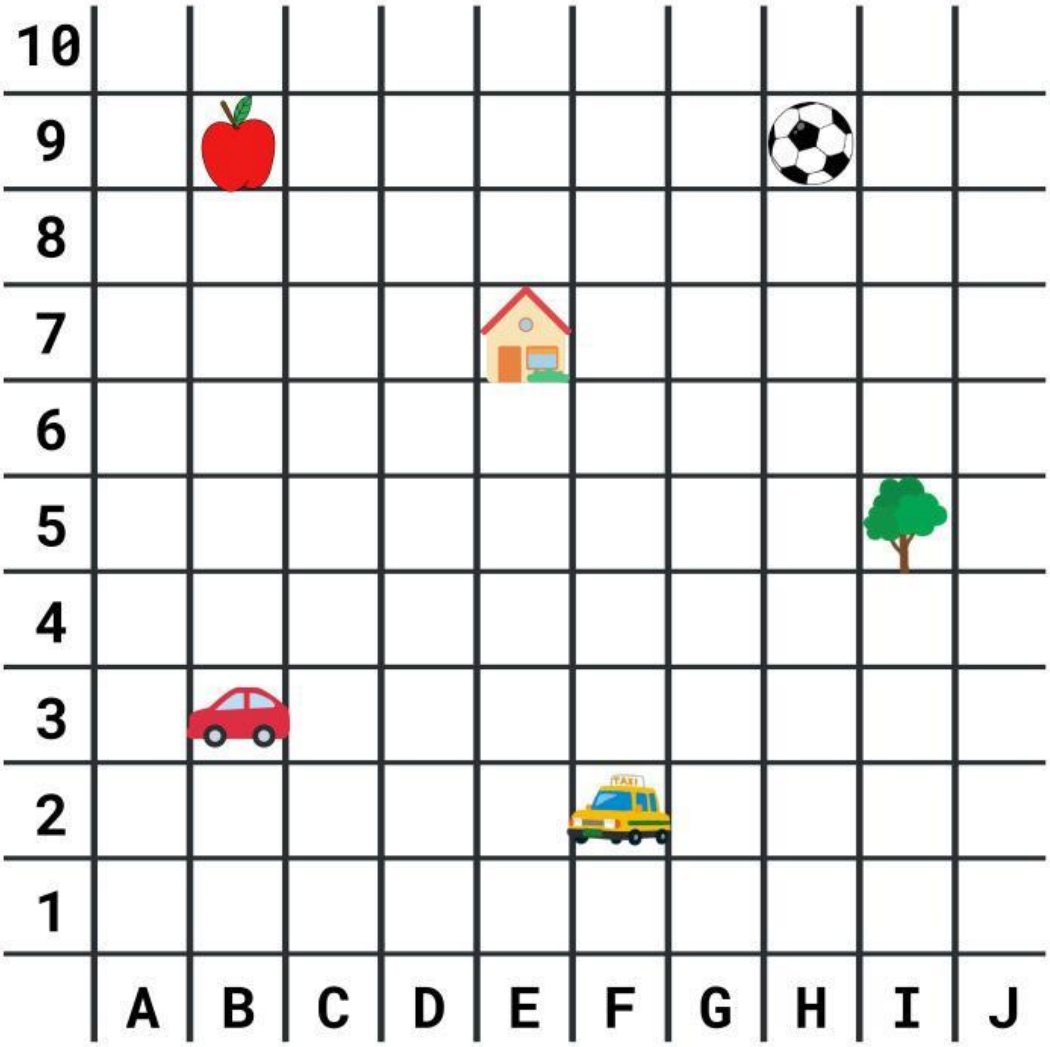

Tentukan posisi atau koordinat objek sesuai kolom!

	(E , 7)		(F , 2)		(B , 3)
	(H , 9)		(B , 9)		(I , 5)

LIVEWORKSHEETS

JOIN AND ARROW

Menentukan Posisi Benda

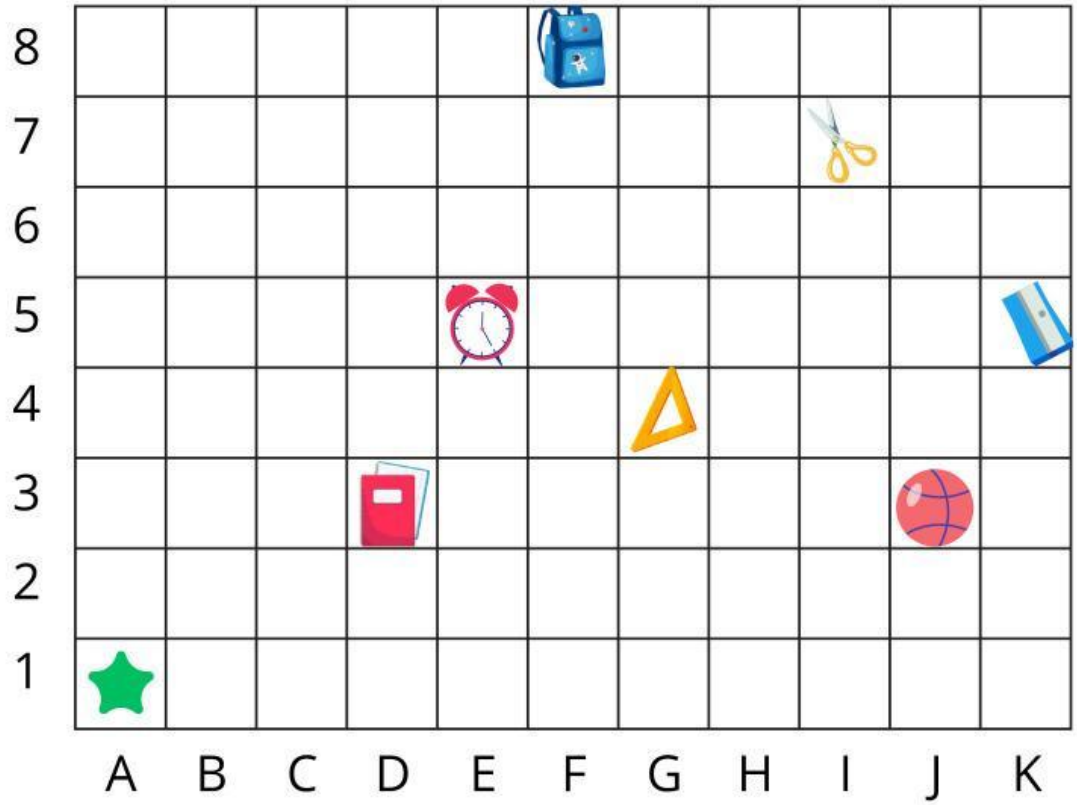

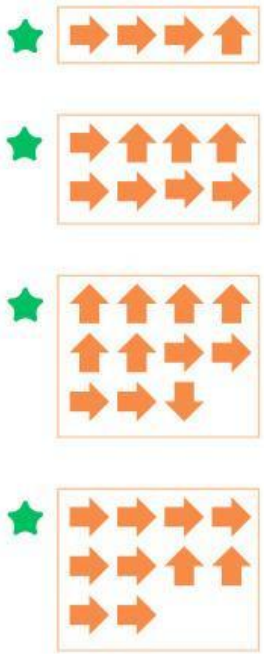

Tuliskan nama benda pada grafik berikut sesuai arah langkah dimulai dari tanda bintang hijau!

Penggaris

Alarm

Rautan

Buku

Tas

Bola Basket

LIVEWORKSHEETS