Nama : Kelas : Tanggal :

BELAJAR BERHITUNG

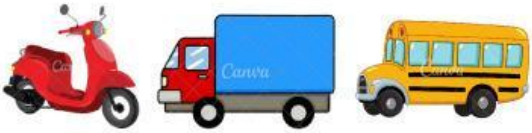

Hitunglah jumlah kendaraan di bawah dengan benar!

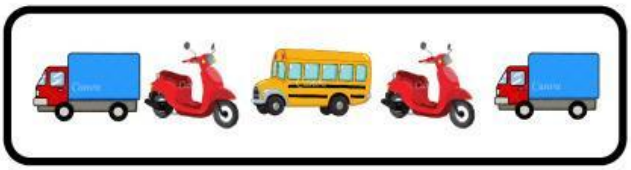	2	2	1
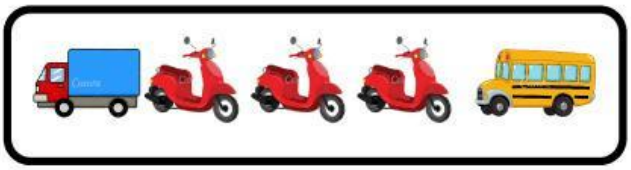			
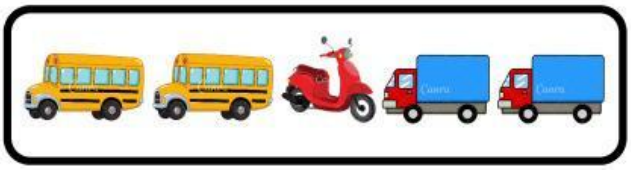			
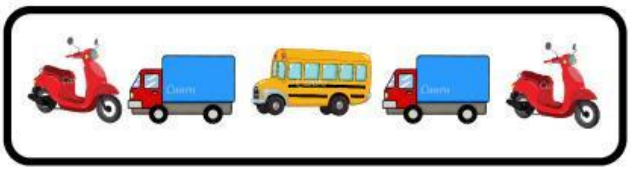			
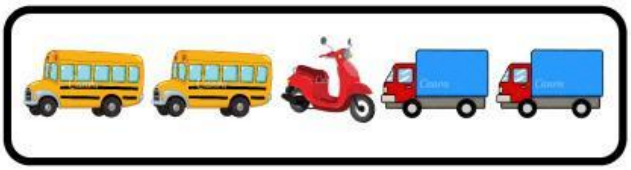			
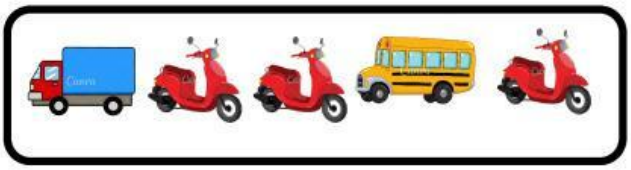			
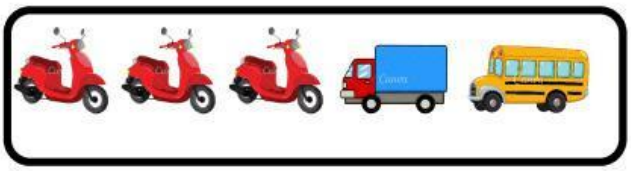			

LIVEWORKSHEETS

LENGKAPI NOMORNYA

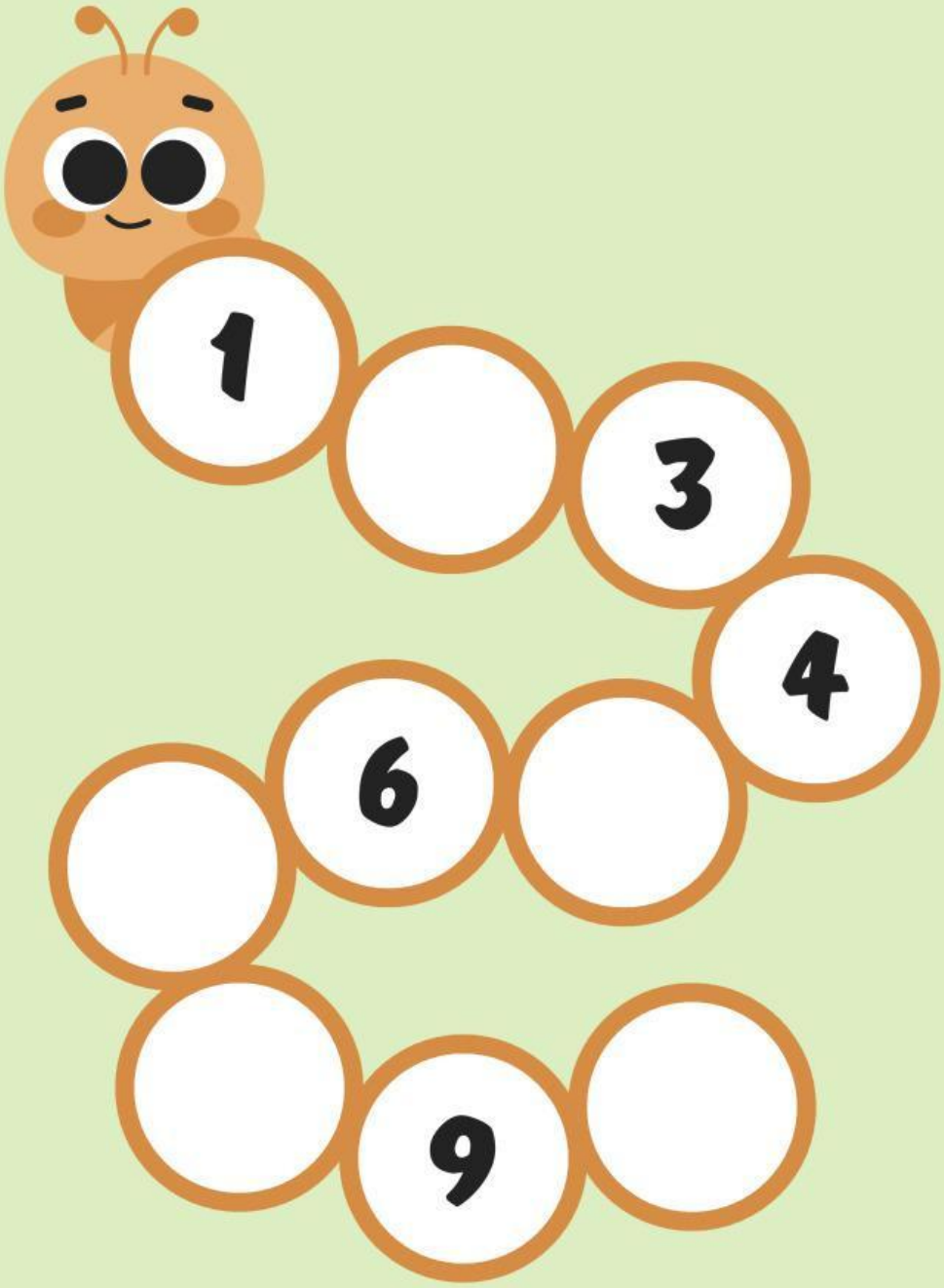

Lengkapilah urutan nomor pada ulat ini!

LIVEWORKSHEETS

LENGKAPI NOMORNYA

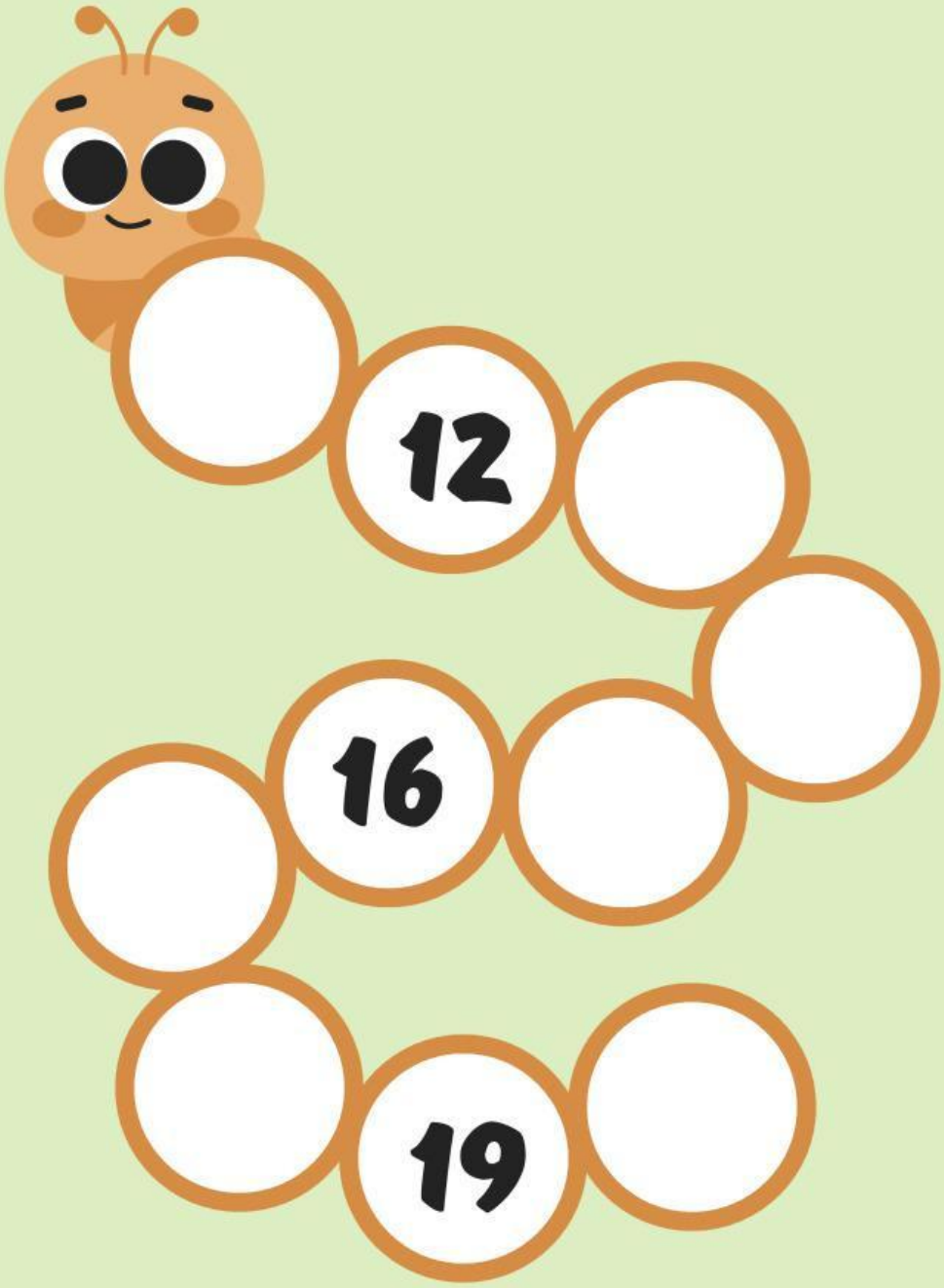

Lengkapilah urutan nomor pada ulat ini!

LIVEWORKSHEETS

LENGKAPI NOMORNYA

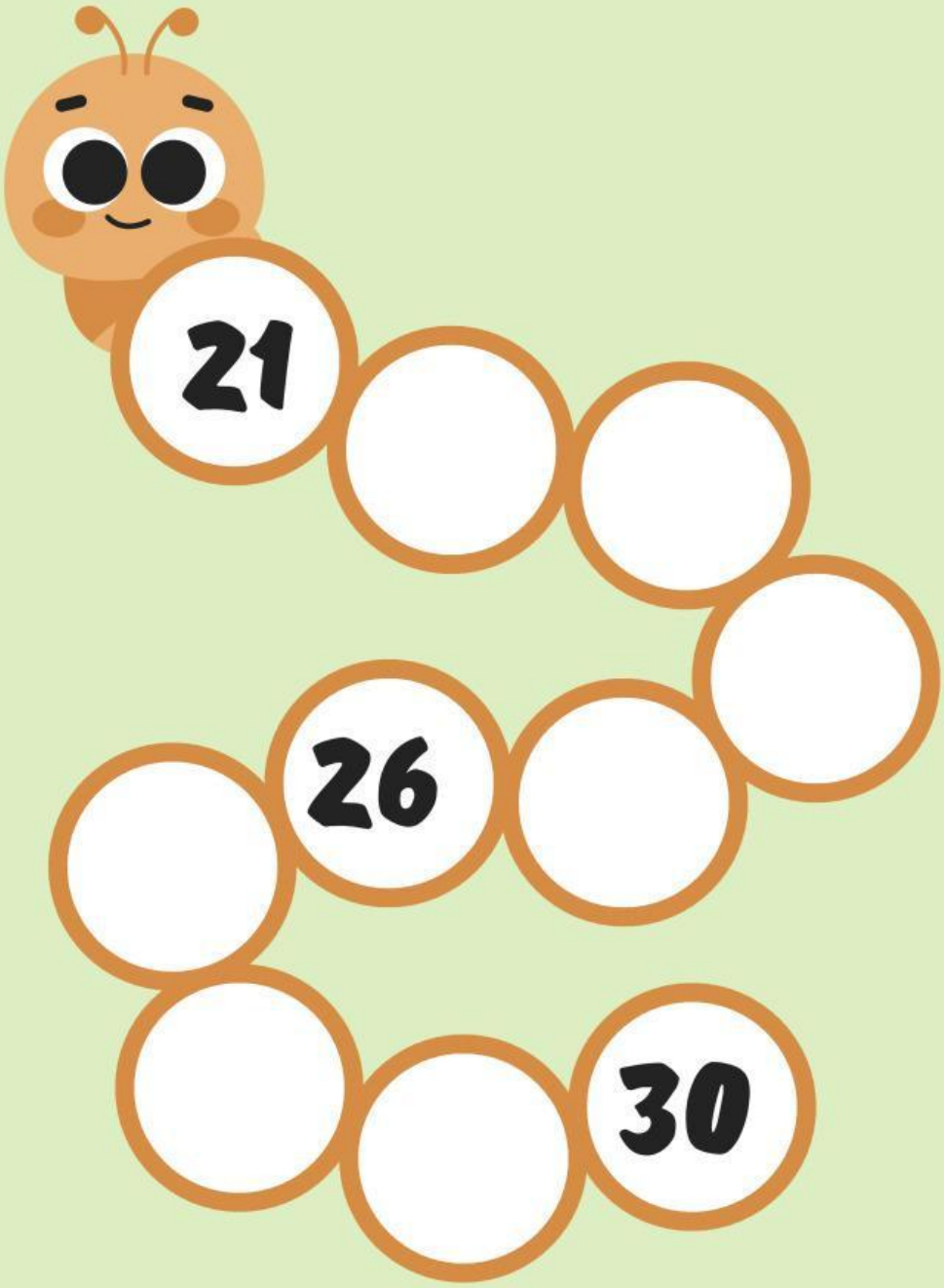

Lengkapilah urutan nomor pada ulat ini!

LIVEWORKSHEETS

temukan pasangan yang tepat

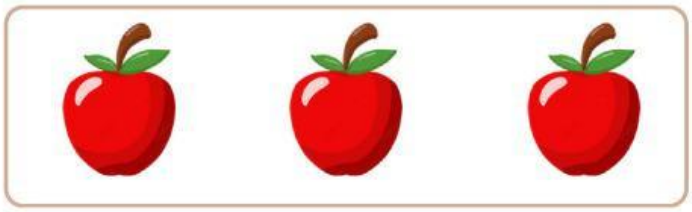

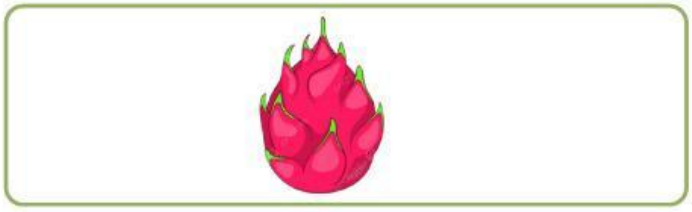

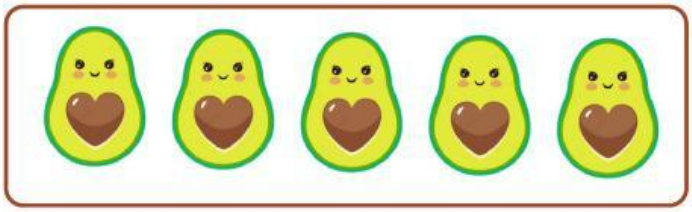

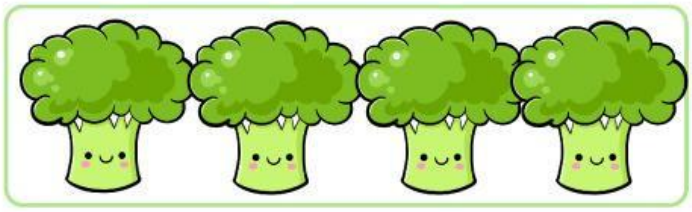

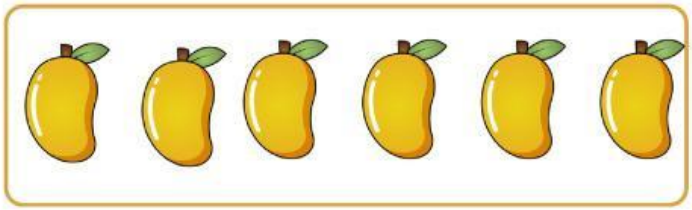

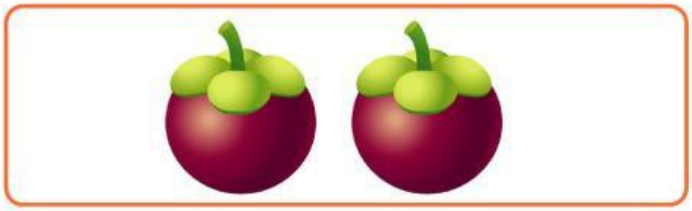

Hitung setiap hewan dalam kotak,
kemudian tarik garis jawaban angka yang benar!

5

3

1

6

2

4

LIVEWORKSHEETS

temukan pasangan yang tepat

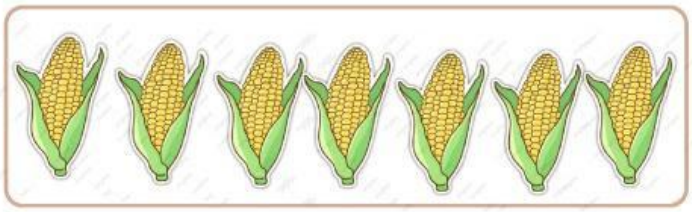

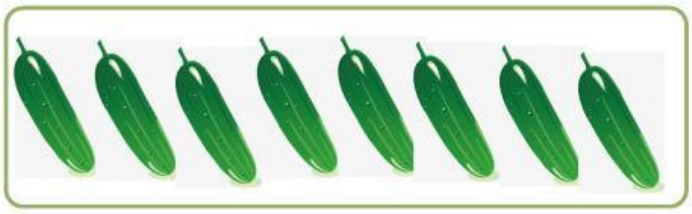

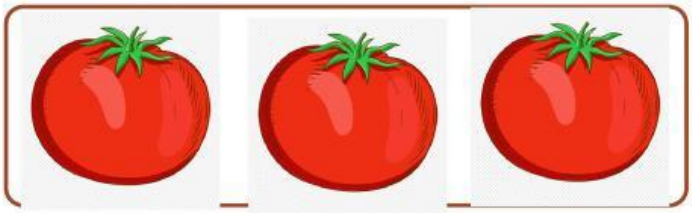

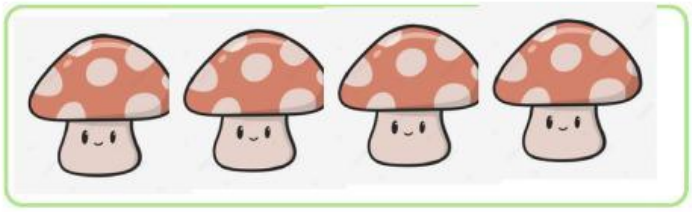

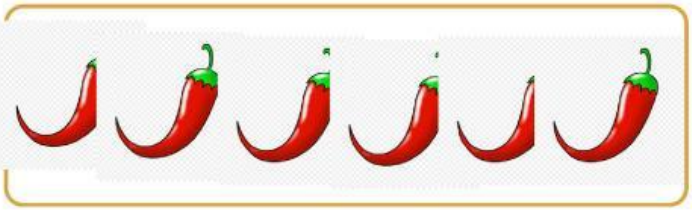

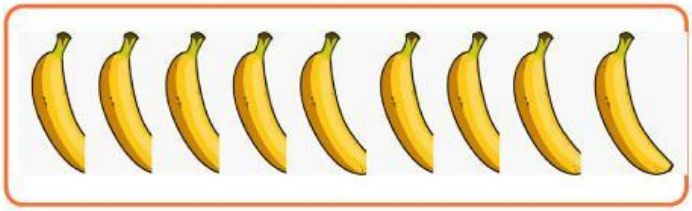

Hitung setiap hewan dalam kotak,
kemudian tarik garis jawaban angka yang benar!

3

8

4

7

9

6

LIVEWORKSHEETS

mendengarkan

Suara ini menyebutkan angaka berapa ?

	9	11	13
	2	10	4
	1	5	7

LIVEWORKSHEETS

UCAPKAN HASIL TAMBAHASAAN INI

5 + 2 =

5 + 4 =

5 + 5 =

LIVEWORKSHEETS

UCAPKAN HASIL TAMBAHASAN INI

7 + 2 =

4 + 2 =

1 + 6 =

LIVEWORKSHEETS

Ada berapa banyak?

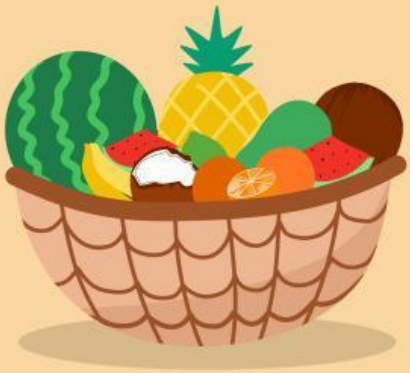

Lingkari angka sesuai dengan jumlah sayur dan buah yang kamu lihat

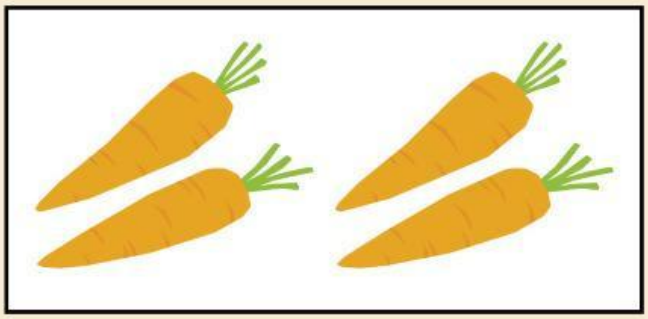

1 2 4

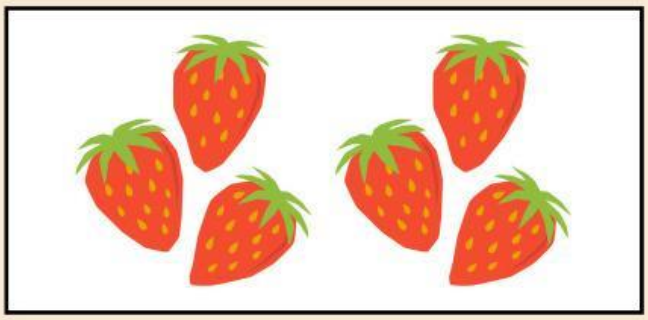

3 2 6

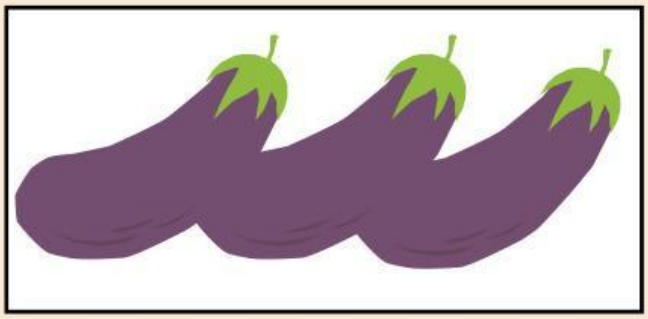

2 3 8

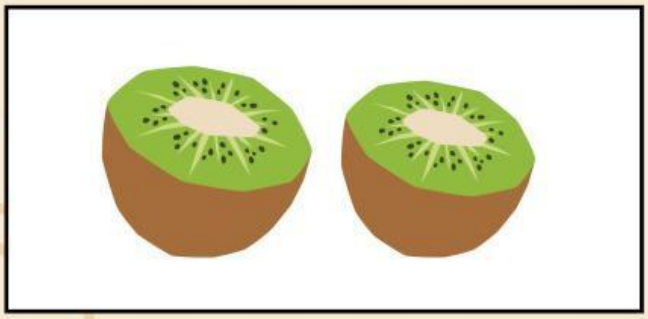

3 4 2

LIVEWORKSHEETS

Ada berapa banyak?

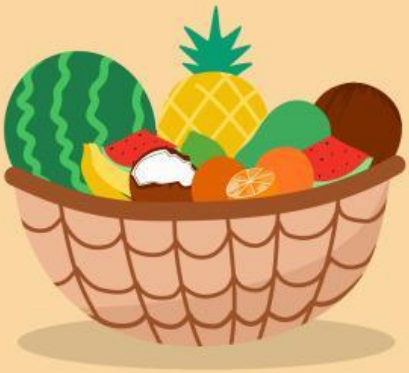

Lingkari angka sesuai dengan jumlah sayur dan buah yang kamu lihat

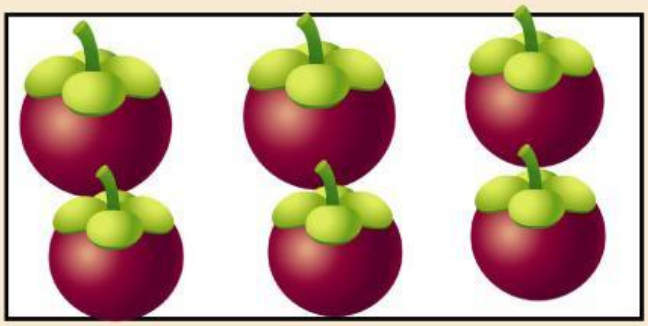

3 5 6

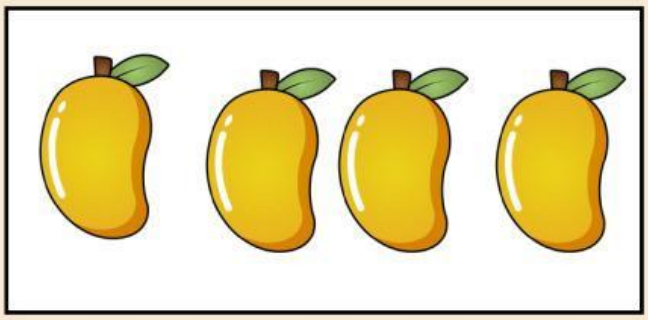

3 4 6

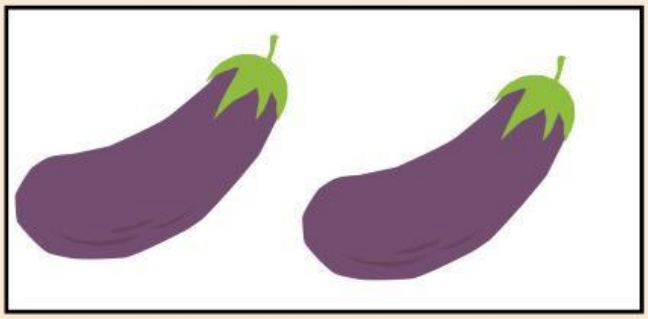

2 3 8

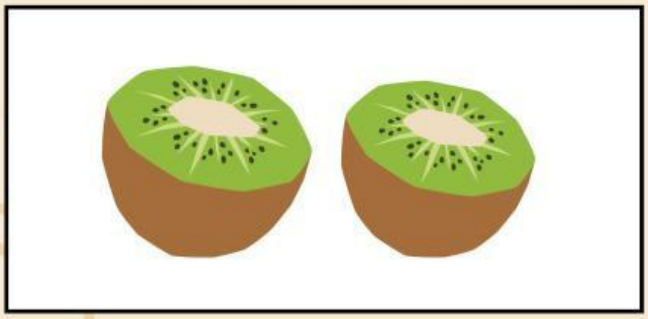

3 4 2

LIVEWORKSHEETS

Ada berapa banyak?

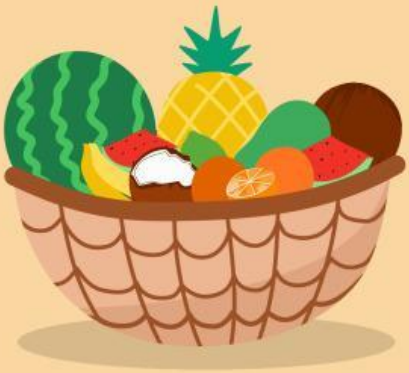

Lingkari angka sesuai dengan jumlah sayur dan buah yang kamu lihat

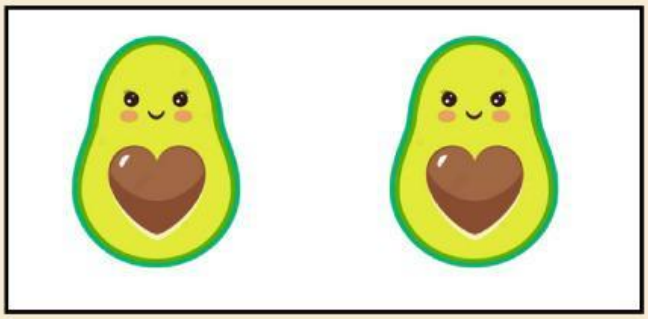

1 2 3

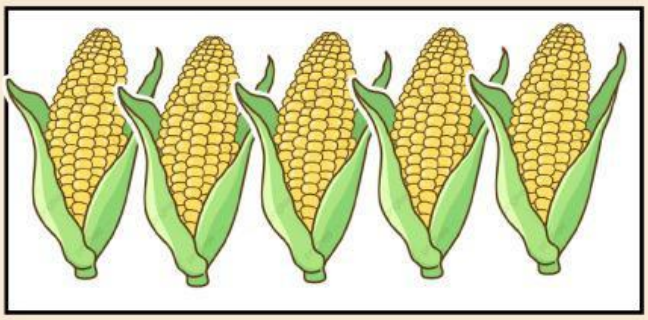

3 5 6

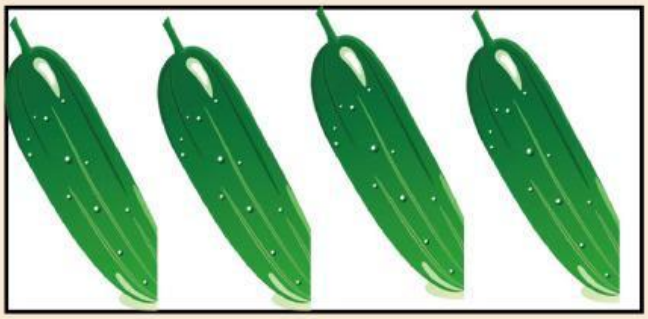

2 3 4

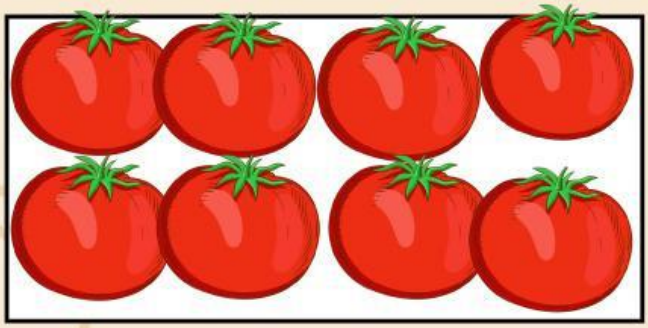

3 4 8

LIVEWORKSHEETS

Ada berapa banyak?

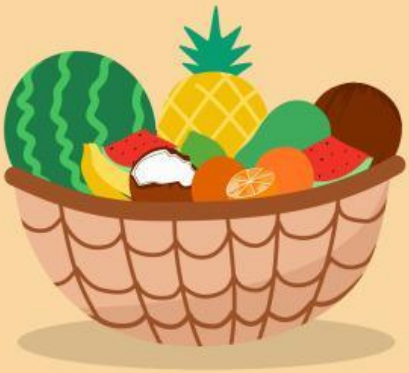

Lingkari angka sesuai dengan jumlah sayur dan buah yang kamu lihat

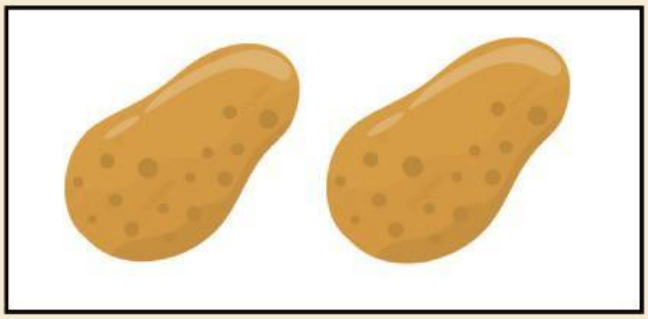

1 2 5

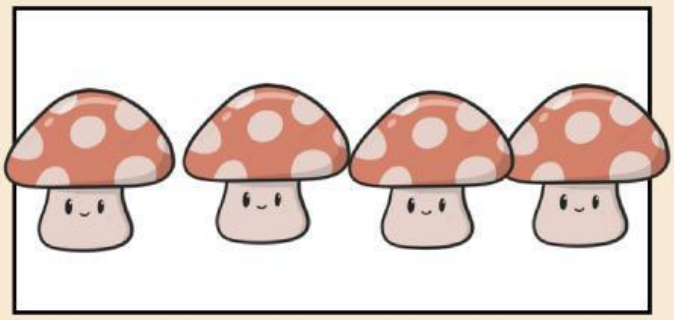

4 2 6

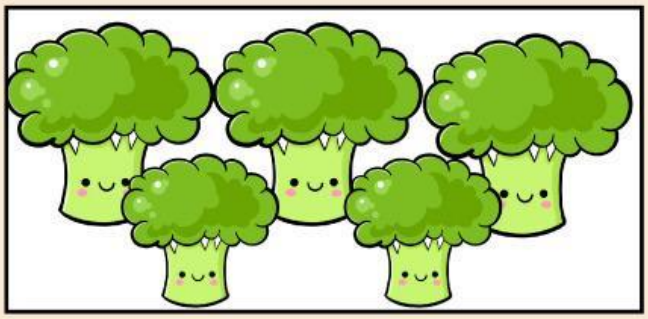

2 5 8

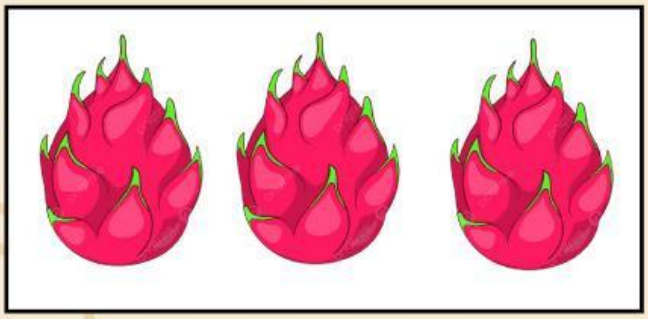

3 4 2

LIVEWORKSHEETS