Good Seed Christian Bilingual School and Institute

Examen de Computación Segundo Grado
I Parcial

Miss Yarleny Pérez

Nombre: _____ **Fecha:** **22 de octubre 2024**

1.

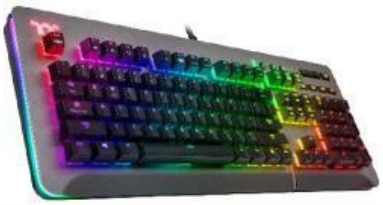

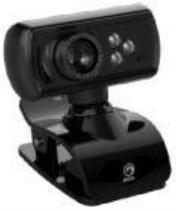

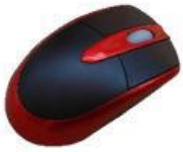

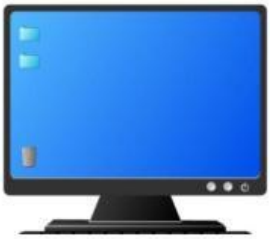

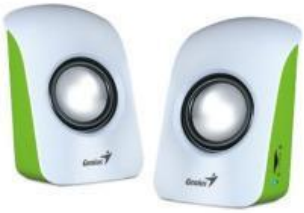

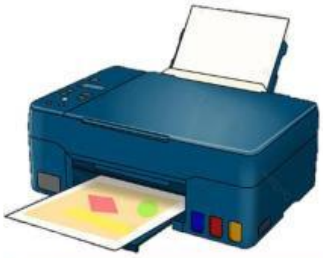

Escriba el nombre de las siguientes imágenes partes de la computadora.

Valor 5

Segundo Grado

LIVEWORKSHEETS

Valor 5

2.

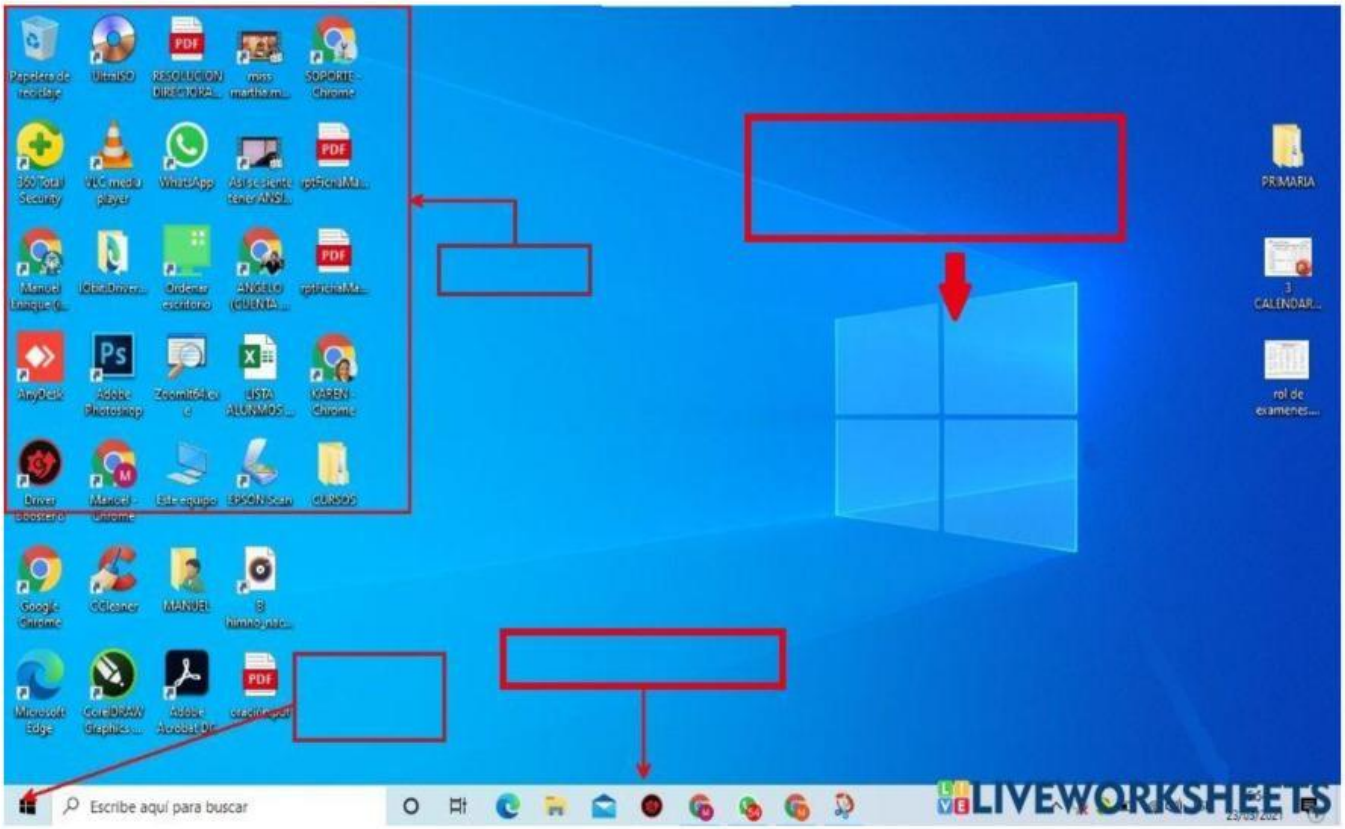

Coloque las partes del escritorio donde corresponden.

Fondo de Pantalla o Wallpaper

Botón de Inicio

Barra de Tareas

Iconos

Segundo Grado

LIVEWORKSHEETS

Valor 5

3.

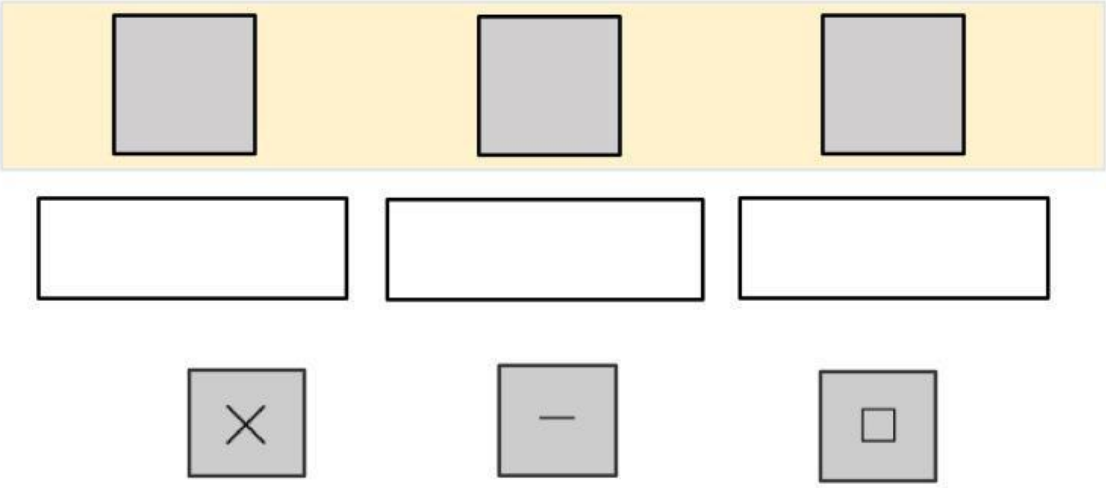

Coloque los iconos y escriba el nombre de los siguientes botones en orden.

Valor 5

4.

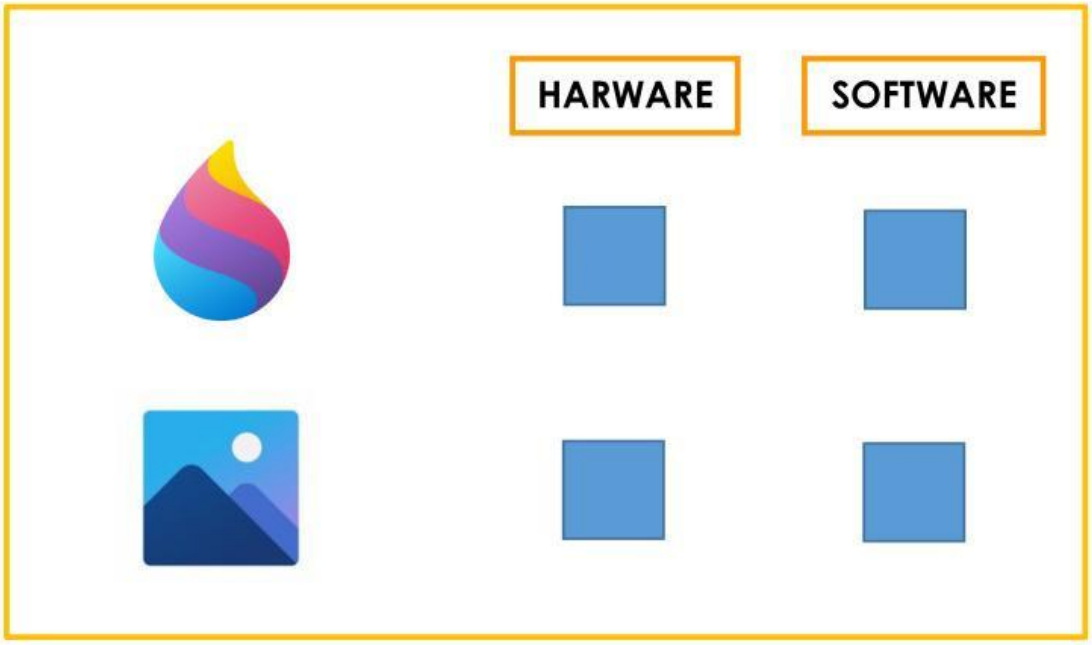

Identifique cuales de los componentes son Hardware y cuales con Software.

LIVEWORKSHEETS

	HARWARE	SOFTWARE
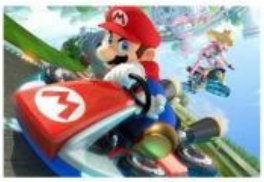		
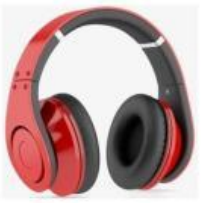		
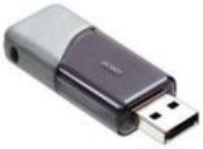		
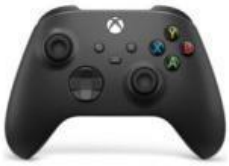		

Segundo Grado

LIVEWORKSHEETS

Valor 5

5.

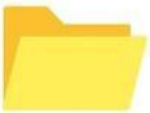

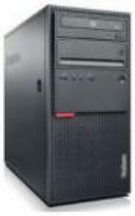

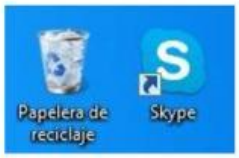

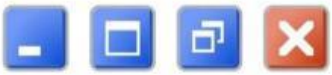

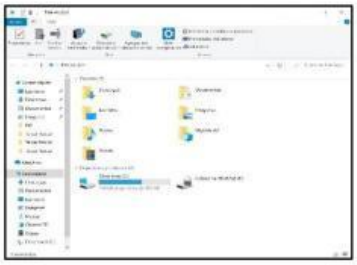

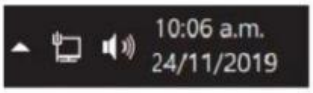

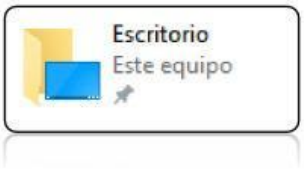

Seleccione a la que pertenece cada una.

ICONOS

VENTANA

HORA FECHA

HARWARE

CARPETA

SOFTWARE

BOTONES

Segundo Grado

LIVEWORKSHEETS