Suma las frutas y verduras

Instrucciones: Resuelve correctamente las siguientes operaciones. Usa el ejemplo como referencia.

1

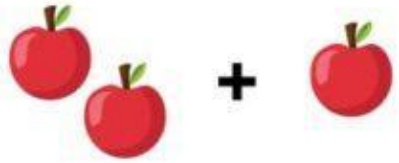

2 + 1 = 3

2

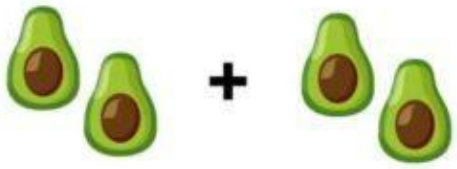

___ + ___ = ___

3

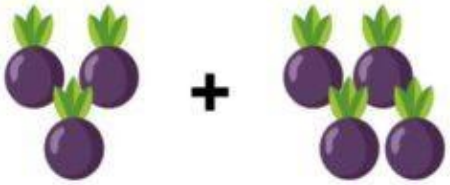

___ + ___ = ___

4

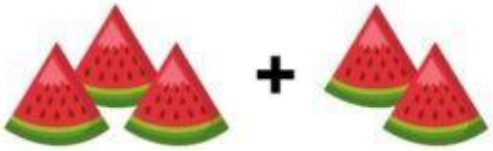

___ + ___ = ___

5

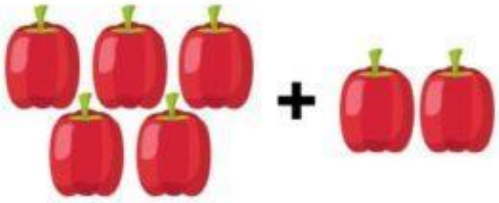

___ + ___ = ___

6

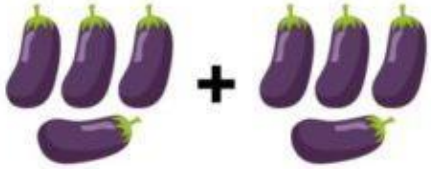

___ + ___ = ___

7

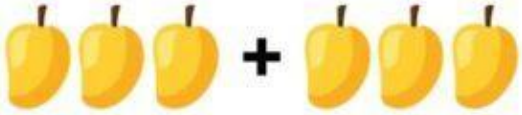

___ + ___ = ___

8

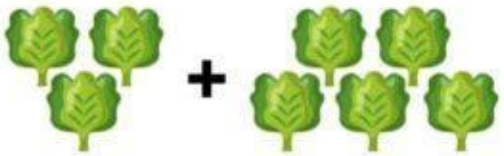

___ + ___ = ___

Imprime este archivo solo si es necesario. Si lo haces, procura utilizar papel reciclado.

LIVEWORKSHEETS