LKPD

Penjumlahan yang hasilnya sampai 20

Perhatikan Video Berikut !

YouTube

Perhatikan Materi Presentasi Berikut !

.PPTX

LIVEWORKSHEETS

Kelompok : _____

Pejumlahan 1-20

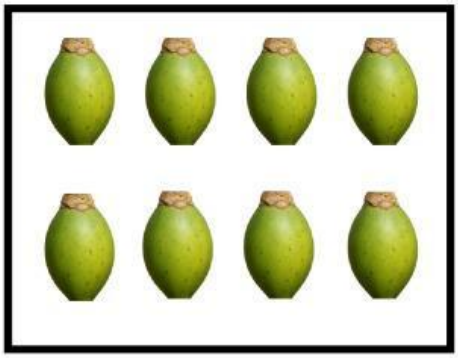

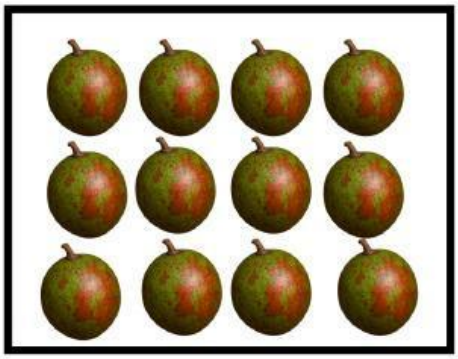

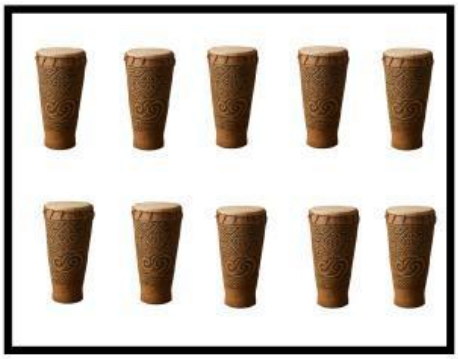

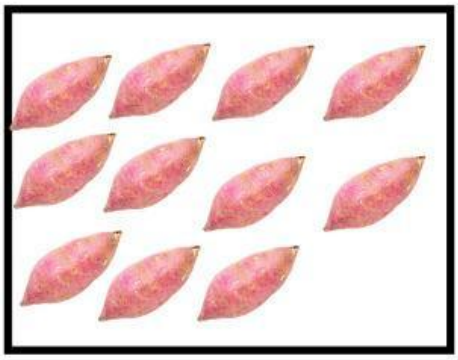

Hubungkanlah dengan garis jumlah gambar yang sama banyaknya dengan hasil penjumlahan!

6+5

6+4

5+3

7+5

LIVEWORKSHEETS

Nama:

Kelas:

Menulis Hasil Penjumlahan

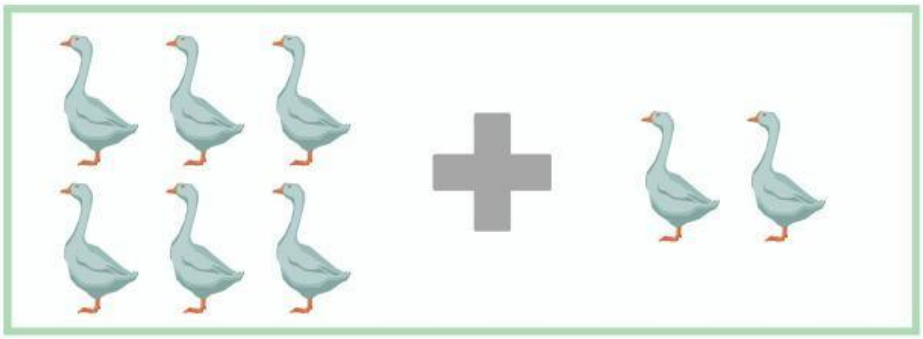

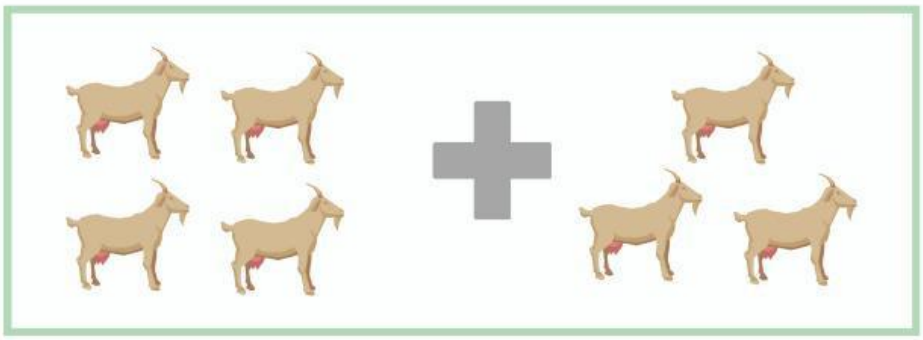

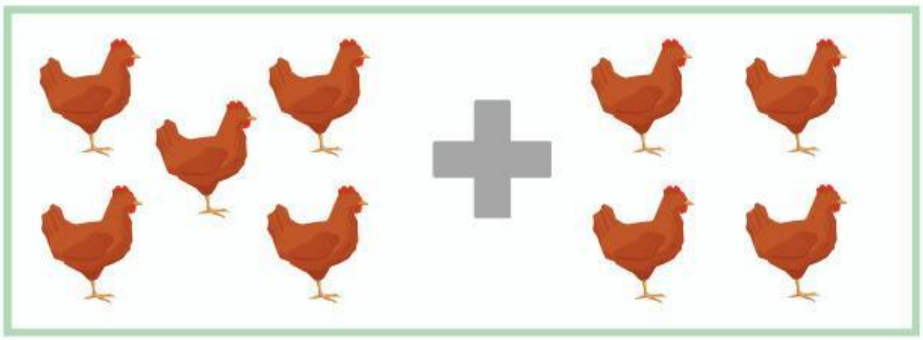

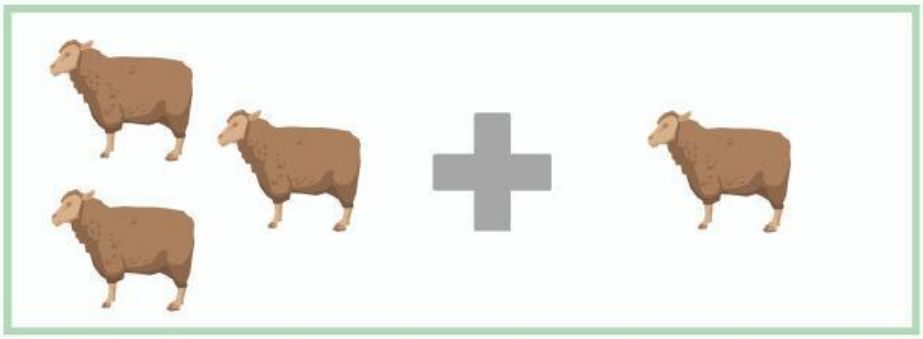

Tulis angKa di dalam KotaK sesuai hasil penjumlahan gambar!

LIVEWORKSHEETS

Nama: Kelas:

Menghitung Banyak Ikan

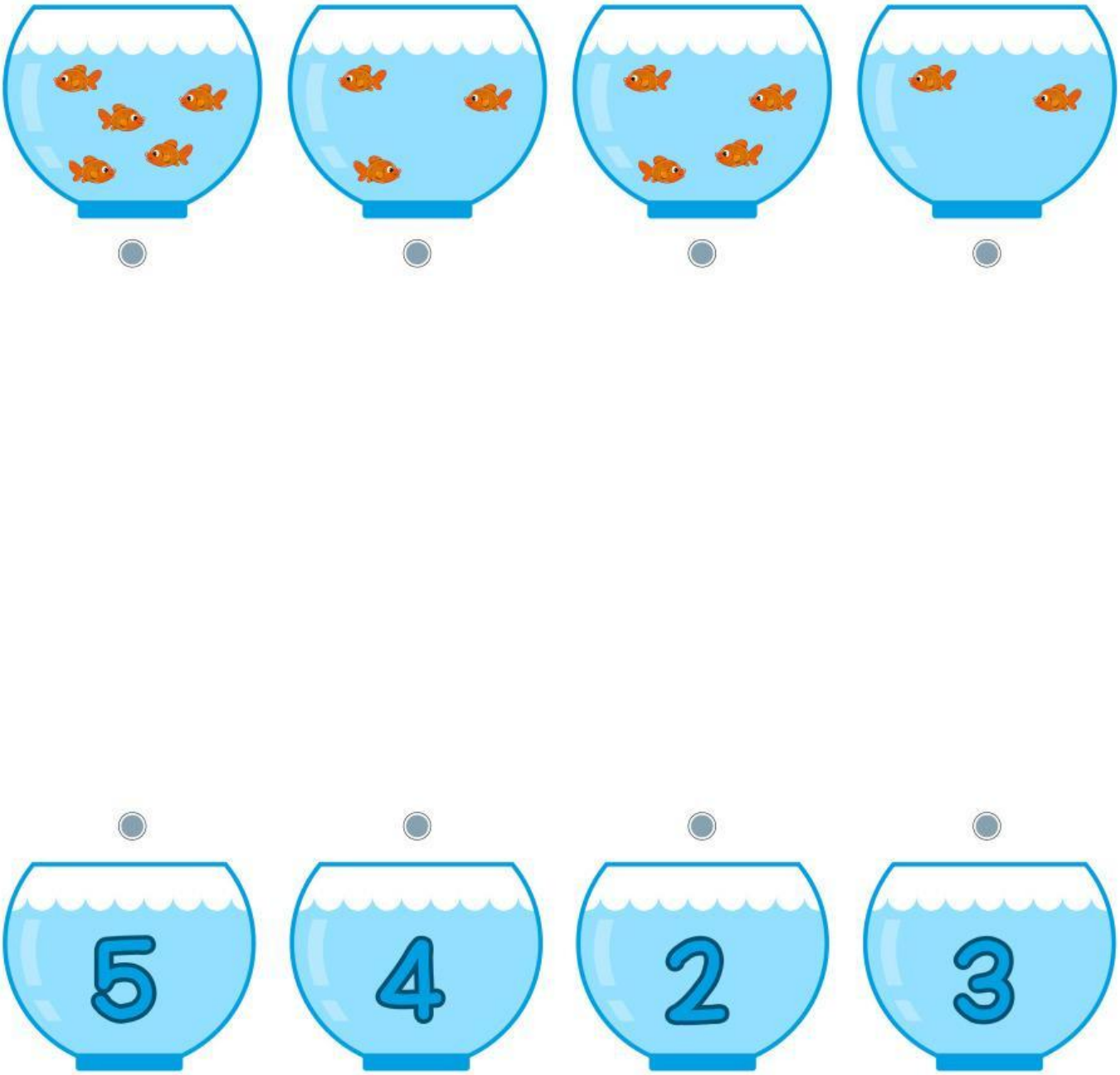

Hitung jumlah ikan di dalam akuarium kemudian hubungkan dengan akuarium berisi angka yang sesuai jumlahnya!

LIVEWORKSHEETS