JARINGAN HEWAN

NAMA :
KELAS :

1.

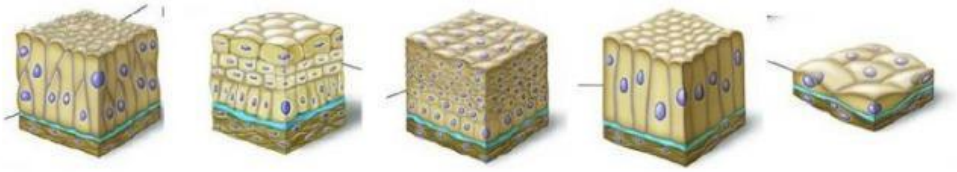

Tentukanlah jenis epitel yang tepat sesuai dengan gambar berikut !

2.

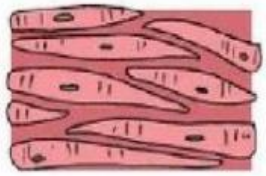

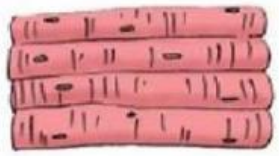

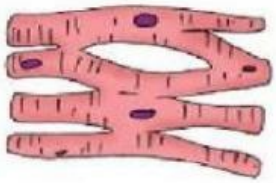

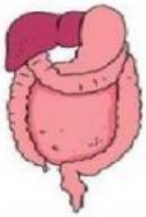

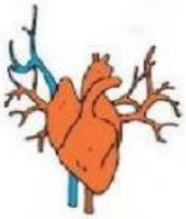

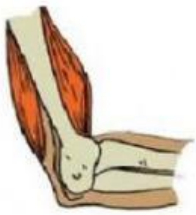

Jodohkanlah jaringan otot berikut sesuai dengan tempat melekatnya dengan tepat !

LIVEWORKSHEETS

3. Tariklah nama bagian nama jaringan dan sel yang sesuai dengan gambar !

Gambar	Nama jaringan	Nama Sel
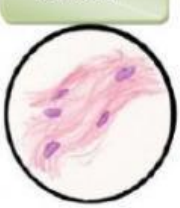		
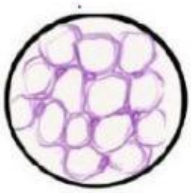		
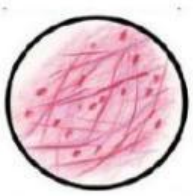		
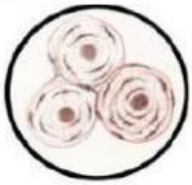		
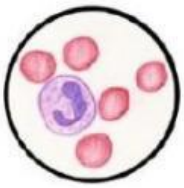		

Adiposa | Tulang | Padat | Darah

Longgar | Lemak | Fibrosit | Osteosit

Eritrosit,Lukosit,Trombosit | Fibrosit

LIVEWORKSHEETS