E - LKPD INFORMATIKA

SMP KELAS VII

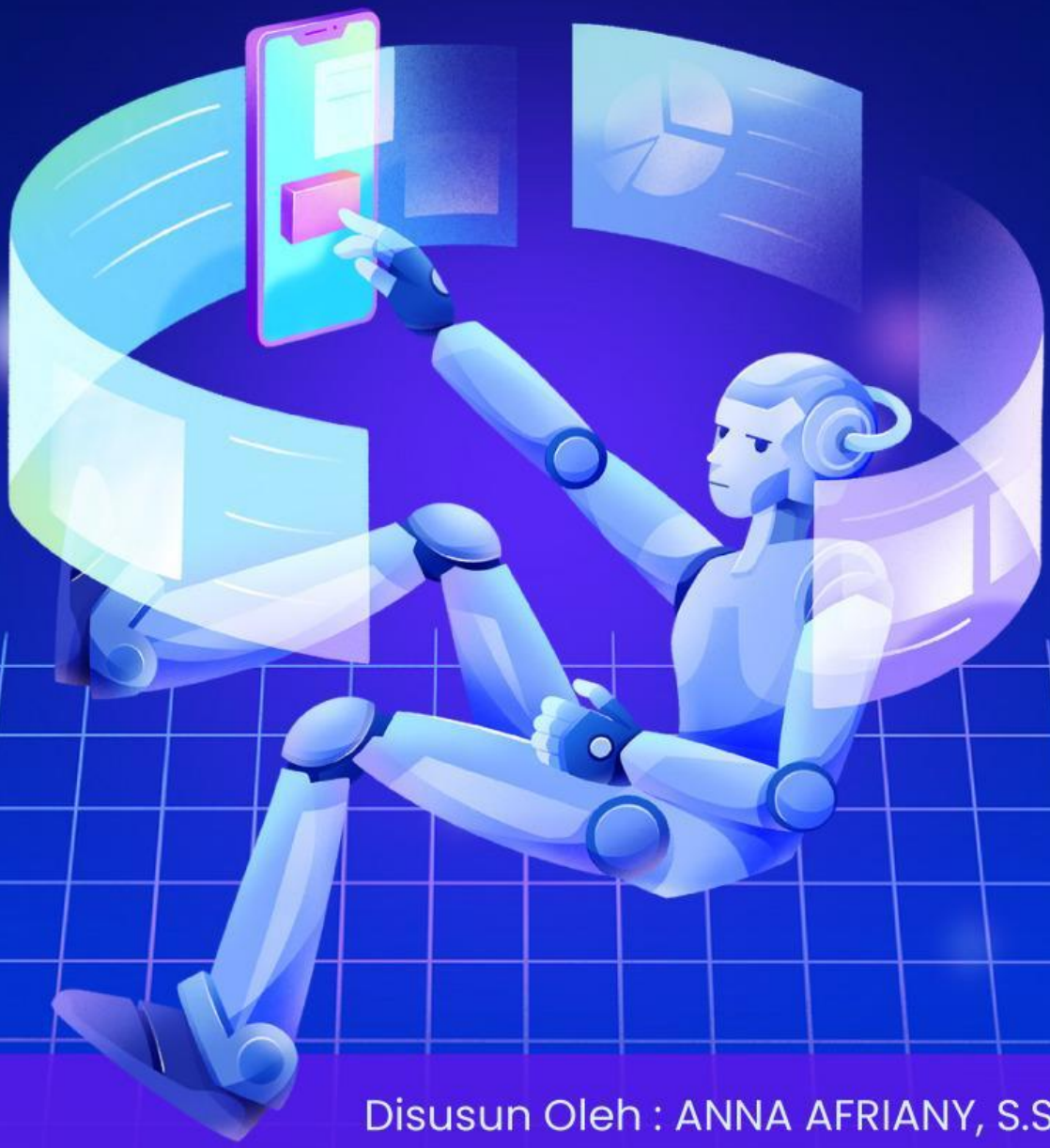

Disusun Oleh : ANNA AFRIANY, S.Si.,Gr

LIVEWORKSHEETS

BERPIKIR KOMPUTASIONAL

Contoh soal :

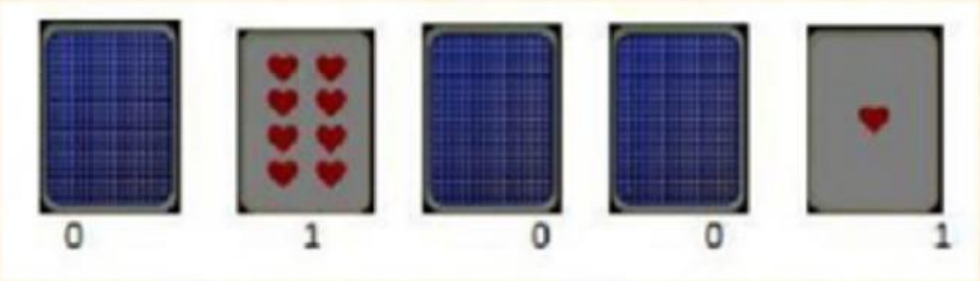

= 9 gambar hati

= 01001 (kode biner)

Tantangan:

1.

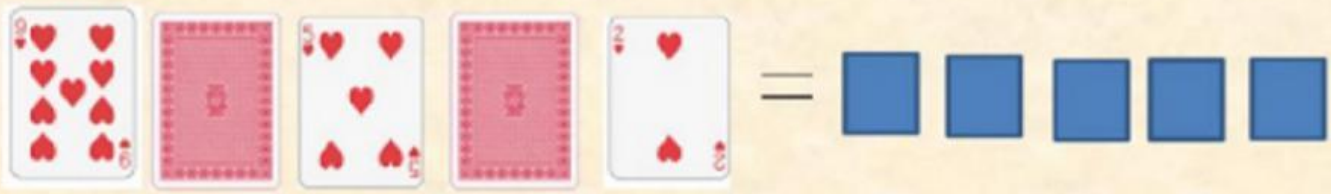

Temukan kode untuk 16 gambar hati.
   Isi kotak kosong disebelah kanannya dengan angka biner

2.

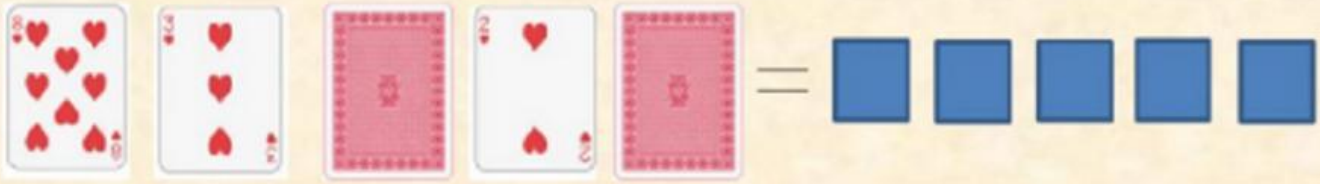

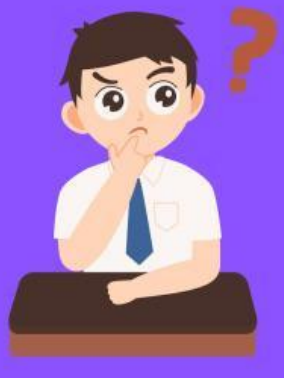

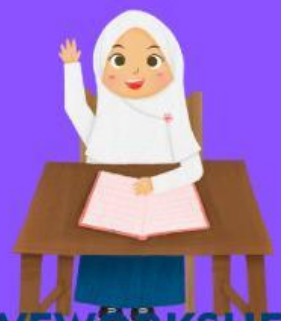

Temukan kode untuk 13 gambar hati.

LIVEWORKSHEETS

3.

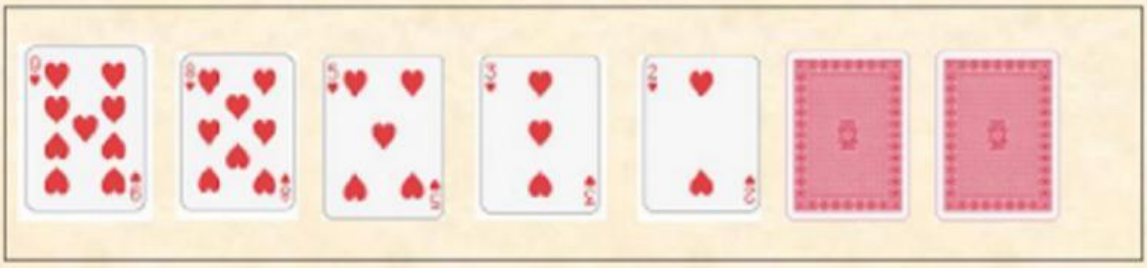

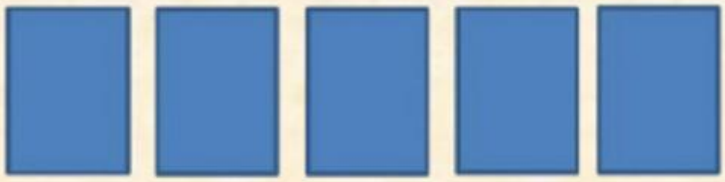

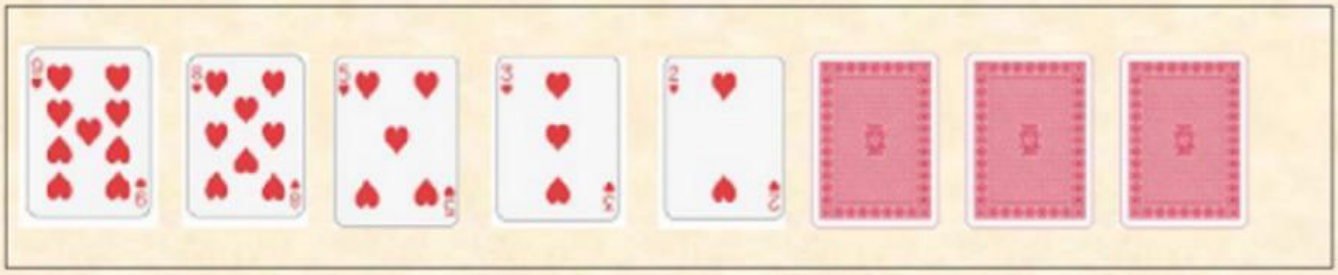

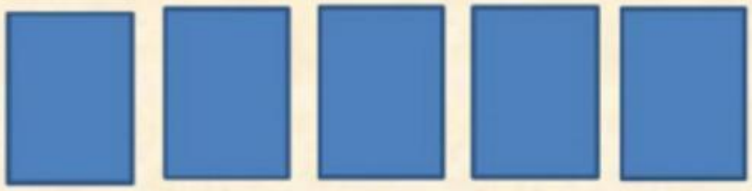

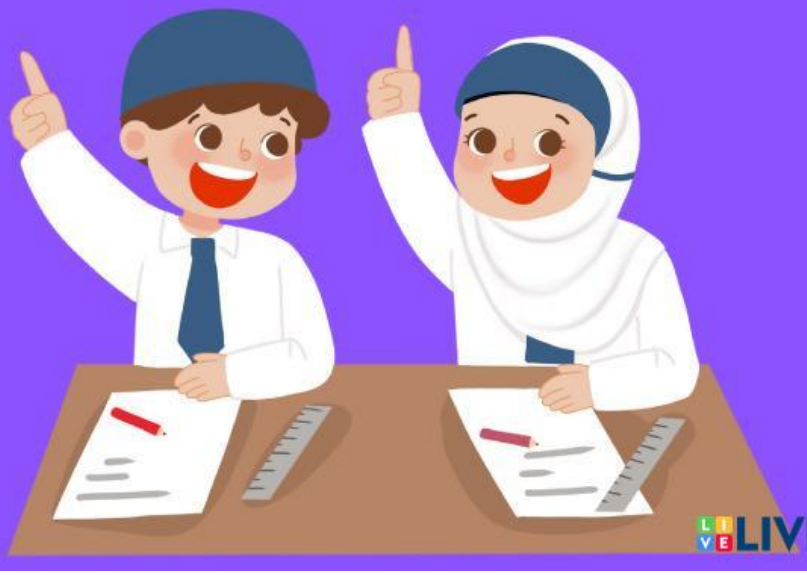

Pasangkan kartu yang tepat untuk mendapatkan kode yang sesuai, urutkan dari kiri berdasarkan nomor terbesar

= 10011

(14 gambar hati)

= 10001

(12 gambar hati)

LIVEWORKSHEETS

4.

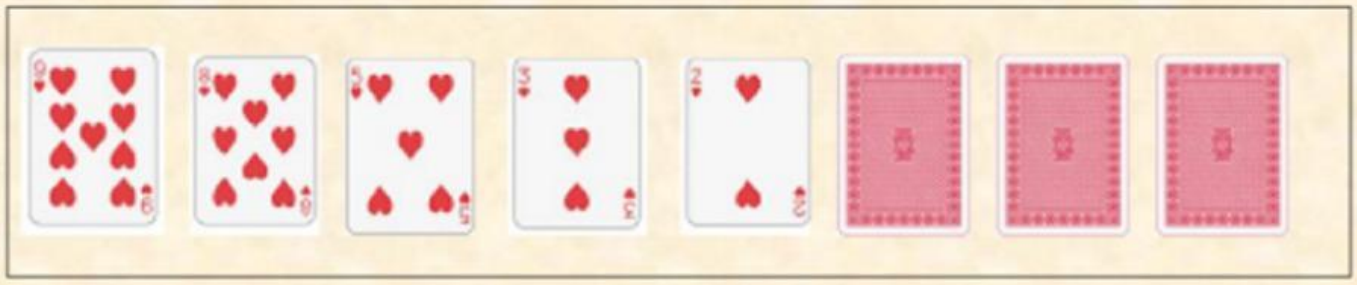

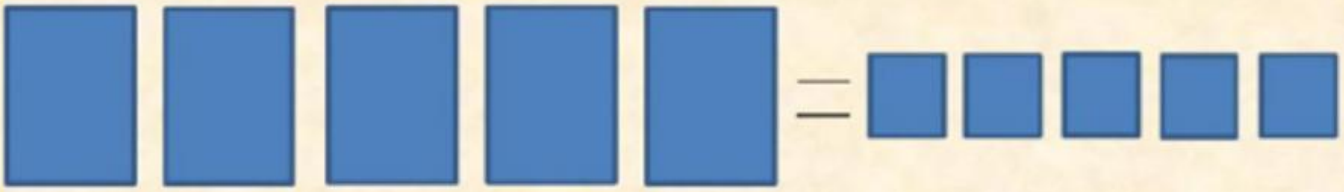

Temukan kode untuk 24 gambar hati

SELAMAT BELAJAR

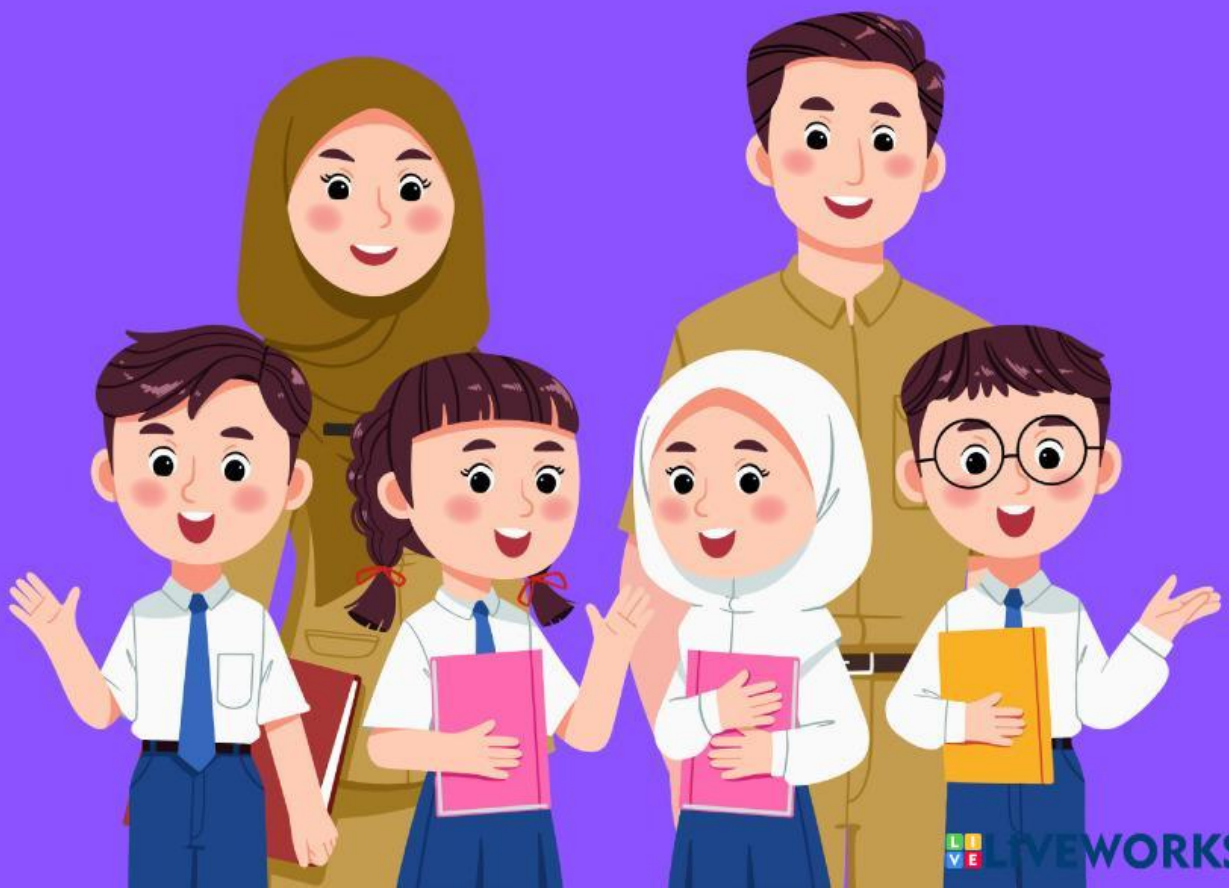

LIVEWORKSHEETS