Observa el valor de las fichas y anota el valor de cada conjunto.

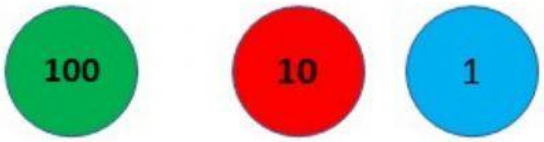


12 fichas azules

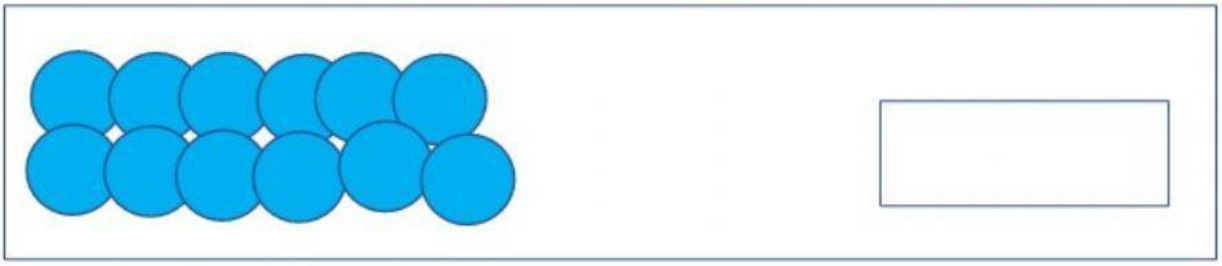

1 verde y 12 azules

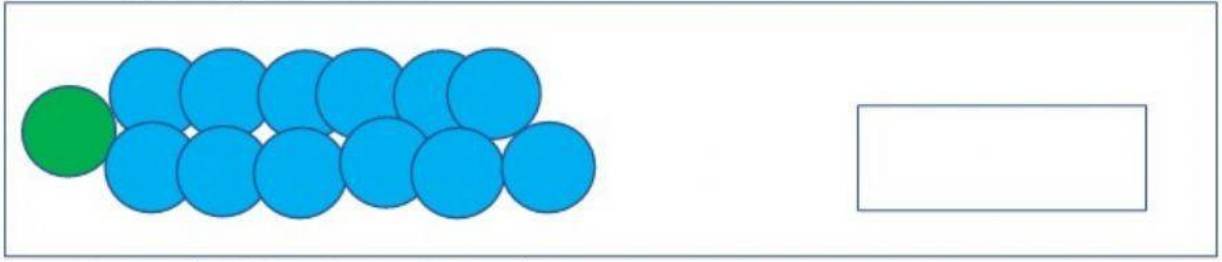

1 verde 12 rojas y 2 azules.

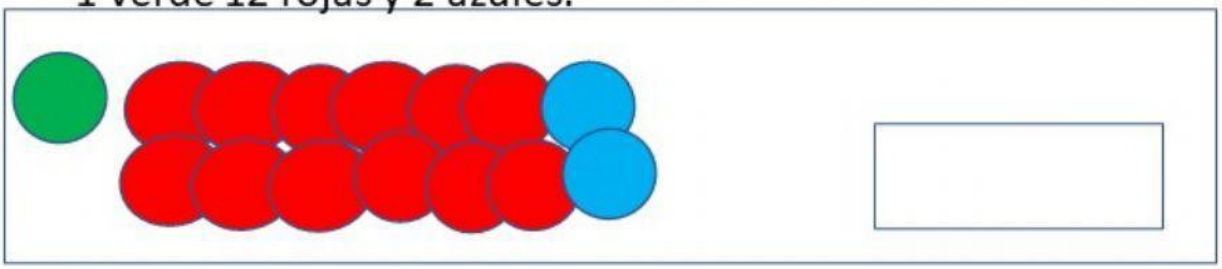

2 verde y 12 rojas y 2 azules

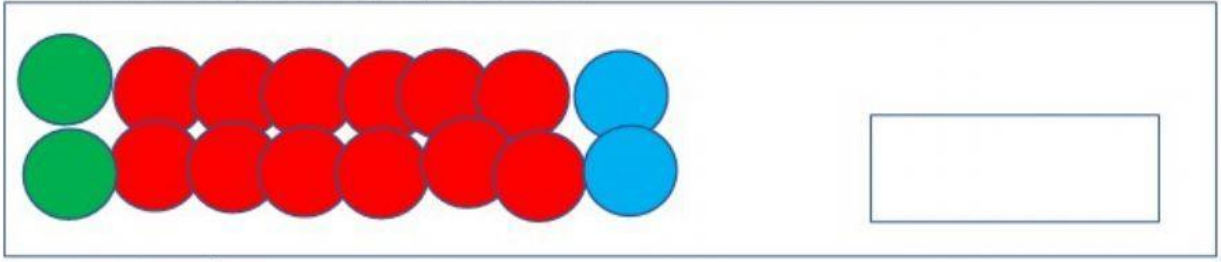

27 azules

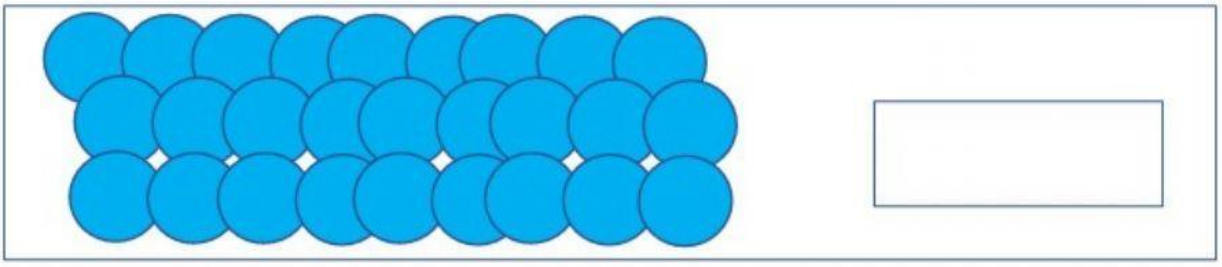

27 rojas

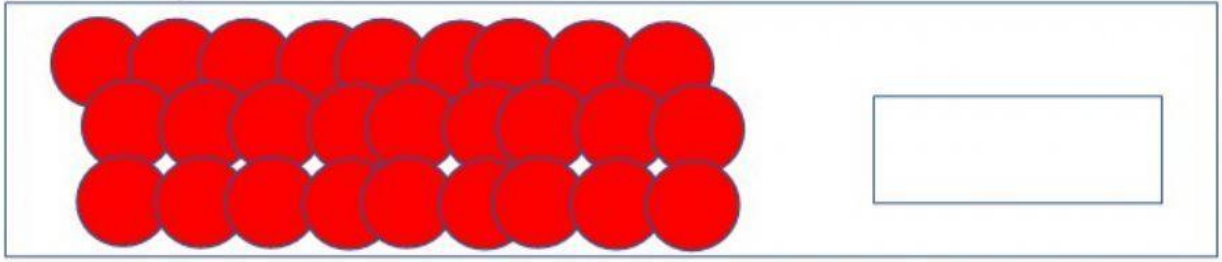

Profa: Laura Pintor Banda

LIVEWORKSHEETS