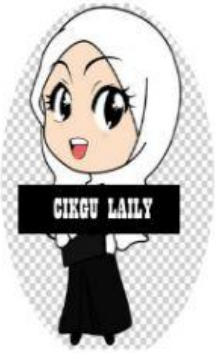

NAMA :..... KELAS : ..... TARIKH : .....

LATIHAN MATEMATIK
3.3 : PECAHAN MUDAH
3.3.1 Mengenal pecahan: (ii. satu perempat)
3.3.2 Mengenal pasti simbol tulisan pecahan: (ii. satu perempat)

ARAHAN : PILIH BENTUK YANG MEWAKILI PECAHAN 1/4

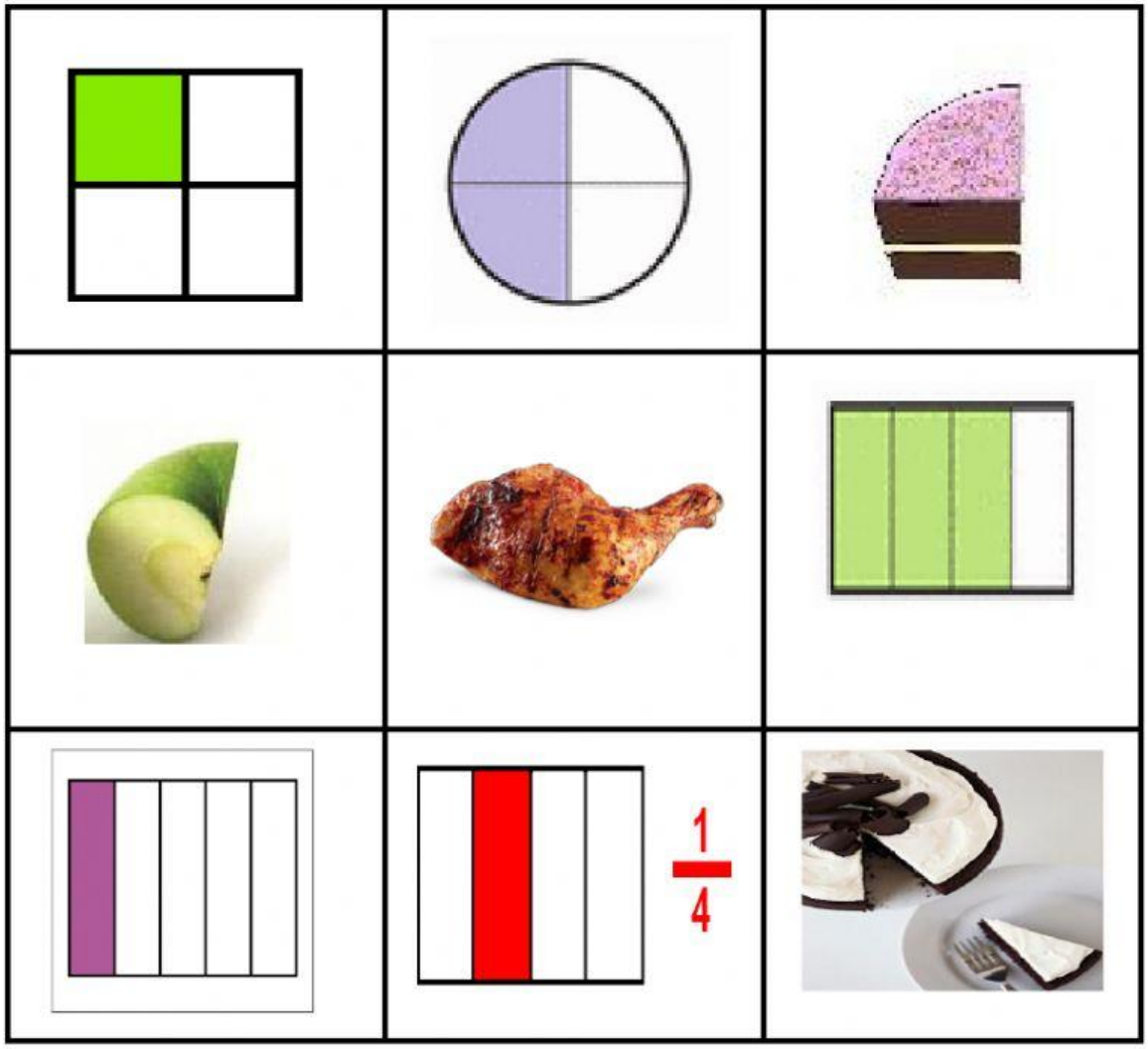

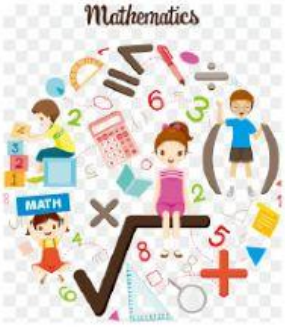

SELAMAT MAJU JAYA

LIVEWORKSHEETS