TALLER DE MATEMÁTICA

SUMAS

GRADO PRIMERO E

NOMBRE: _____

SUMAS

ESCRIBE EN EL RECUADRO LA CANTIDAD QUE SUMAN LOS OBJETOS...

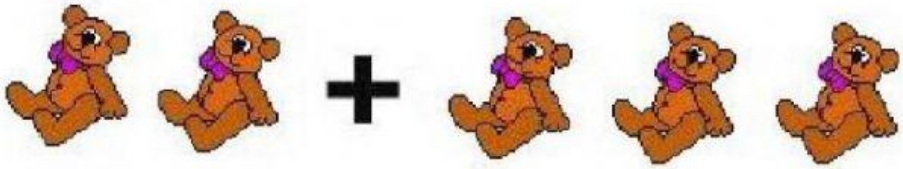	
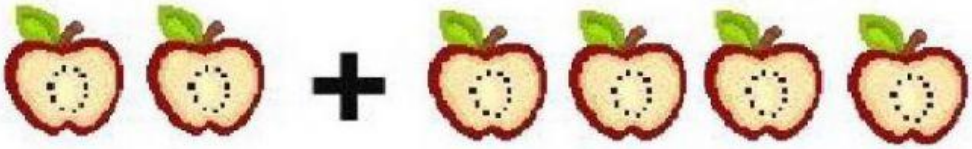	
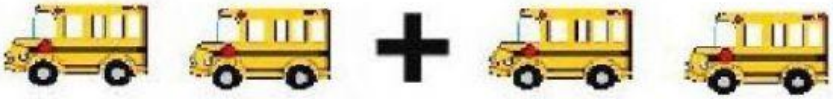	
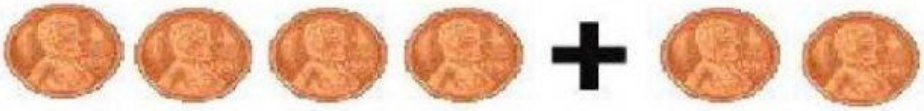	
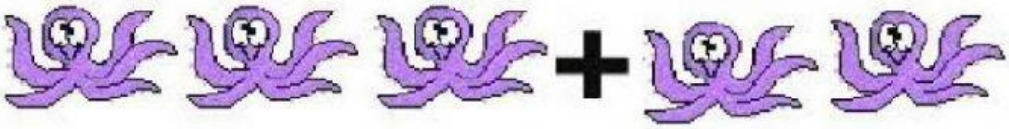	
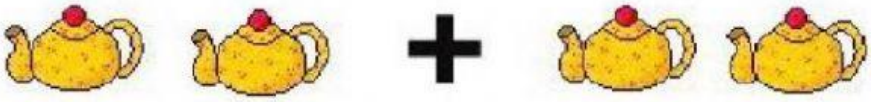	

LIVEWORKSHEETS