LKPD

Ilmu Pengetahuan Alam

Tema: Sistem Pencernaan Manusia

Nama: _____

Kelas: _____

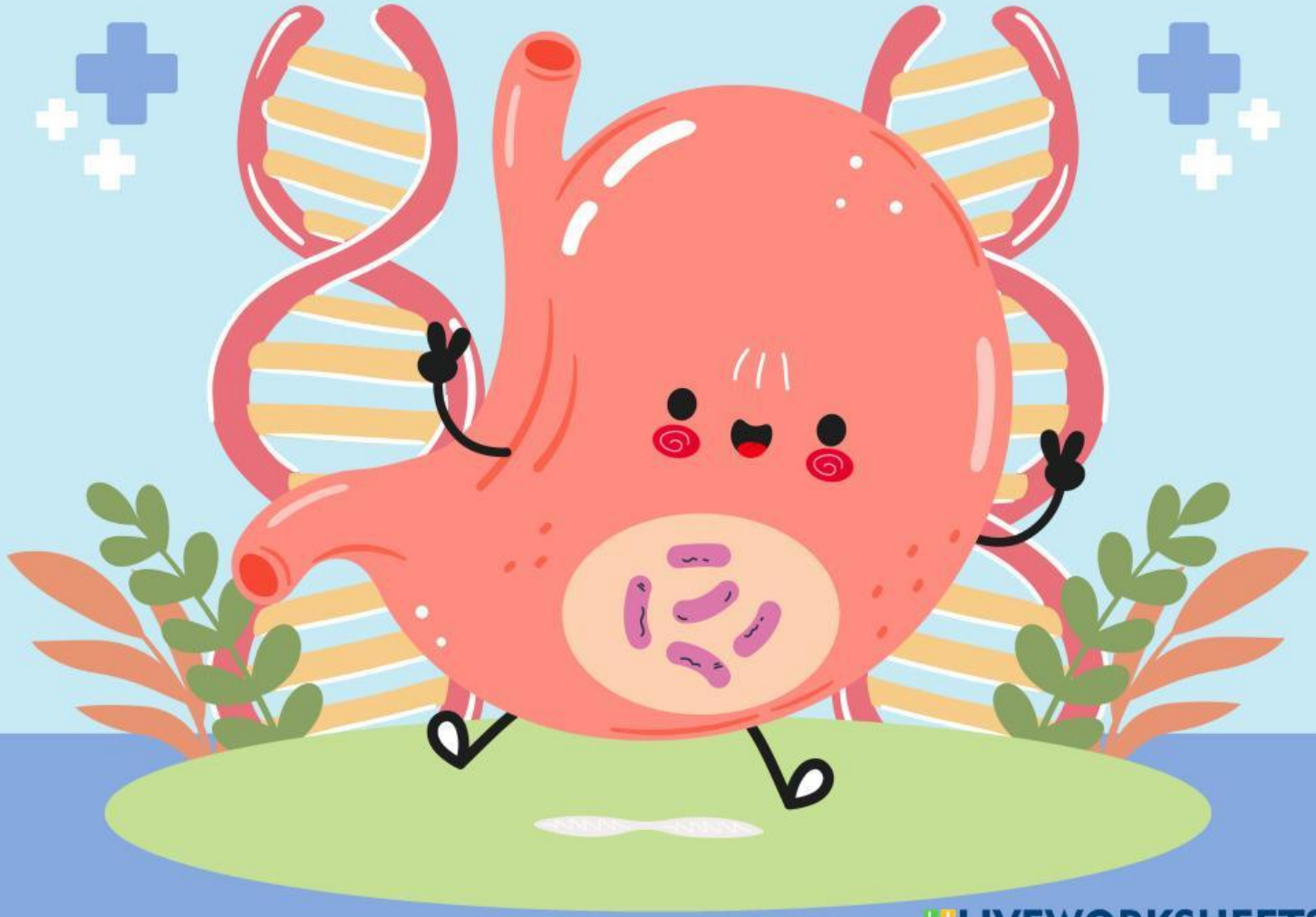

LIVEWORKSHEETS

apa yang akan dipelajari dalam materi ini?

Tujuan Pembelajaran:

1. Peserta didik mampu mengidentifikasi organ-organ sistem pencernaan beserta fungsinya dengan baik dan benar.
2. Peserta didik Menjelaskan struktur dan fungsi organ-organ pada sistem pencernaan manusia.
3. Peserta didik mampu Menjelaskan jalannya makanan melalui saluran pencernaan dari mulut hingga anus.
4. Peserta didik mampu menjelaskan gangguan atau penyakit yang dapat terjadi pada sistem pencernaan.

MATERI POKOK

SISTEM PENCERNAAN PADA MANUSIA

ALOKASI WAKTU

2X45 MENIT

LIVEWORKSHEETS

Organ Pencernaan Manusia

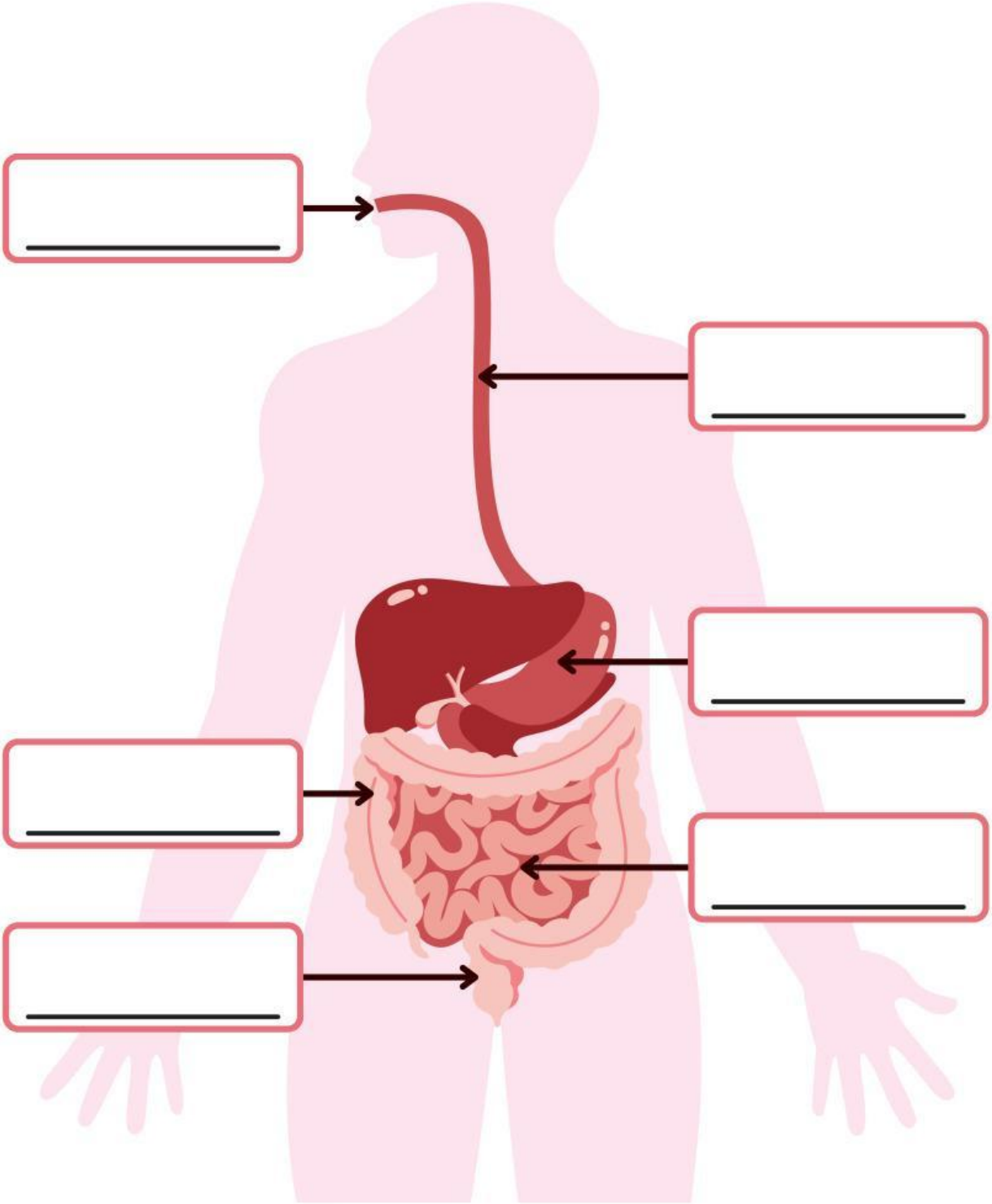

Hubungkan gambar dengan nama organ pencernaan yang sesuai.

LIVEWORKSHEETS

Proses Pencernaan

Perhatikan gambar, Tulislah nama organ dan proses pencernaan yang terjadi pada tabel di bawah ini.

No.	Gambar	Nama Organ	Proses Pencernaan
1.	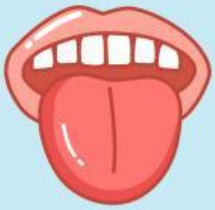	_____	_____ _____ _____
2.	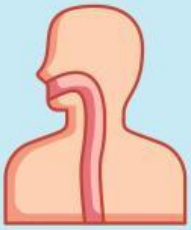	_____	_____ _____ _____
3.	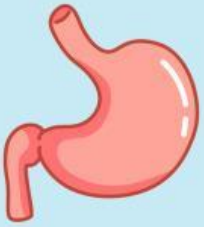	_____	_____ _____ _____
4.	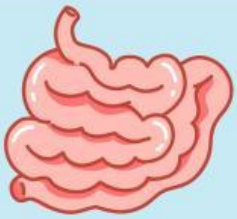	_____	_____ _____ _____
5.	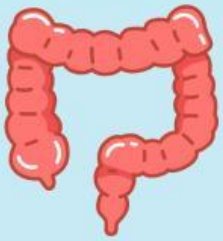	_____	_____ _____ _____

LIVEWORKSHEETS

Gangguan Organ Pencernaan

Jawablah pertanyaan di bawah ini.

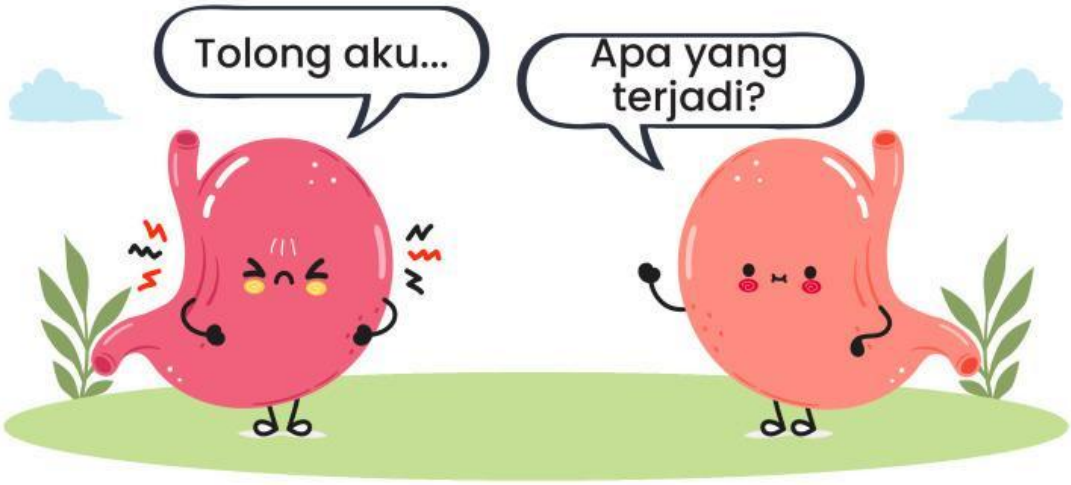

Pertanyaan:

- Apa saja gangguan yang dapat terjadi pada sistem pencernaan manusia?

  Jawab: _____

- Apa penyebab terjadinya gangguan pada sistem pencernaan?

  Jawab: _____

- Bagaimana cara mencegah terjadinya gangguan pada sistem pencernaan?

  Jawab: _____

LIVEWORKSHEETS

LIVEWORKSHEETS

LIVEWORKSHEETS