CONTAR Y ESCRIBIR EL NÚMERO QUE CORRESPONDE:

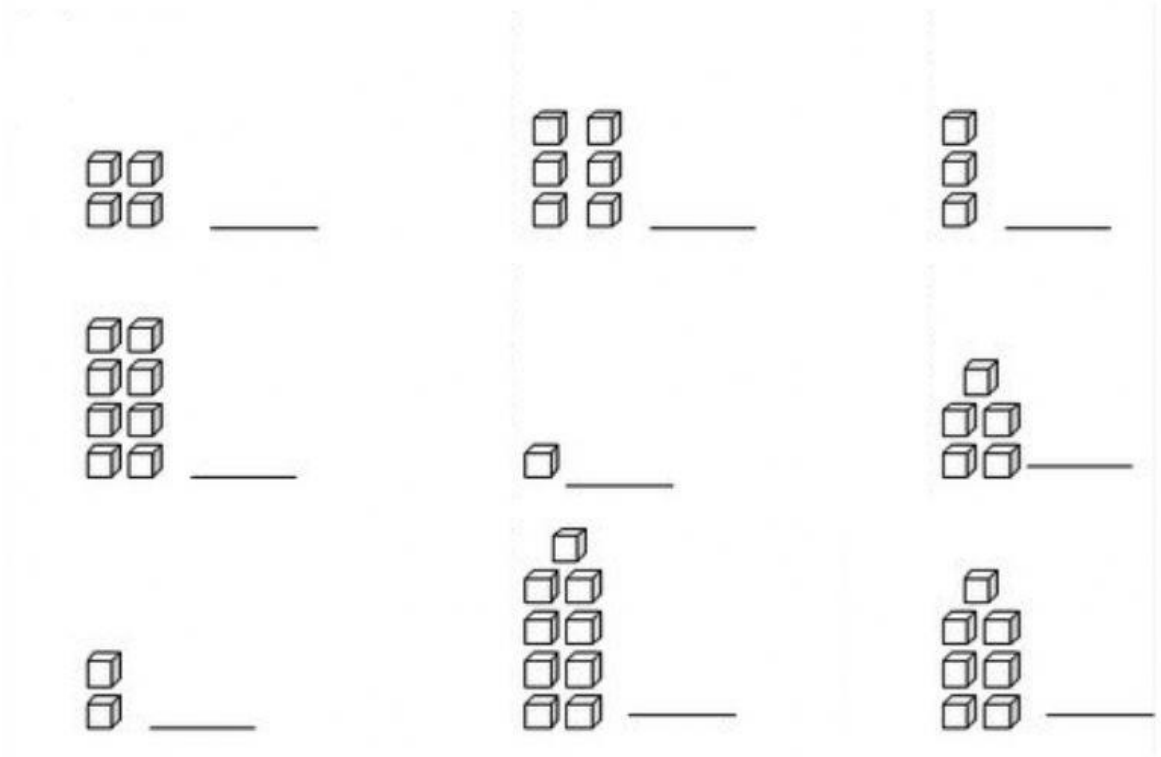

SUMAR LOS CUBITOS Y UNIR CON FLECHAS LOS RESULTADOS QUE SON IGUALES.

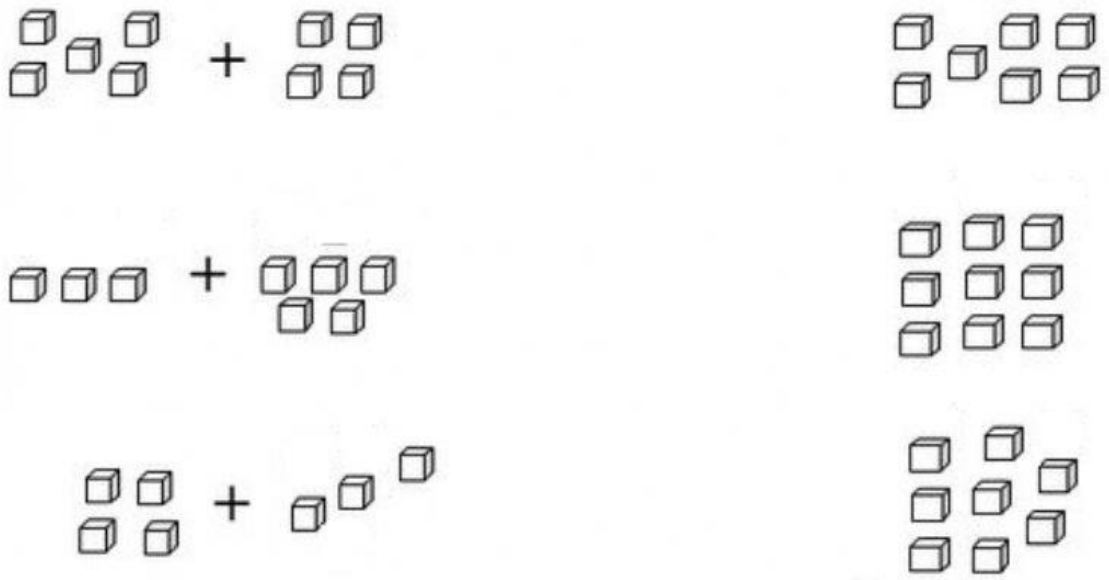

LIVEWORKSHEETS