Aktivitas 1A

Nama:

Berapa Banyak Strawberry

Ayo, tuliskan banyaknya buah strawberry pada kolom yang tersedia

Gambar	Banyaknya
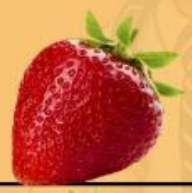	
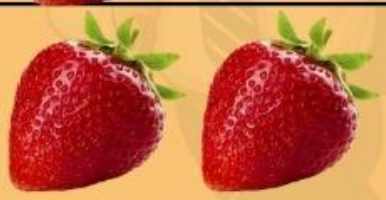	
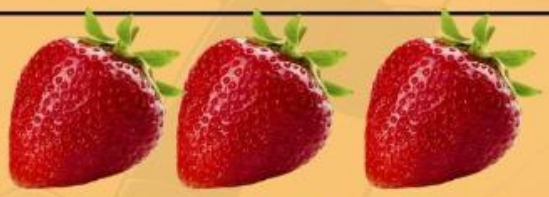	
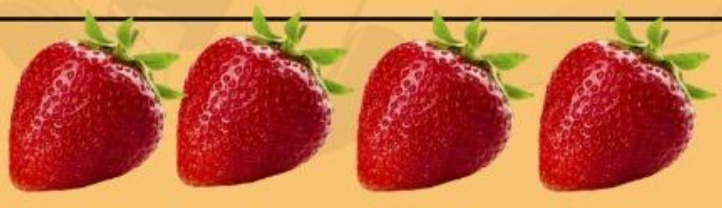	

LIVEWORKSHEETS

Aktivitas 1A

Nama:

Berapa Banyak Strawberry

Bagaimana kalau terdapat kotak strawberry seperti ini? banyaknya berapa ya?

Gambar	Banyaknya
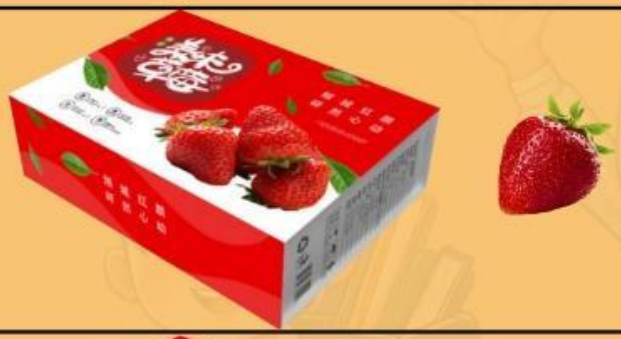	
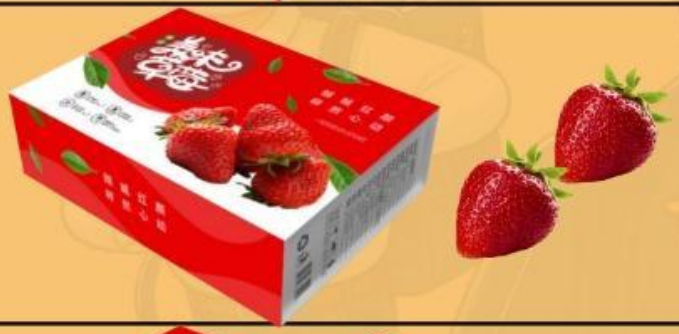	
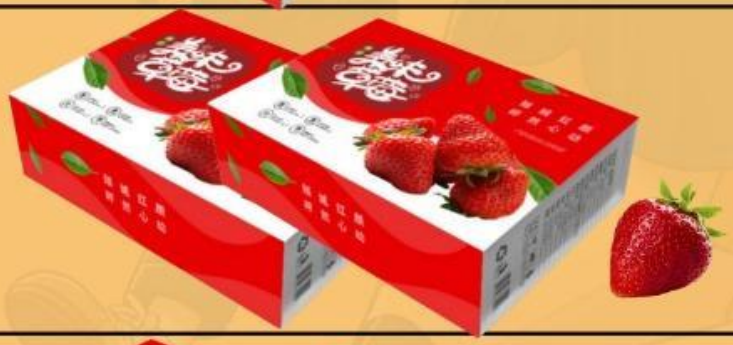	
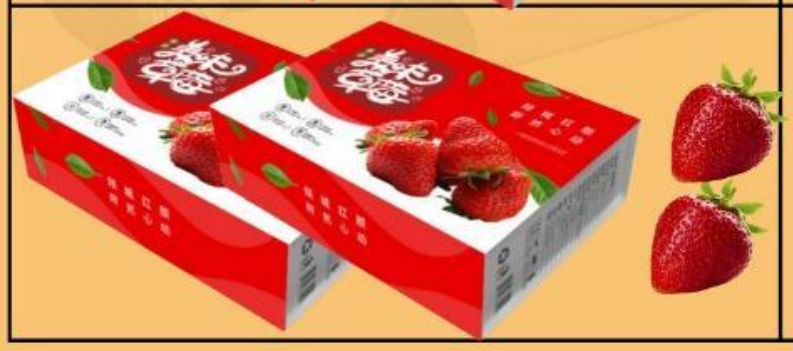	

LIVEWORKSHEETS