LKPD

SISTEM PENCERNAAN PADA MANUSIA

FASE D

KELAS VIII SMP SEMESTER 1

AUDIO VISUAL

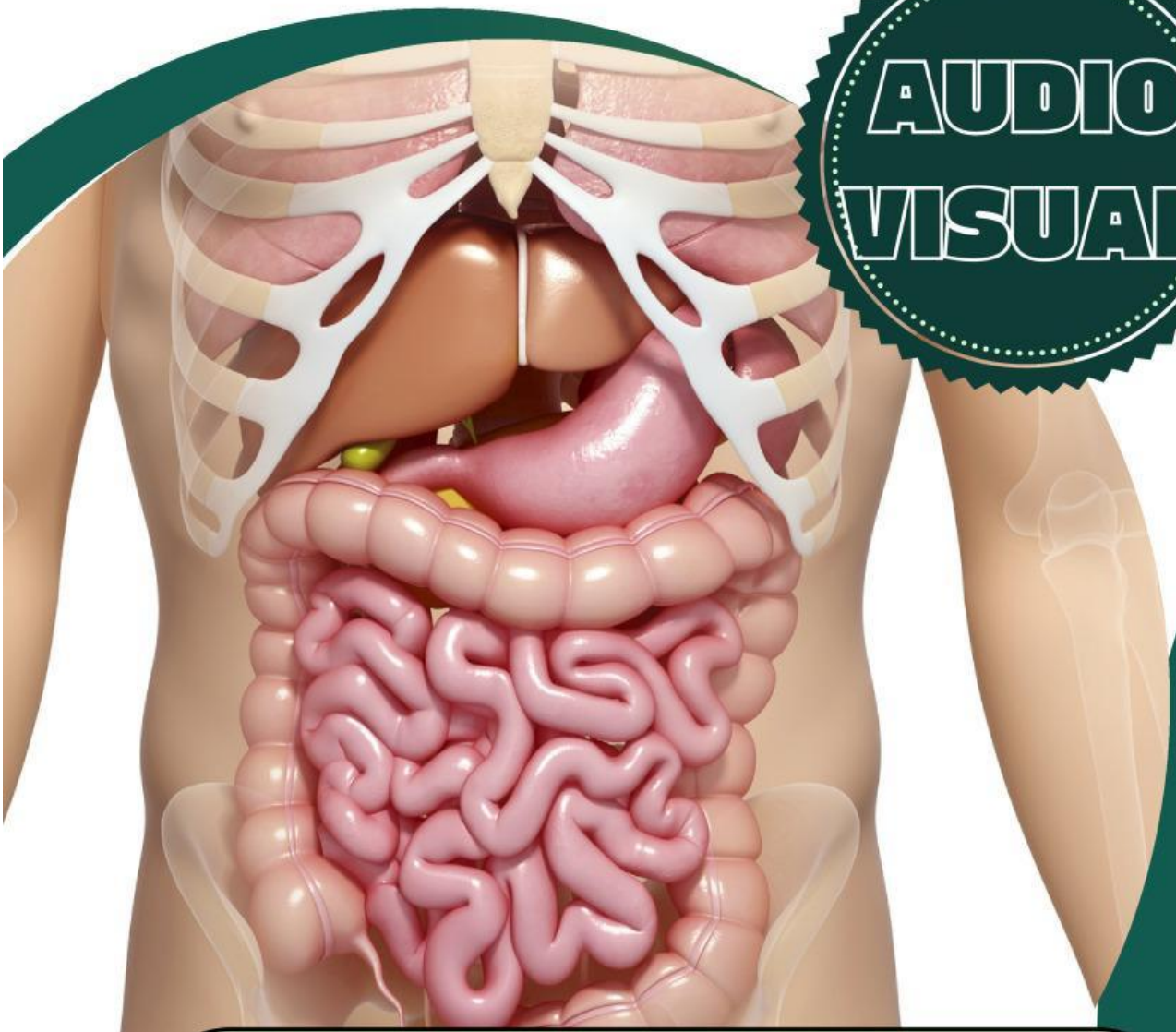

Nama Anggota Kelompok :

1._____ 3._____

2._____ 4._____

LIVEWORKSHEETS

SISTEM ORGAN PENCERNAAN

Petunjuk

1.

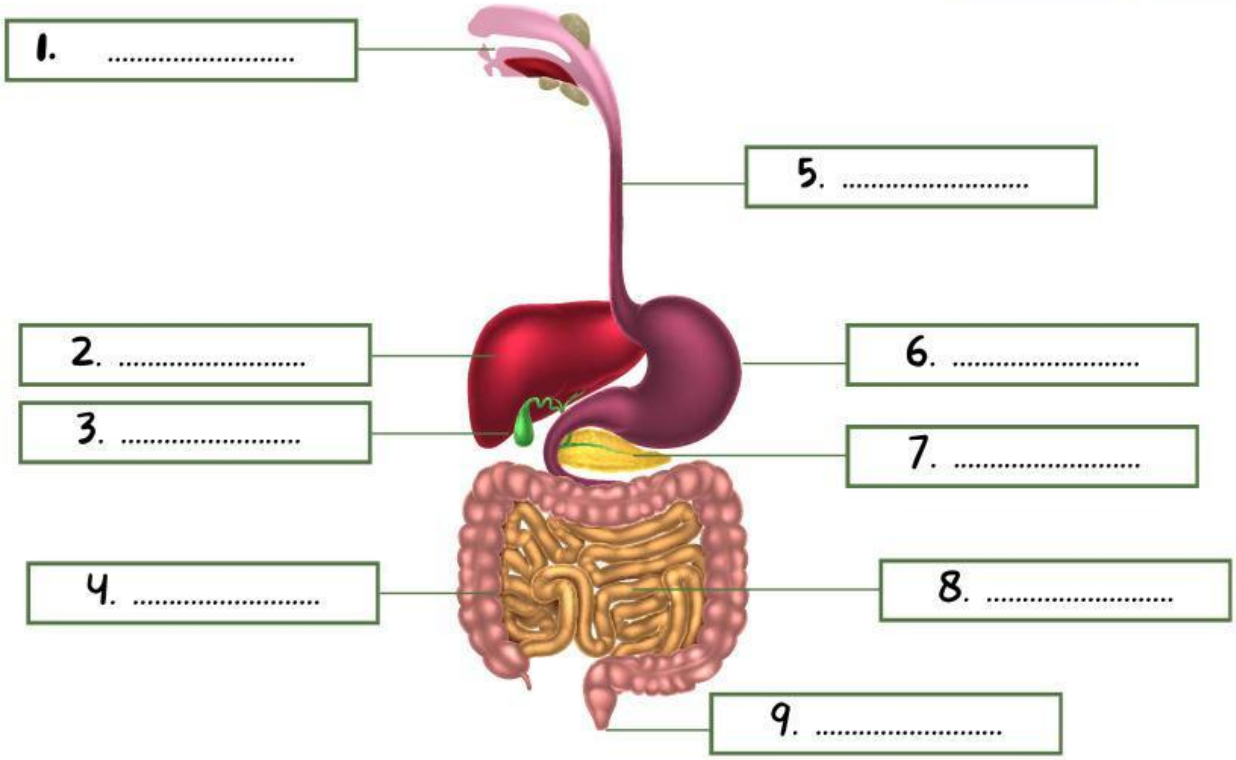

Scan Barcode video materi pembelajaran tentang sistem pencernaan disamping!
2. Jawablah pertanyaan dibawah ini berdasarkan pemaparan materi dari video!

SCAN ME

SCAN ME

No	Nama Organ	Fungsi

LIVEWORKSHEETS

Kelenjar Pencernaan

Petunjuk

1.

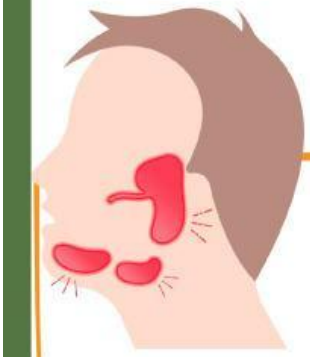

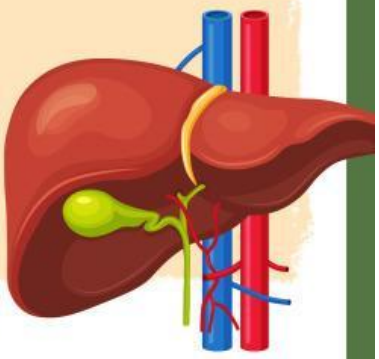

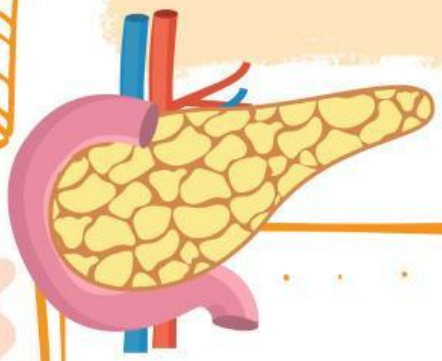

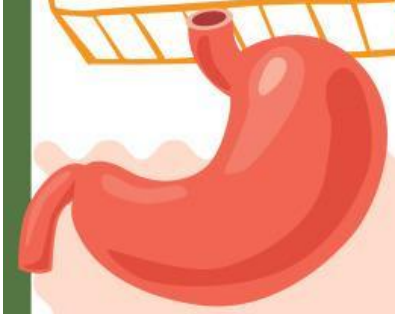

Scan Barcode video materi pembelajaran tentang sistem pencernaan disamping!
2. Jawablah pertanyaan dibawah ini berdasarkan pemaparan materi dari video!

SCAN ME

SCAN ME

LIVEWORKSHEETS

Mekanisme Pencernaan

Petunjuk

Lakukan studi literatur pada bahan ajar untuk menjawab pertanyaan dibawah ini!

1.Apakah yang dimaksud dengan pencernaan mekanik?

2. Apakah yang dimaksud dengan pencernaan kimiawi?

3. Tuliskan Alur pencernaan protein!

LIVEWORKSHEETS