DIAGRAMA DE BARRAS

Observa el diagrama y responde las preguntas a continuación.

Insectos que hemos atrapado en la red

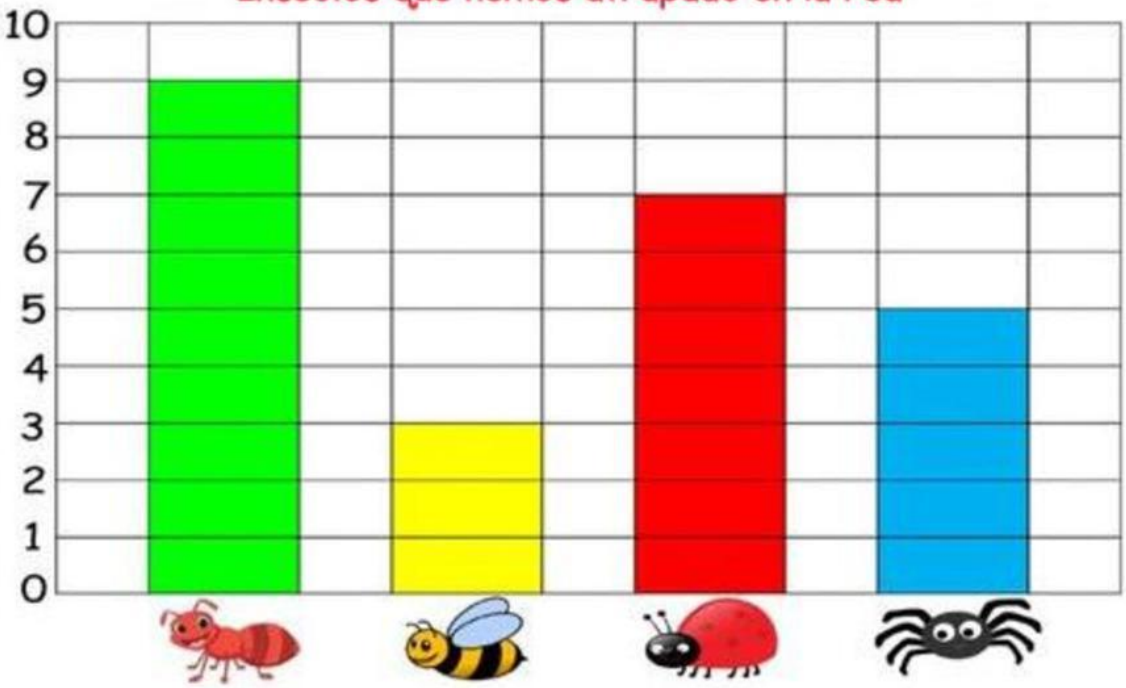

Escribe en cada casilla cuantos insectos hay de cada uno

1. 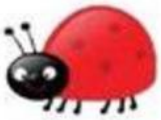 ☐

2. 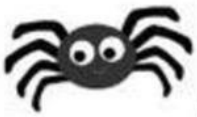 ☐

3. 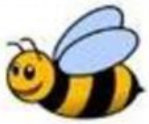 ☐

4. 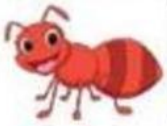 ☐

5. **Selecciona el insecto que más atrapamos en la red**

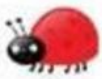 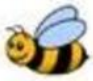 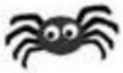 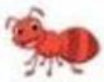

6. **Selecciona el insecto que menos atrapamos en la red**

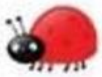 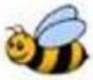 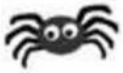 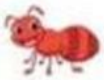

7. Cuantas 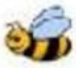 y 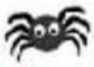 hemos atrapado en la red ☐

Escribe tu respuesta.

LIVEWORKSHEETS