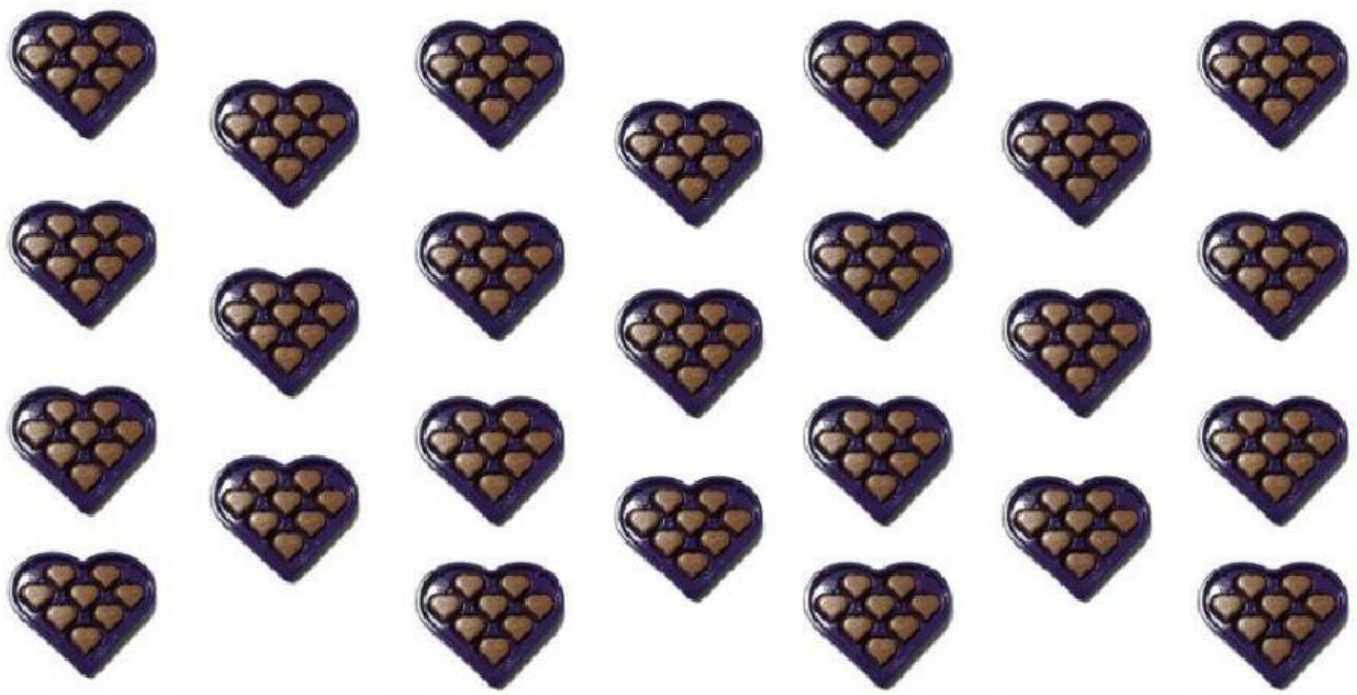

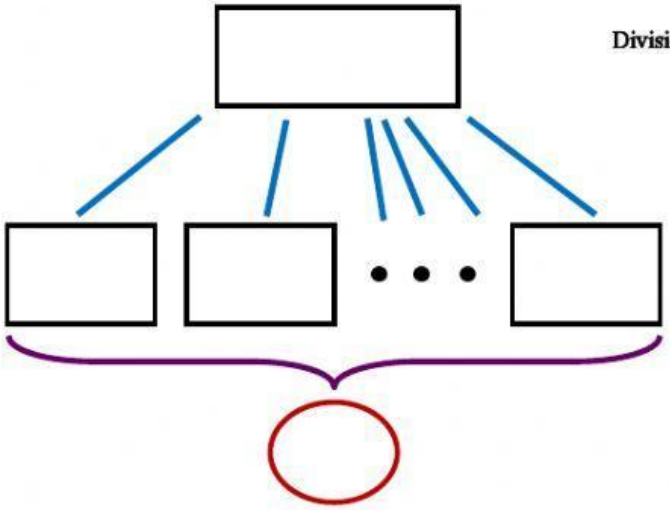

1

ORGANIZA LA INFORMACIÓN, ELIGE LA OPERACIÓN Y RESPONDE A LA PREGUNTA

¿Cuántos bombones se usaron para llenar todas estas cajas?

¿Qué tres cosas se relacionan en el problema?

¿Qué me dan y qué me piden?

- Número de partes →
- Valor de cada parte →
- Total →

→
→
→

Multiplicación ☐

División ☐

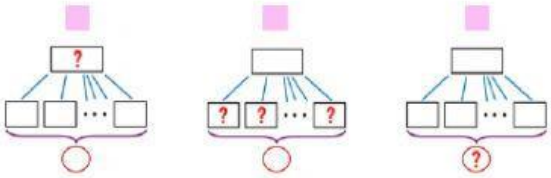

Elige _____

Respuesta:

LIVEWORKSHEETS