# Evaluación diagnóstica

1.

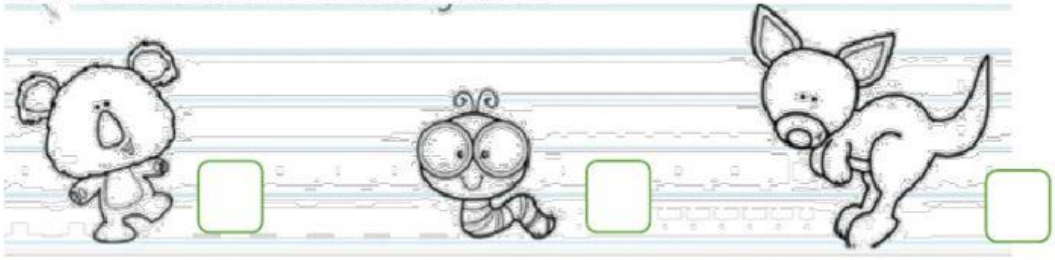

Marca con una X el animal más grande

2.

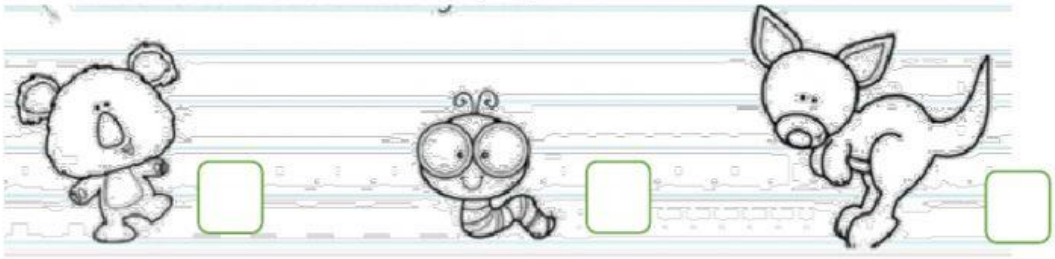

Marca con una X el animal más pequeño

3.

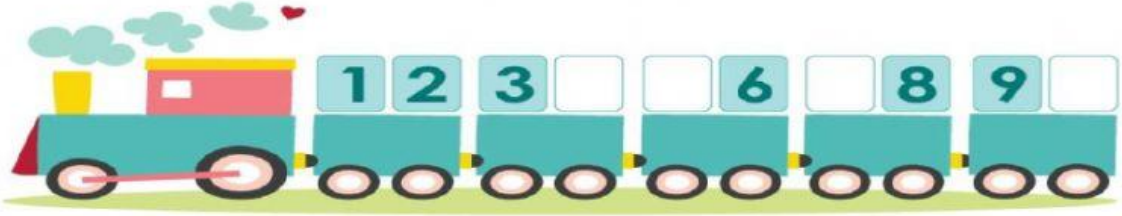

Completa la serie numérica

4.

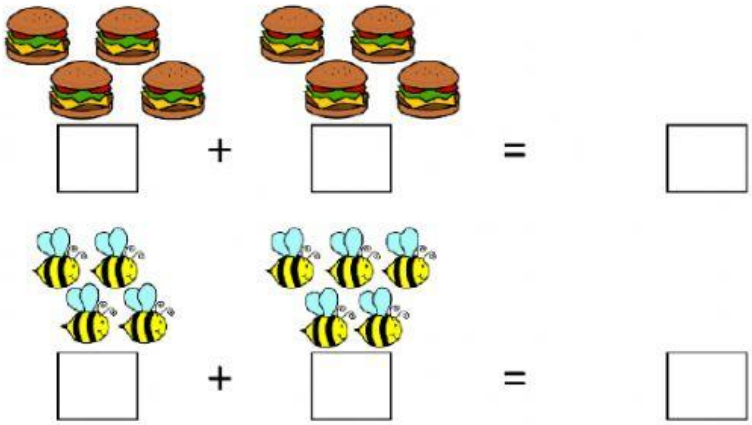

Resuelve las adiciones.

LIVEWORKSHEETS

5.

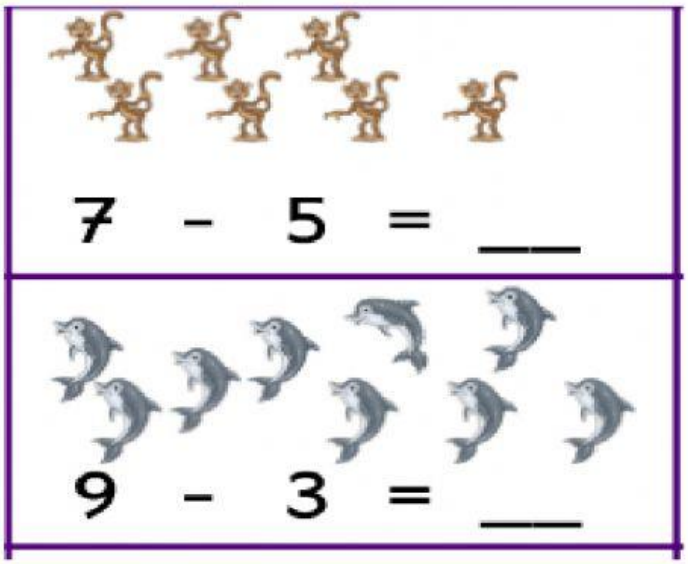

Resuelve las sustracciones

6.

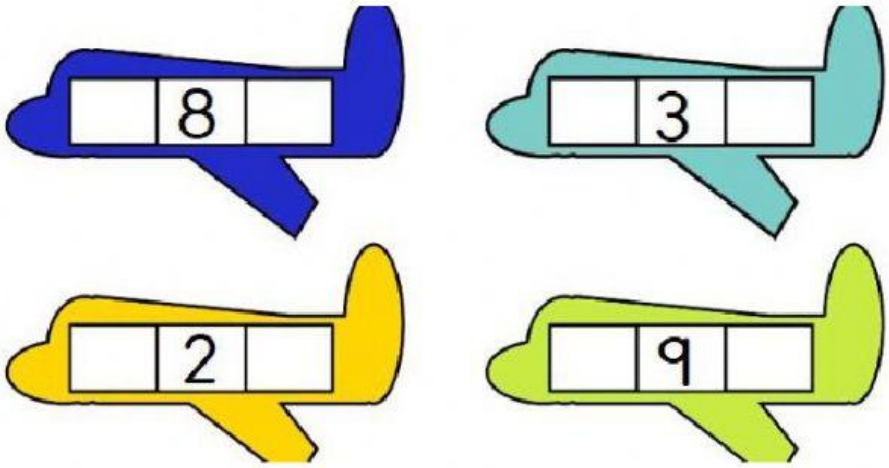

Indica el número antes y después.

LIVEWORKSHEETS