LKPD
Bangun Datar

Oleh:
Ketut Sri Dewi Murtini

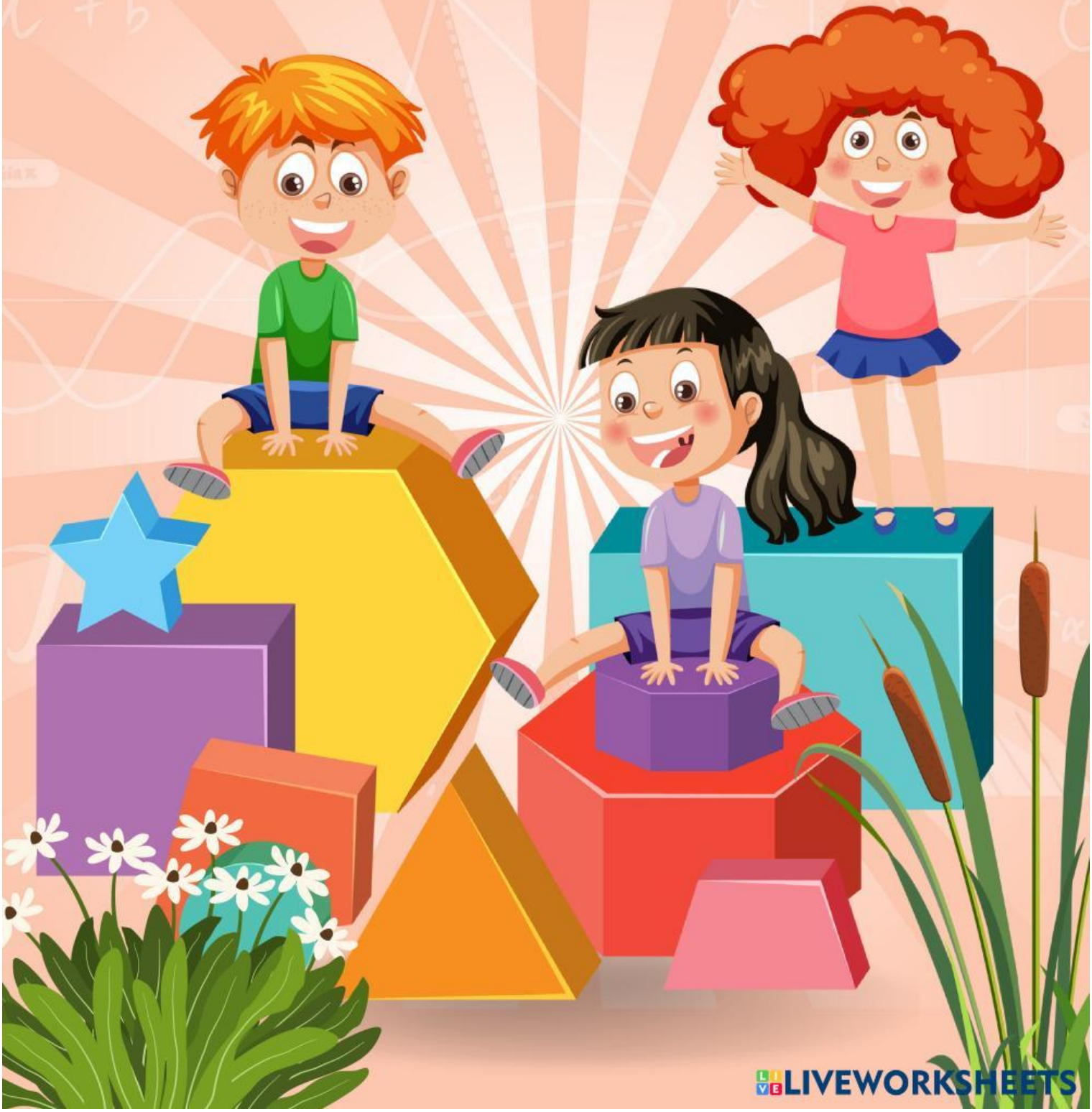

LIVEWORKSHEETS

LEMBAR KERJA PESERTA DIDIK

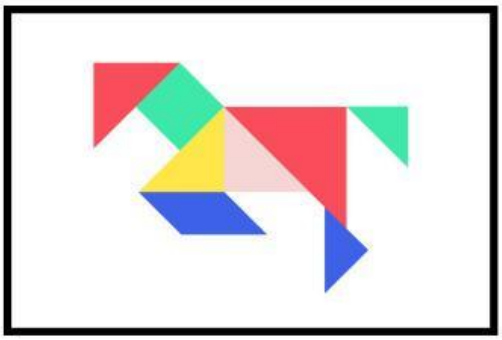

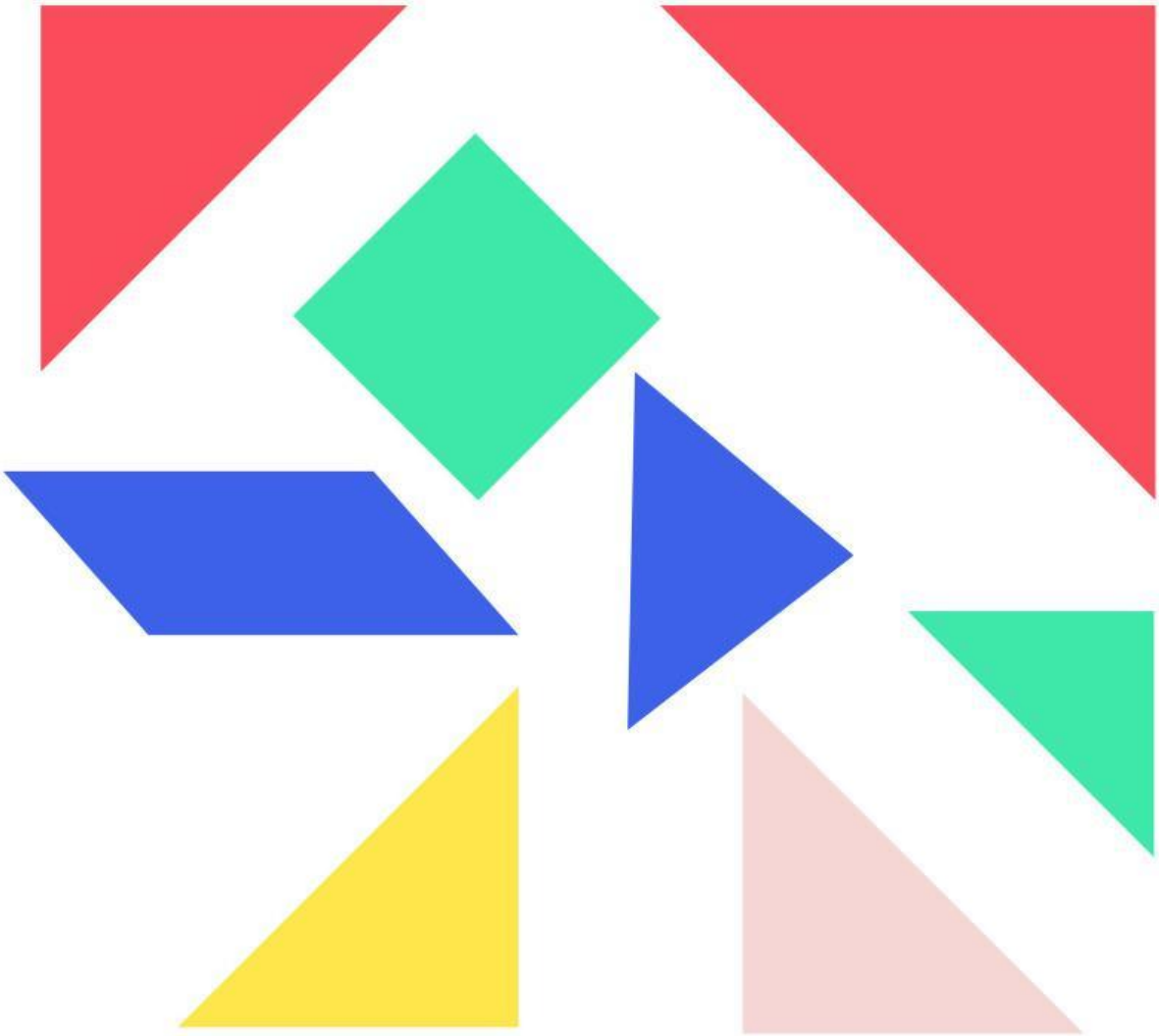

Ayo Susun Bangun Datar berikut menjadi bentuk Kuda seperti pada gambar!

LIVEWORKSHEETS

LEMBAR KERJA PESERTA DIDIK

Carilah jenis bangun datar yang ada pada gambar rumah tersebut dan catatlah pada buku tulis kalian seperti pada tabel berikut.

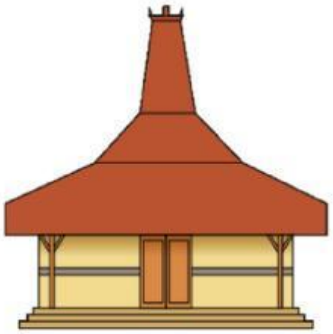

Atap Joglo

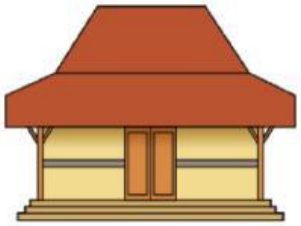

Atap Limasan

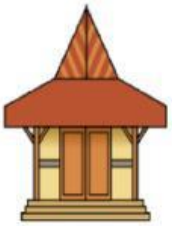

Atap Kampung

Bentuk Bangun Datar	Nama	Banyaknya
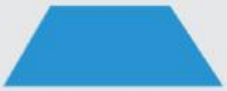	Trapesium	2
...	...	...
...	...	...
...	...	...
...	...	...

LIVEWORKSHEETS