C.E.I.P. "Manuel Siurot"
La Palma del Condado

1.

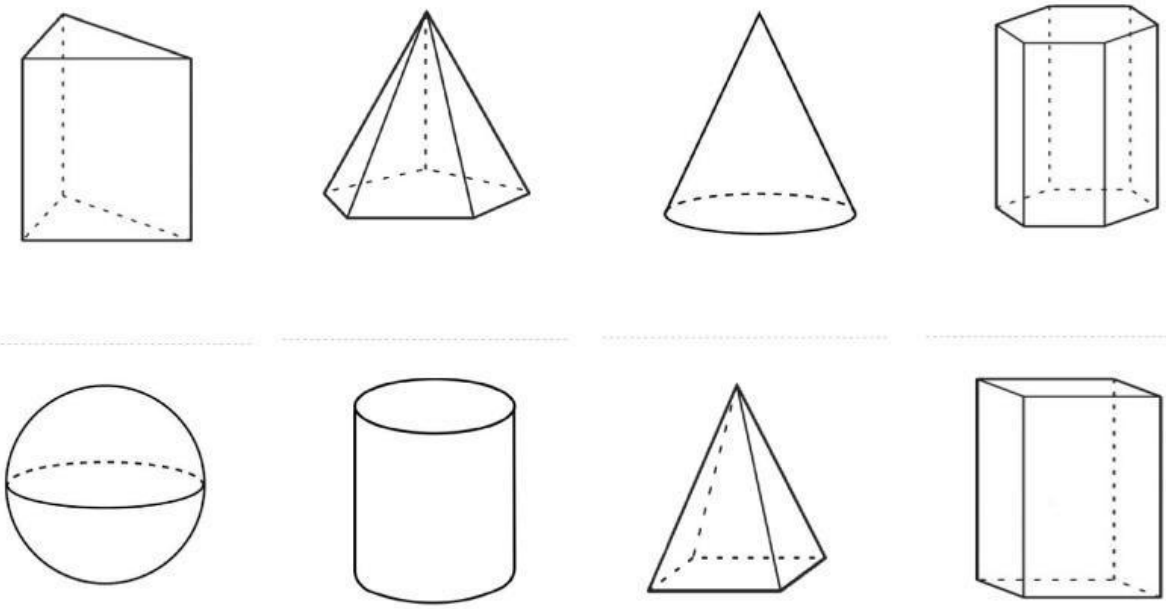

Nombra los siguientes cuerpos geométricos:

2.

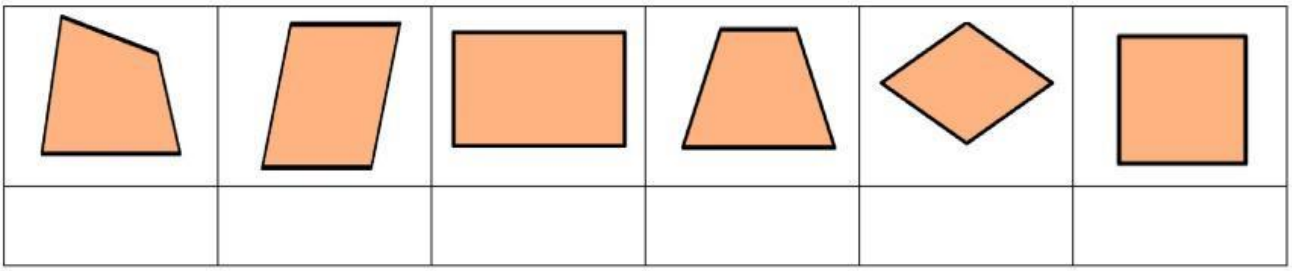

Identifica los siguientes cuadriláteros:

3.

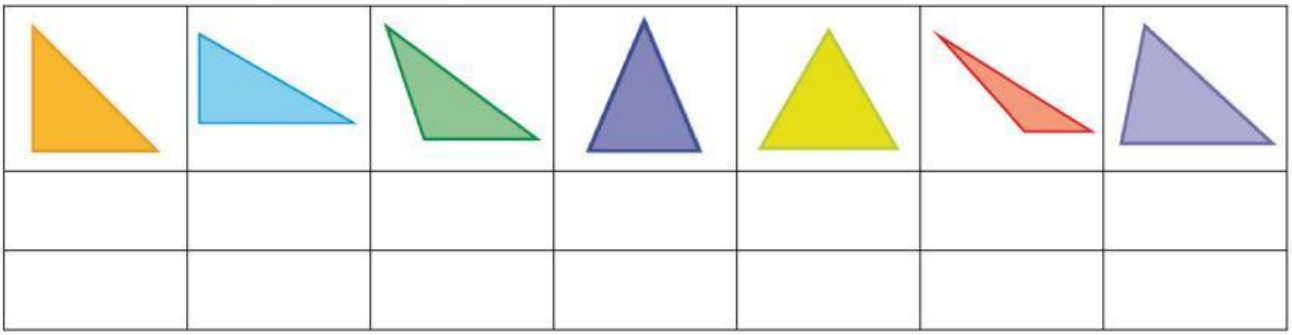

Identifica los siguientes triángulos según sus lados y ángulos:

4.

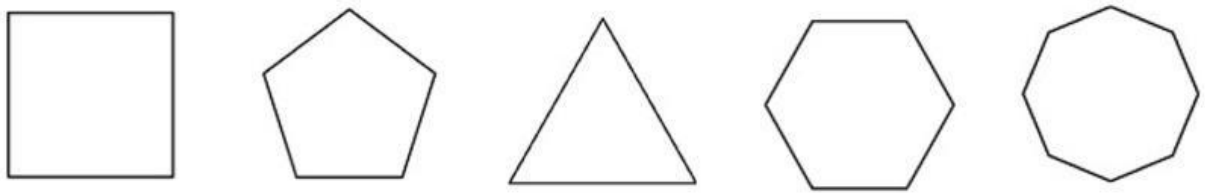

Nombra los siguientes polígonos:

LIVEWORKSHEETS

Nombra los elementos de un polígono:

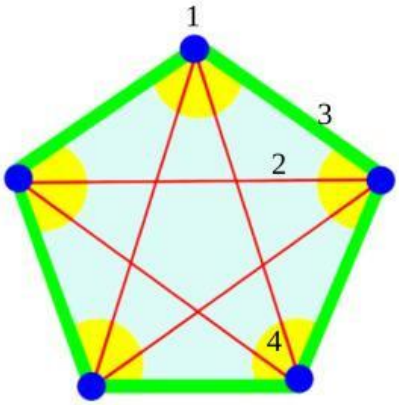

1	
2	
3	
4	

La circunferencia. Nombra sus elementos:

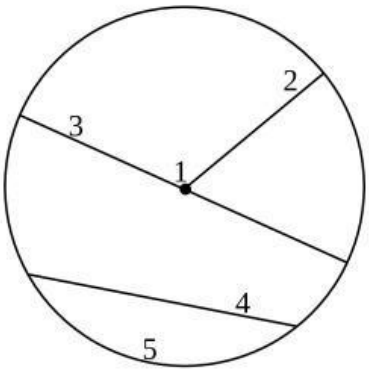

1	
2	
3	
4	
5	

¿Cuál es el perímetro de la siguiente figura?

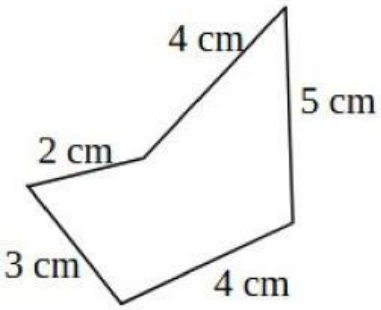

El perímetro de esta figura son: cm

Une con flechas e indica cómo se llaman estas figuras

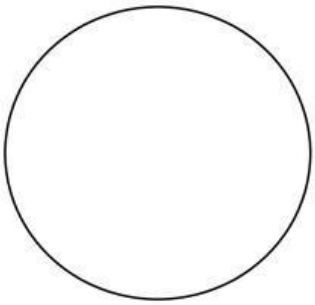

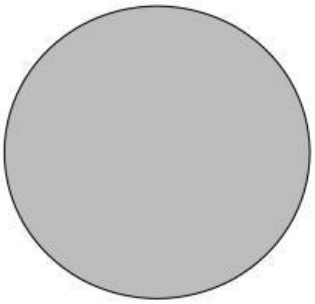

• circunferencia •

• circulo •

LIVEWORKSHEETS