LEMBAR KERJA KIMIA

SMA NEGERI 2 MUARA BADAK

HIDROKARBON

Nama :

Kelas :

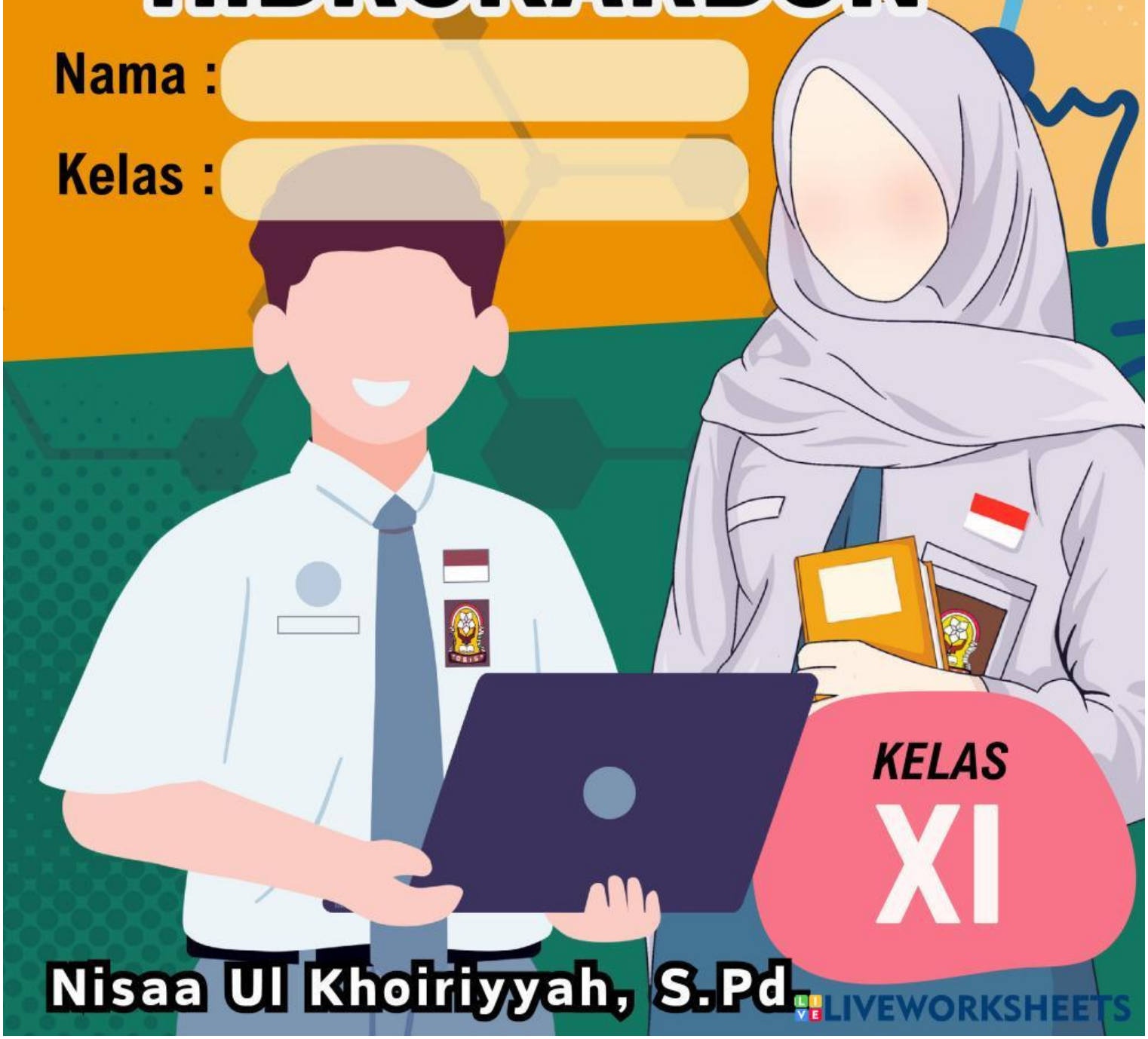

KELAS

XI

Nisaa Ul Khoiriyyah, S.Pd.

LIVEWORKSHEETS

HIDROKARBON

Perhatikan video di bawah ini!

Senyawa kimia apakah yang dapat membuat buah matang?
Yuk scan barcode berikut ya!

Senyawa Hidrokarbon

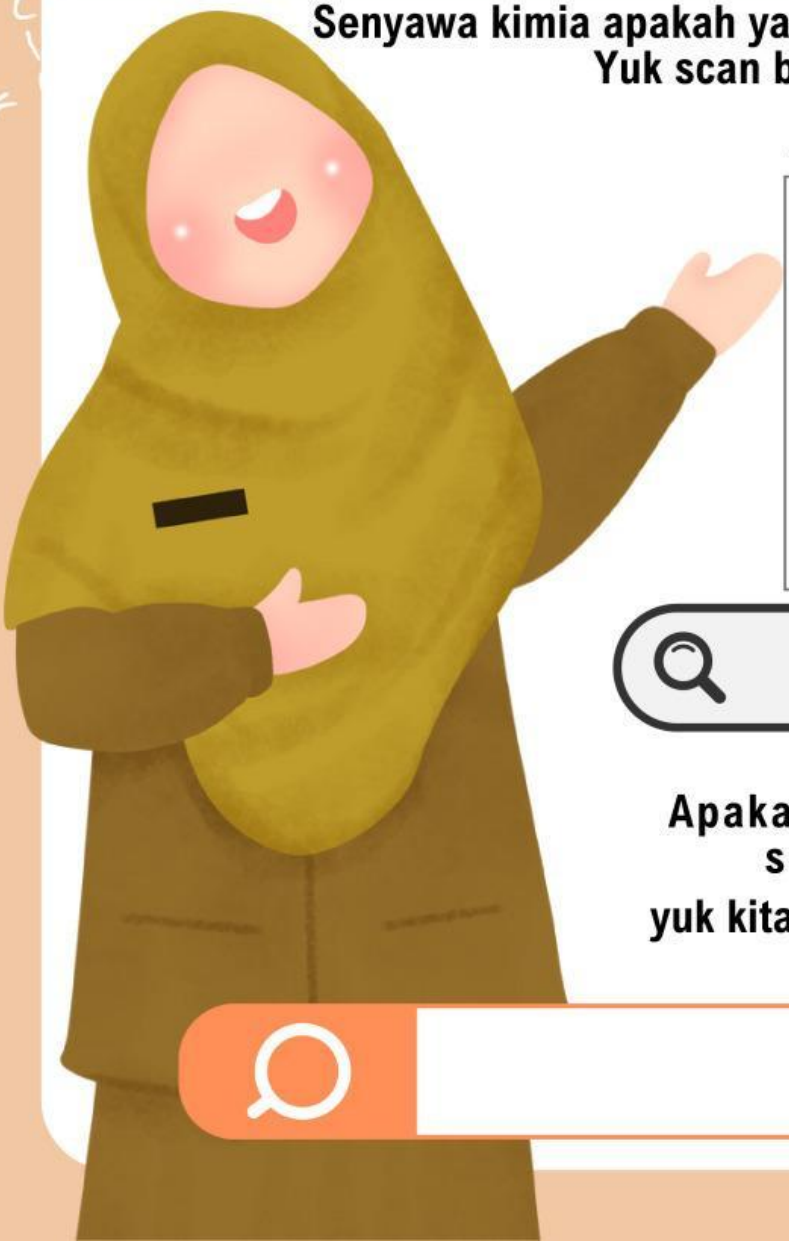

Apakah yang dimaksud dengan senyawa hidrokarbon?

yuk kita pelajari pada materi berikut :

LIVEWORKSHEETS

HIDROKARBON

Ayo Berlatih!

Jumlah atom C primer adalah…

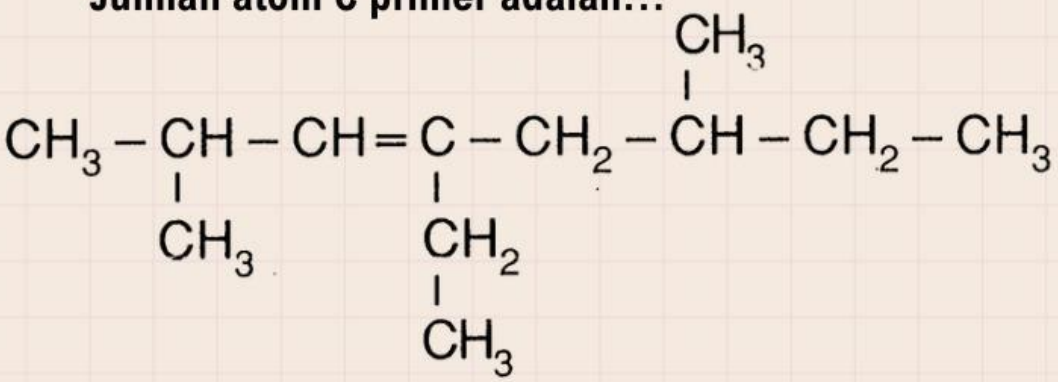

Atom C kuarterner ditunjukan oleh angka….

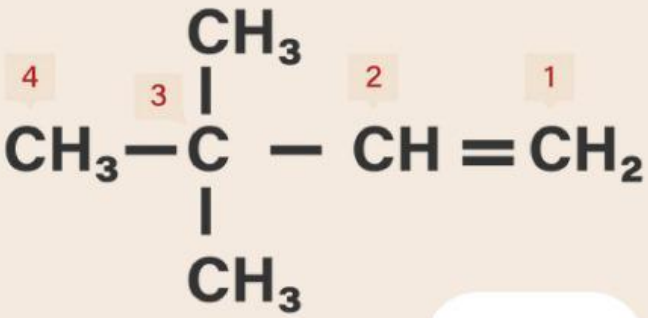

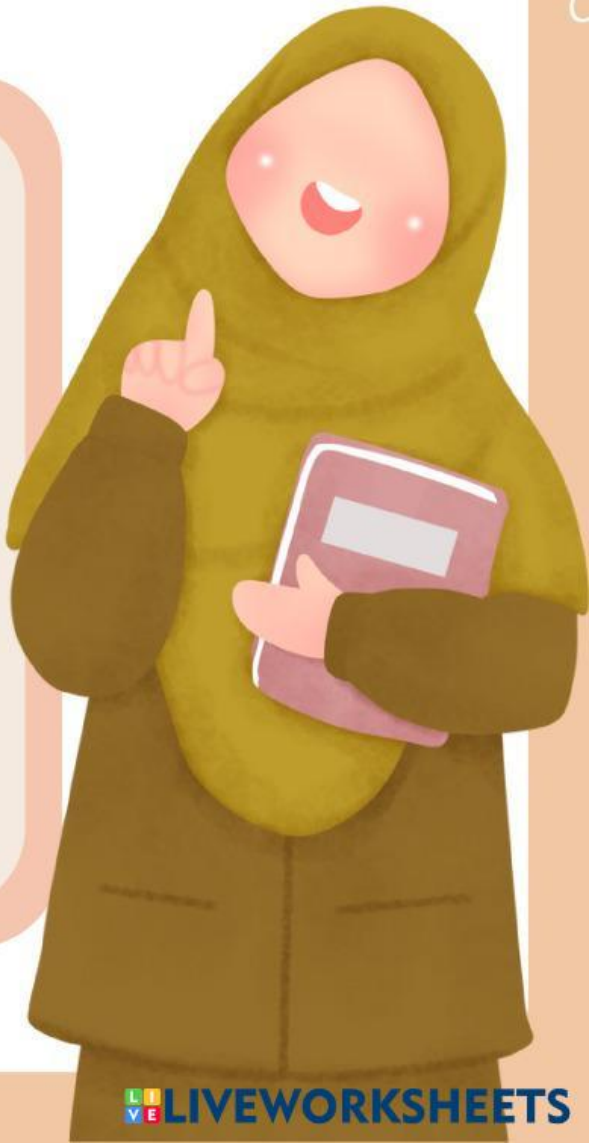

LIVEWORKSHEETS

HIDROKARBON

Ayo Berlatih!

Tuliskan nama dari senyawa hidrokarbon berikut!

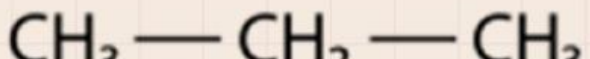

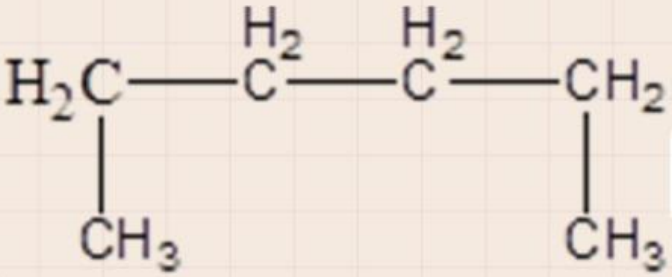

Tentukan nama yang tepat untuk senyawa berikut!

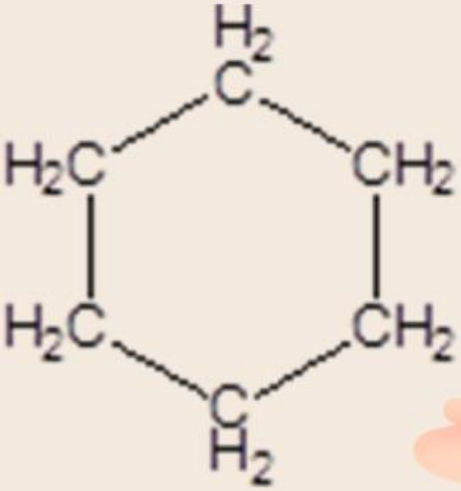

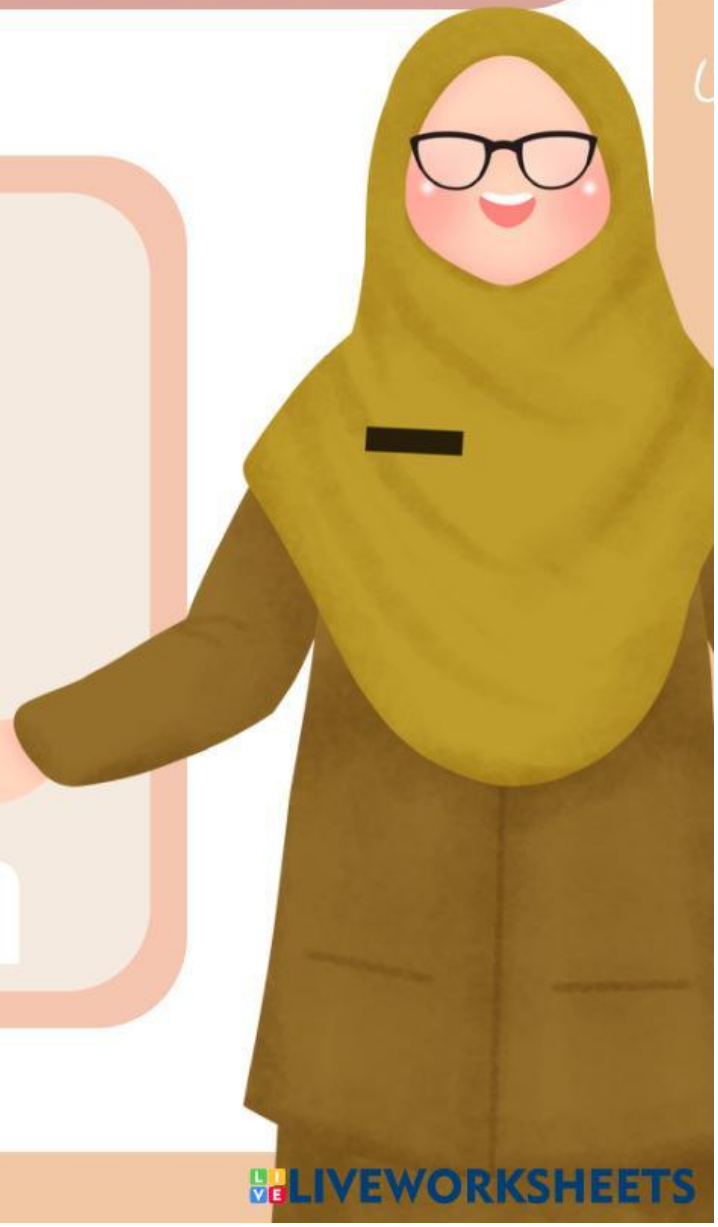

LIVEWORKSHEETS

HIDROKARBON

Ayo Berlatih!

Tentukan nama yang tepat untuk senyawa berikut!

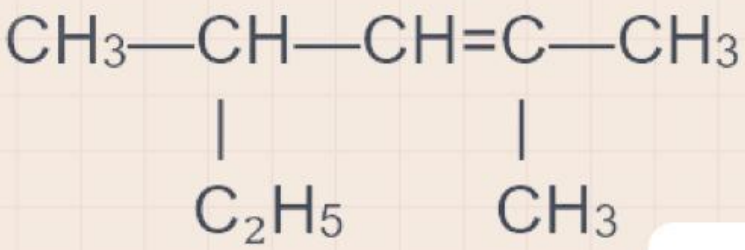

Tuliskan nama dari senyawa hidrokarbon berikut!

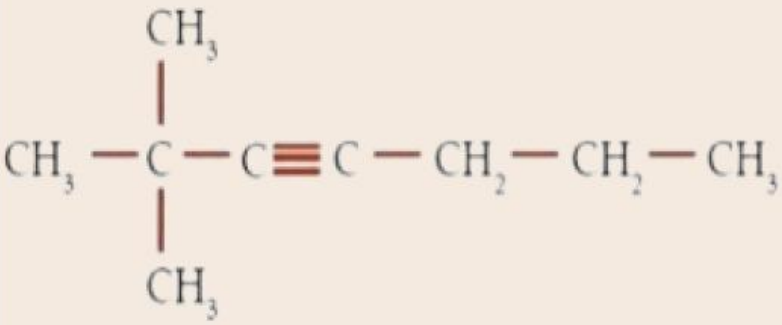

LIVEWORKSHEETS