Robótica #2

Segunda evaluación

Selecciona lo que se te indica a continuación:

1.

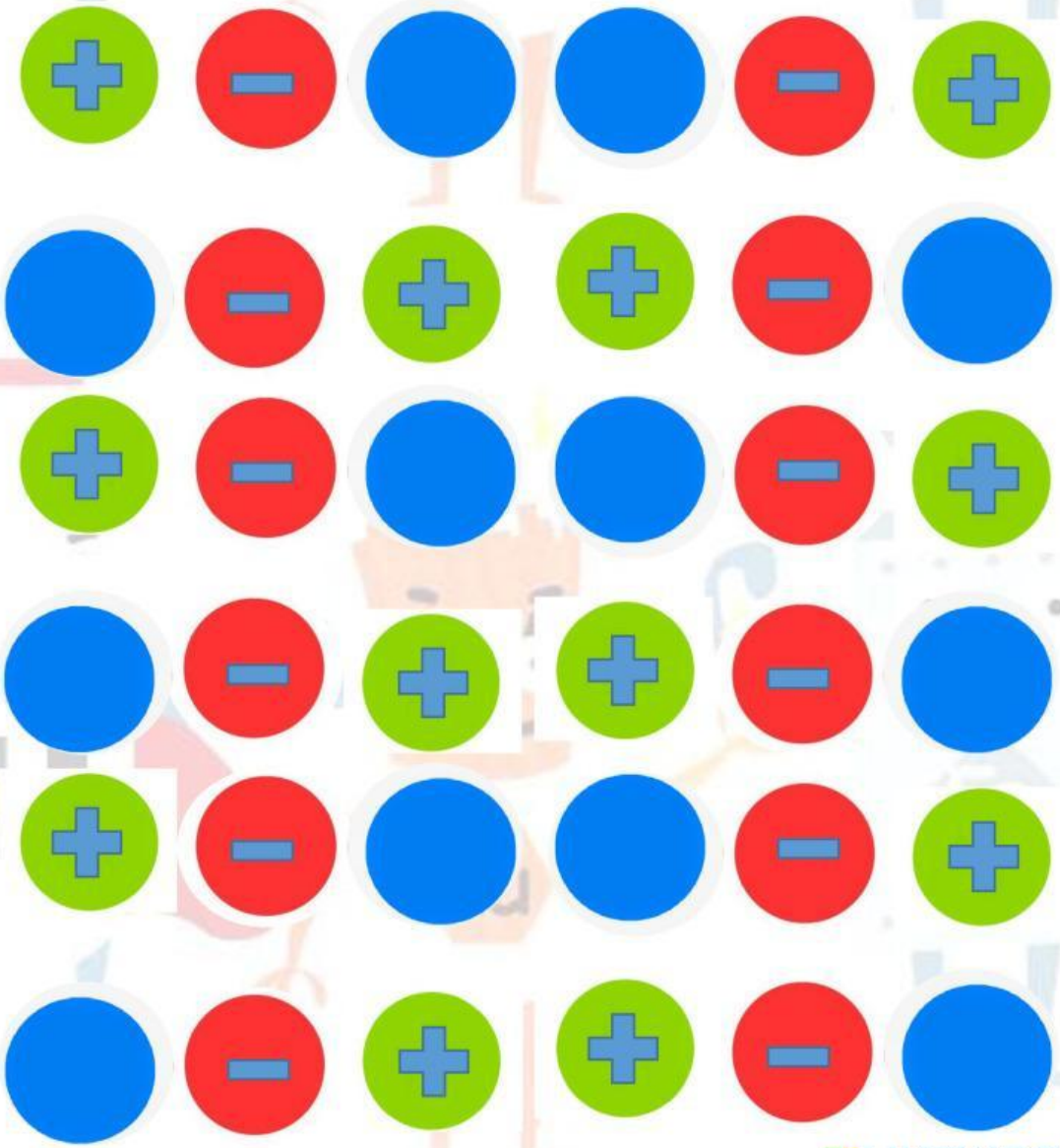

Neutrones:

LIVEWORKSHEETS

2.

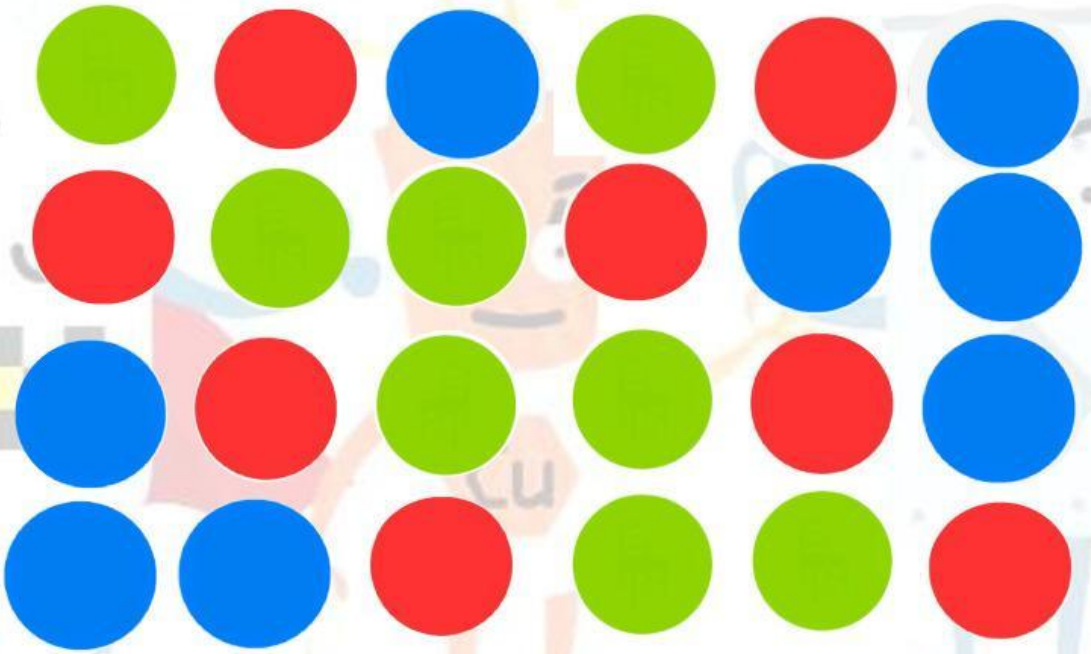

Positivos:

3.

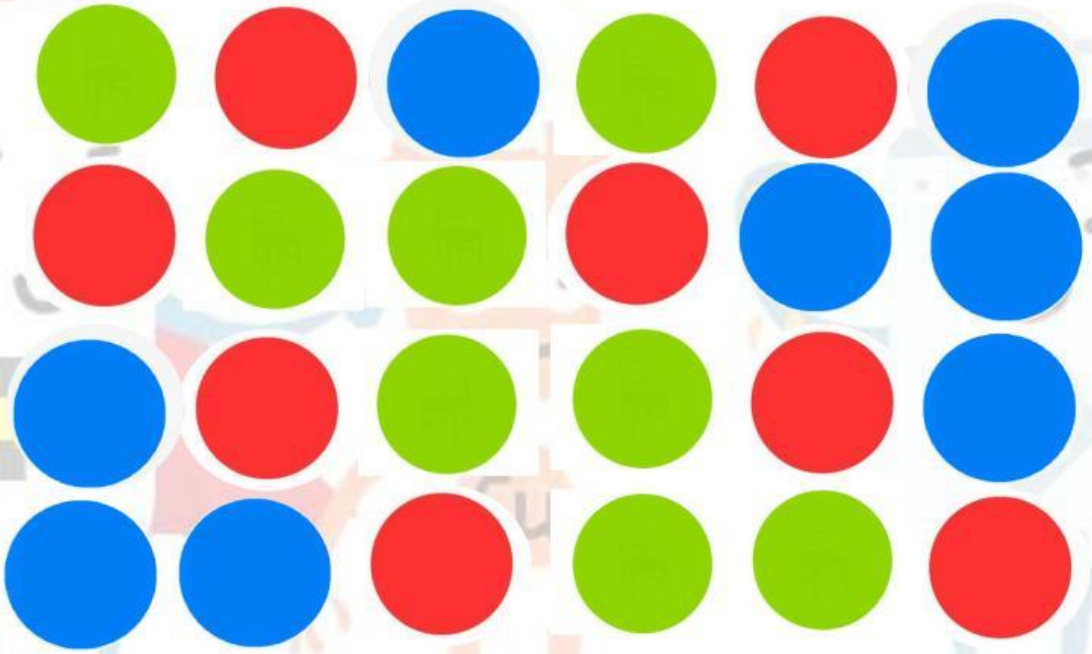

Negativos:

LIVEWORKSHEETS

Une con una línea las parejas

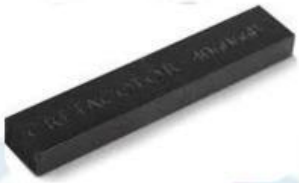

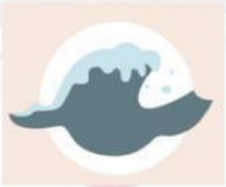

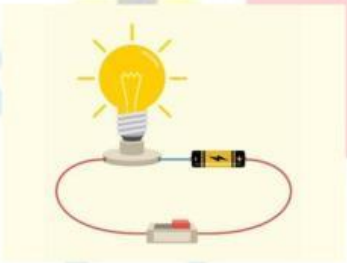

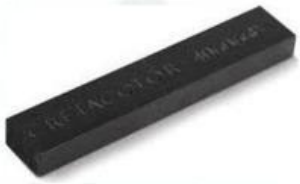

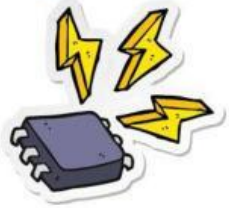

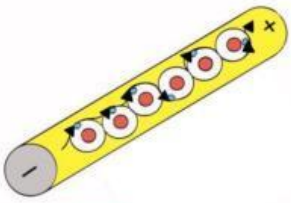

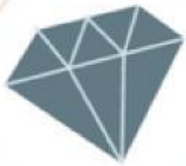

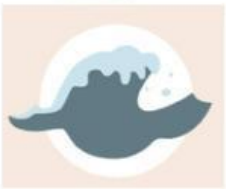

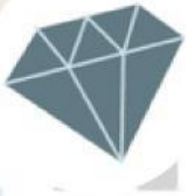

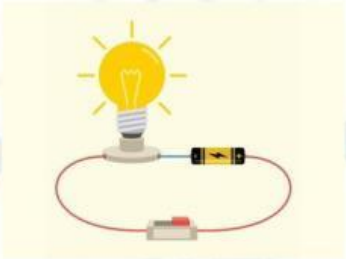

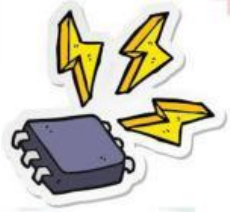

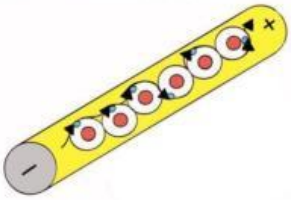

LIVEWORKSHEETS

Completa las frases

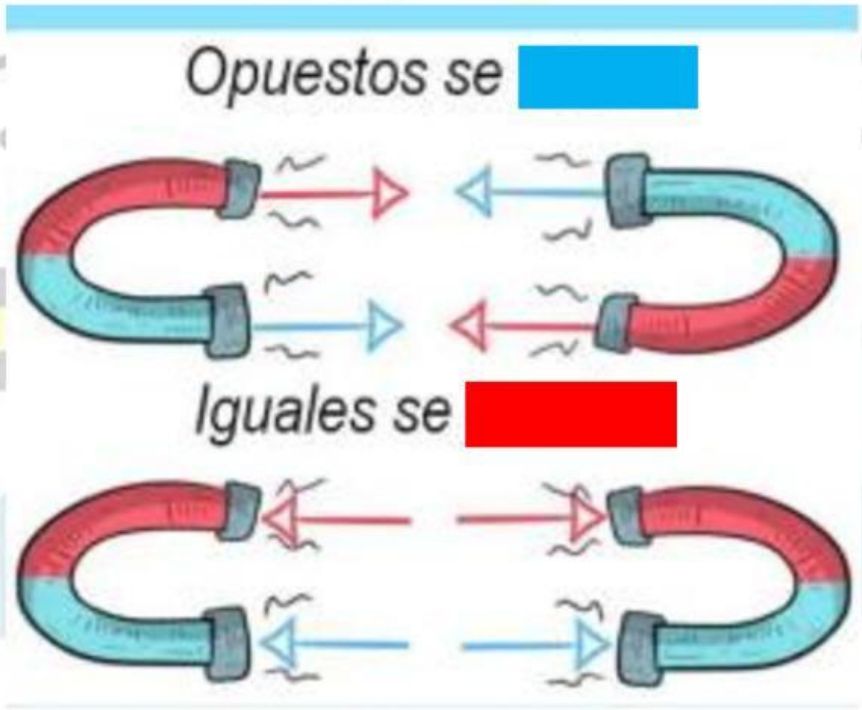

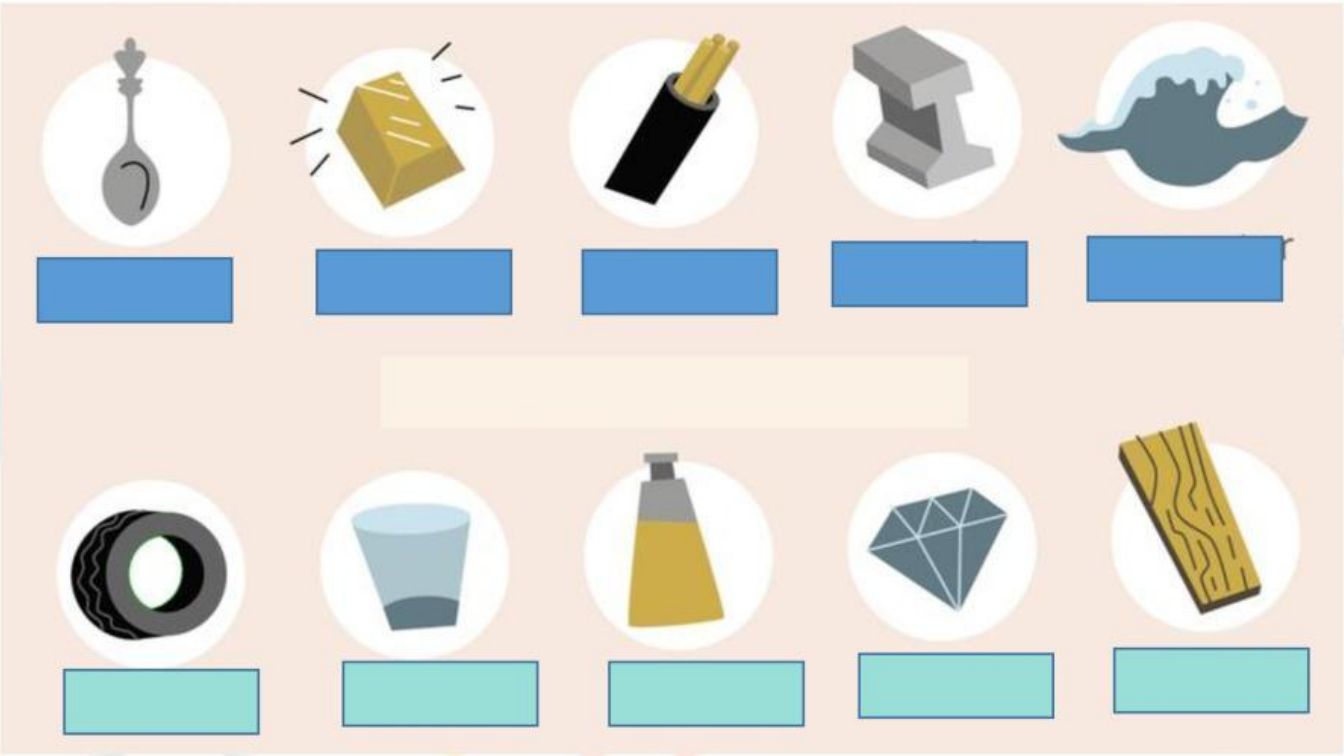

LIVEWORKSHEETS

Para terminar, haz un dibujo de dos materiales SEMICONDUCTORES, usando PAINT.

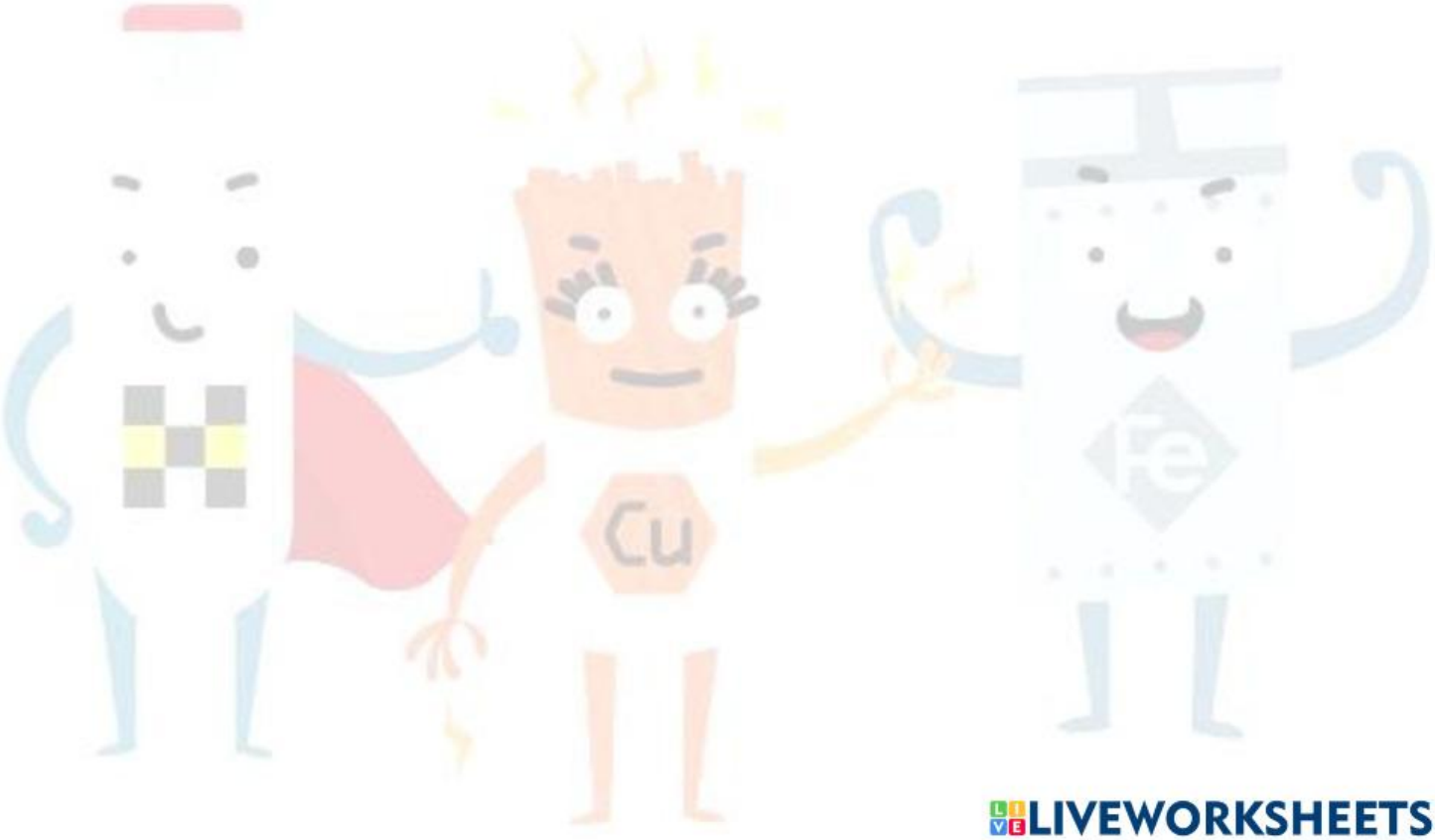

LIVEWORKSHEETS