LEMBAR KERJA PESERTA DIDIK

SISTEM PENCERNAAN MANUSIA

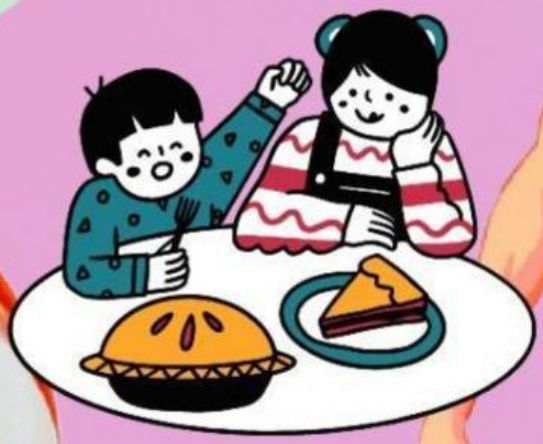

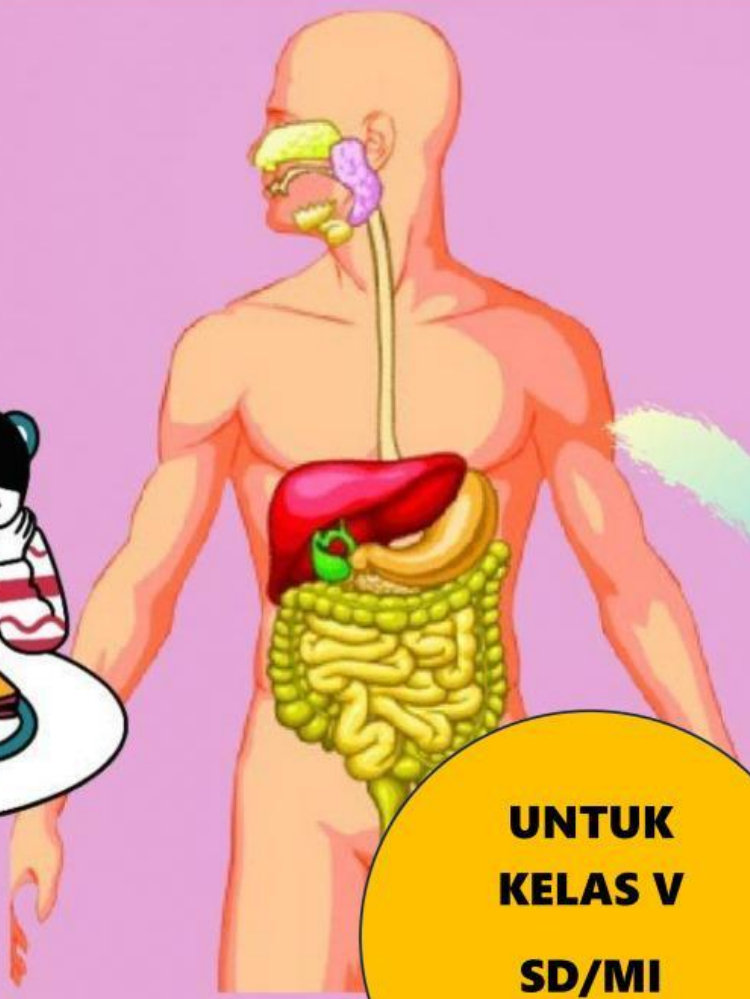

UNTUK KELAS V SD/MI SEMESTER II

Identitas

Nama Kelompok : 1.
2.
3.
4.
5.

Kelas :

LIVEWORKSHEETS

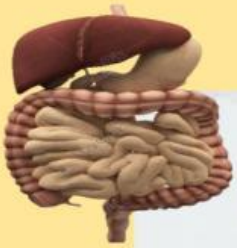

Proses Pencernaan Makanan pada Manusia

Mulut

Makanan akan dipecah menjadi potongan - potongan kecil

Kerongkongan

Mendorong makanan menuju lambung dengan gerakan peristaltik

Lambung

Pemecahan makanan dari zat yang kompleks menjadi molekul dengan bantuan enzim yang ada di lambung

Usus Halus

Penyerapan sari-sari makanan yang terjadi di usus halus

Usus Besar

Sisa - sisa makanan akan dibusukkan dengan bakteri dan menjadi feses

Anus

Pengeluaran sisa-sisa makanan melalui anus

LIVEWORKSHEETS

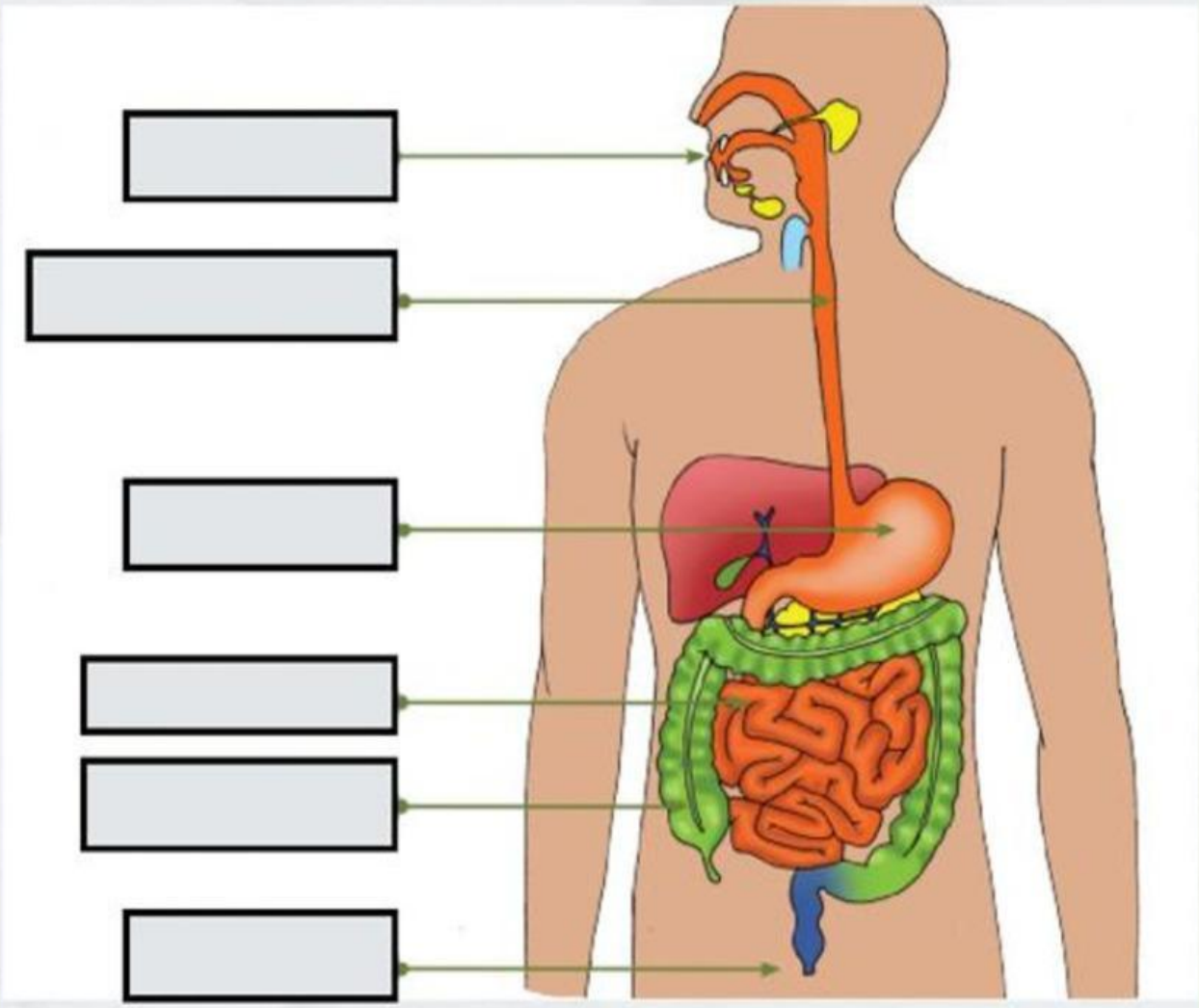

Letakkan nama bagian organ di bawah ini pada gambar yang sesuai dengan cara ditarik kemudian diletakkan pada kotak yang sesuai!

usus halus | mulut | anus

kerongkongan | lambung | usus besar

LIVEWORKSHEETS

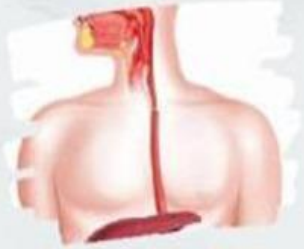

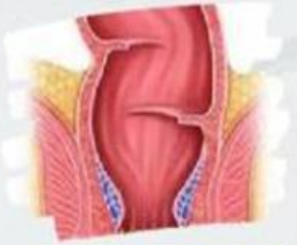

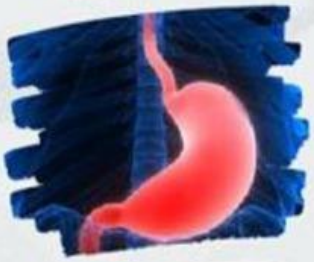

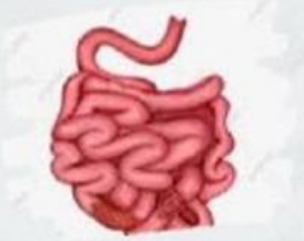

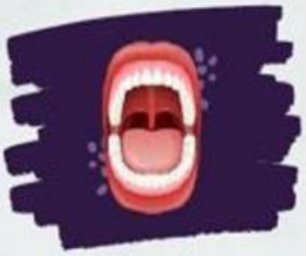

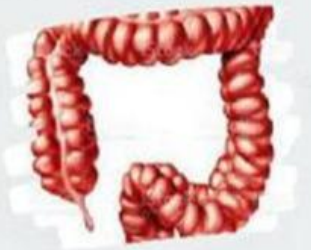

Ayo hubungkan gambar organ pencernaan dengan fungsi yang sesuai!

Menyerap nutrisi dari makanan sesuai kebutuhan tubuh

Penghancuran makanan tahap pertama

Mendorong makanan ke lambung

Tempat pembuangan zat sisa makanan

Membusukkan sisa-sisa makanan

Proses pencernaan kimiawi dan penghasil enzim pepsin, renin, dan klorida

LIVEWORKSHEETS

Bagaimanakah alur Proses Pencernaan? Coba Lengkapi lah diagram alir berikut !

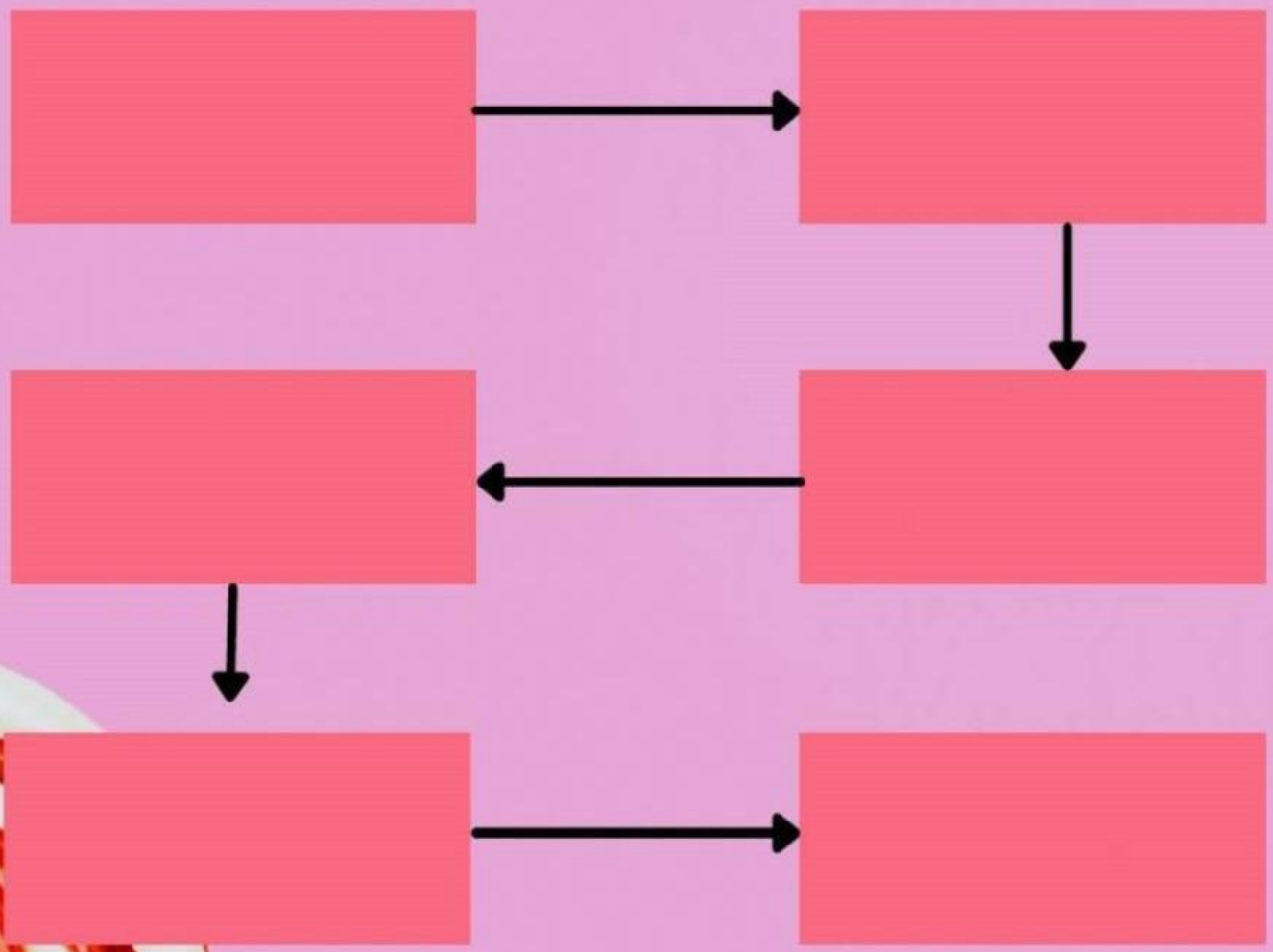

Silakan sesuaikan pilihan di bawah ini pada diagram alir diatas!

- Kerongkongan
- Usus Besar
- Usus Halus
- Mulut
- Lambung
- anus

LIVEWORKSHEETS

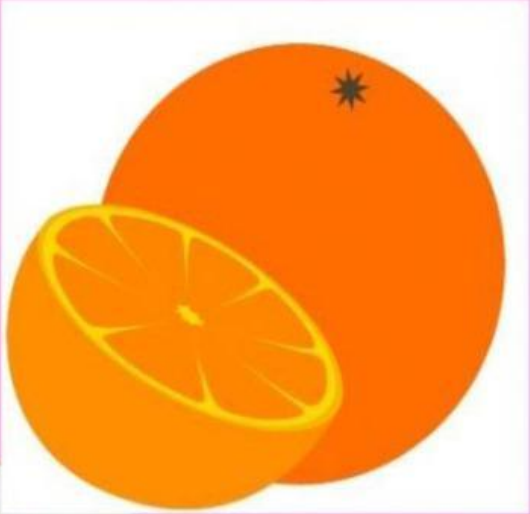

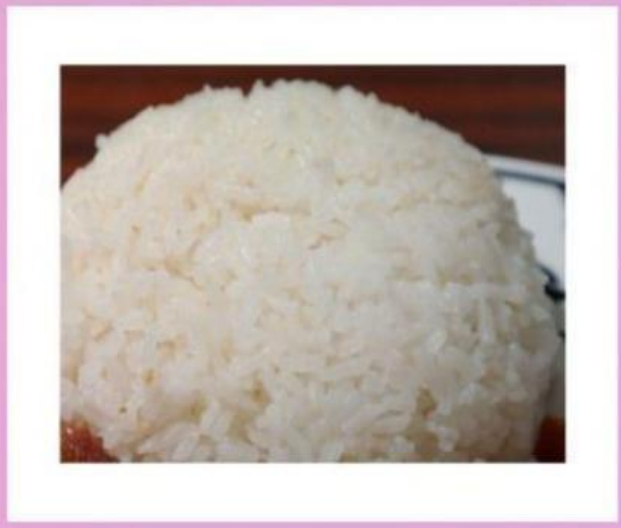

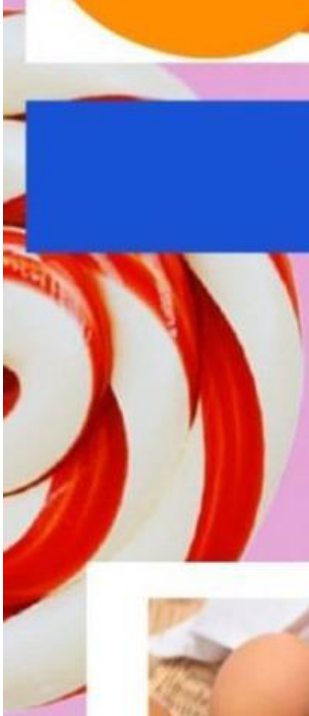

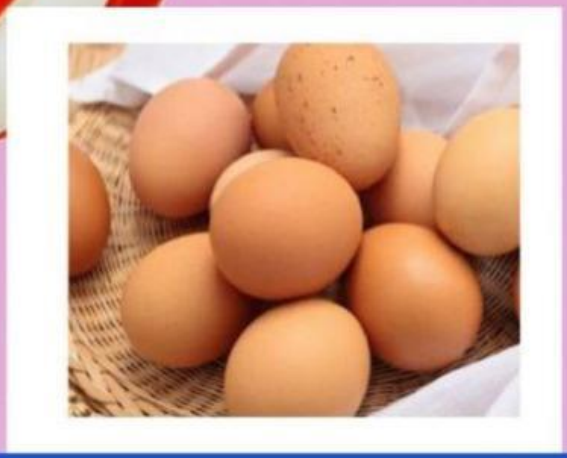

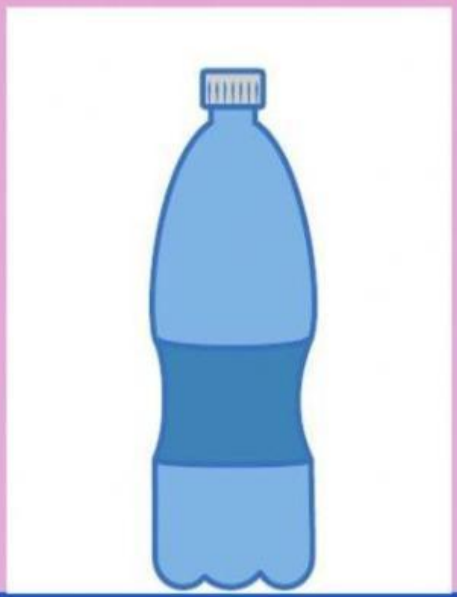

Perhatikan jenis-jenis makanan berikut ini, tentukanlah kandungan yang terkandung didalam makanan tersebut?

LIVEWORKSHEETS