Formativa en Casa - Matemática

unidad educativa kennedy

2023 - 2024

DOCENTE: Lic. Tania Cajamarca - Lic. Verónica Martínez.	**GRADO:** Sexto A - B
TRIMESTRE: Segundo	**FECHA:**
ESTUDIANTE:	**CALIFICACIÓN:**

1.

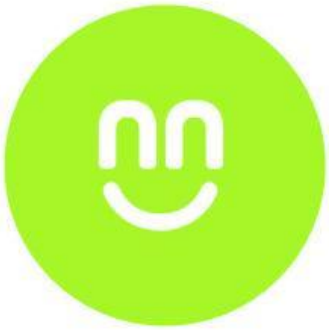

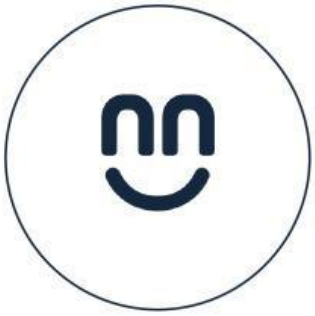

Observe las imágenes y seleccione el nombre según corresponda.

2. Recuerde las características de los elementos de la circunferencia y enlace correctamente.

Centro

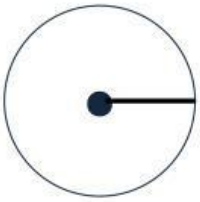

Es un punto que se encuentra a la misma distancia de cualquier punto de la circunferencia.

Diámetro

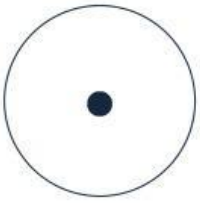

Es un segmento de recta que une a dos puntos de la circunferencia pasando por el centro.

Radio

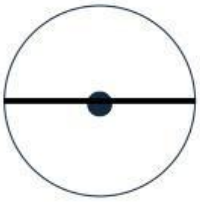

Es un segmento recto que une al centro con cualquier punto de la circunferencia.

AUTOEVALUACIÓN ¿Cómo lo hice?	Excelente	Aceptable	Debo mejorar

LIVEWORKSHEETS