Camellia Language Center - Trung tâm Ngoại ngữ Camellia
Fullname: ……..Class: Foundation 12

I. Write.

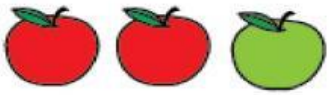 Two plus one equals three	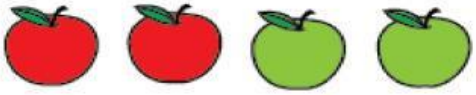
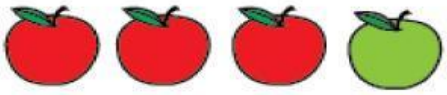	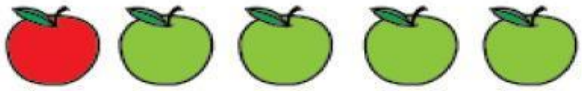
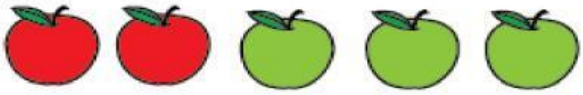	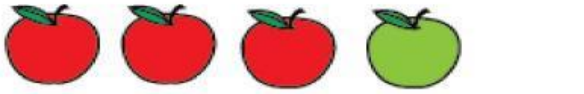

II. Write.

1) 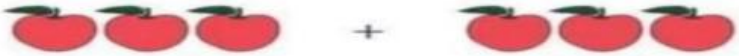 + = six

2) 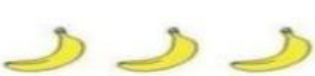 + 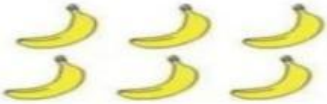 = ☐

3) 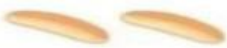 + 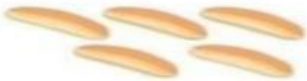 = ☐

4) 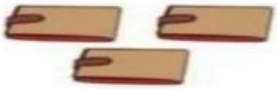 + 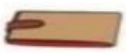 = ☐

5) 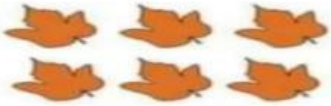 + 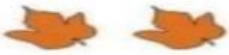 = ☐

LIVEWORKSHEETS