TRANSISI TAHUN 1

TEMA: MARI FIKIRKAN
SUBTEMA: SIAPA PALING TINGGI
TAJUK: DADU SAYA

Arahan: Tulis ayat matematik operasi tambah dan kira bilangan titik pada dadu.

1.	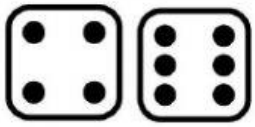	4.	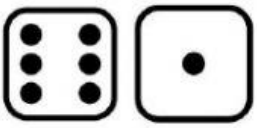
2.	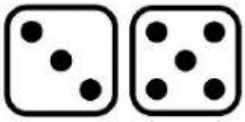	5.	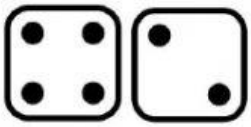
3	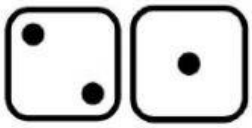	6.	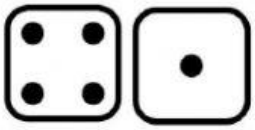

LIVEWORKSHEETS