Calcula el valor de x en cada una de los siguientes casos:

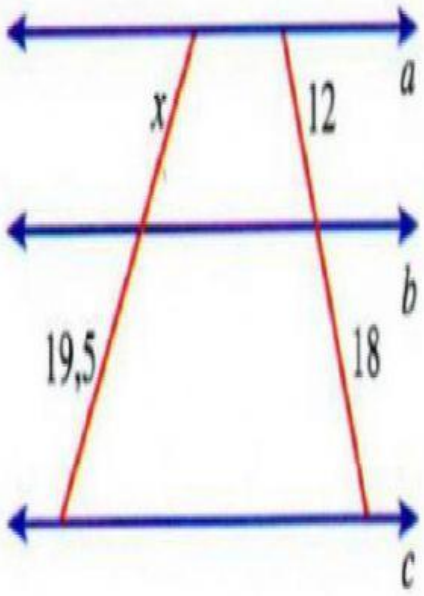

01

x = ☐

02

x = ☐

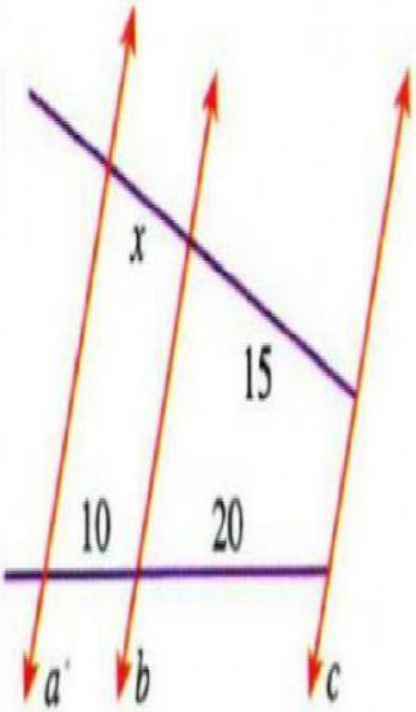

03

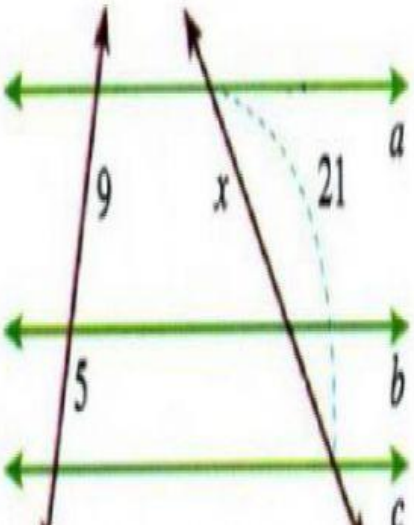

x = ☐

04

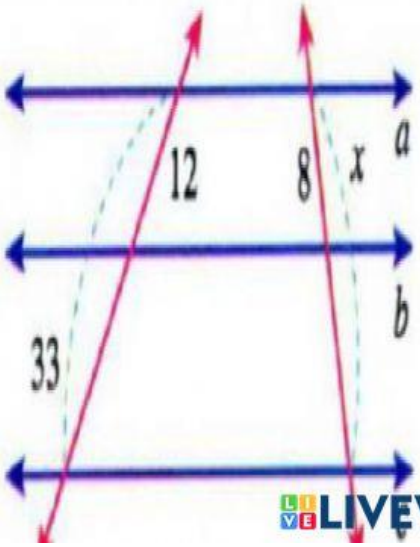

x = ☐

LIVEWORKSHEETS